

# 表紙







## 年長児（5～6歳）毎日通常プリント No4-1

ベンキョウはあせらずコツコツ  
まいにち コツコツ  
ふくしゅう コツコツ  
コツコツすればダイジョウブ

「やまおり」  
「たにおり」してありますか。できますか。


器用なことは財産  
これも学力






スチール缶  
缶コーヒーやお菓子の  
缶口缶詰など





ペットボトルなど



リサイクル  
リサイクル  
みんなでエコね





缶ビールなど


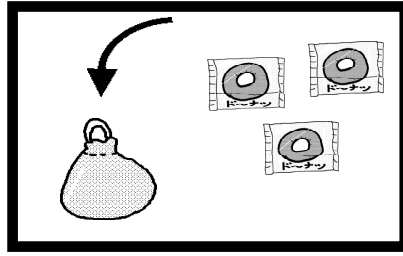
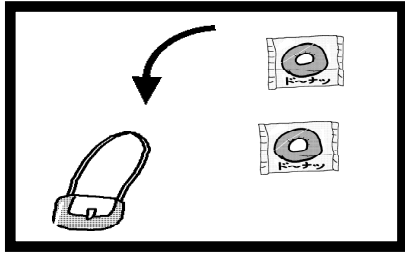


# 年長

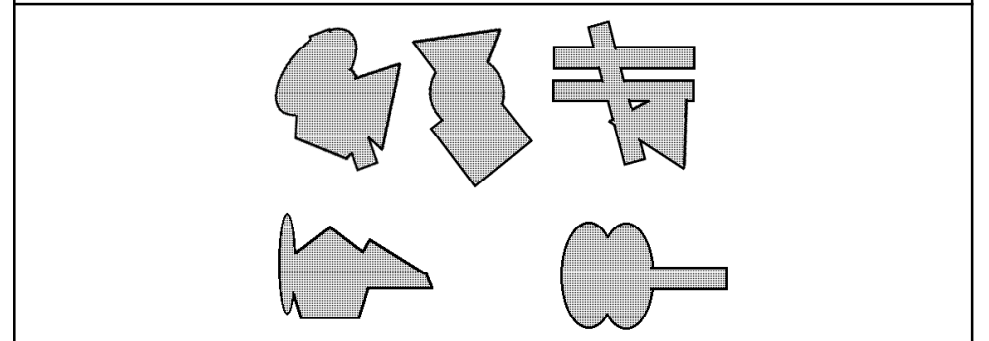
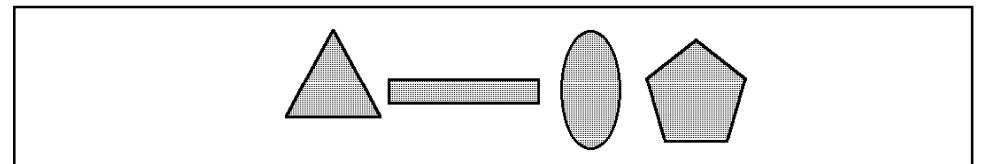
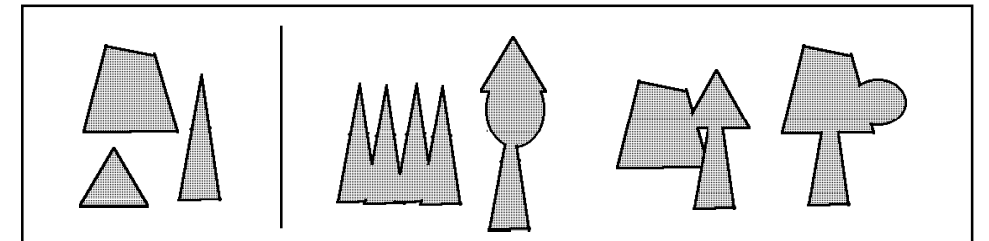


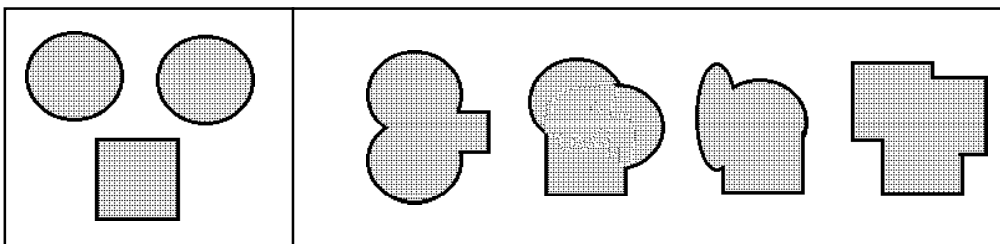
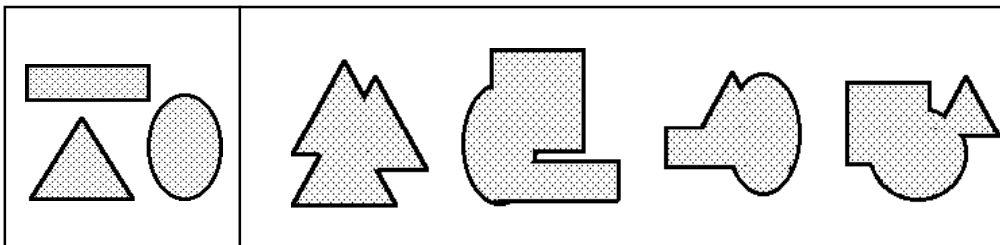
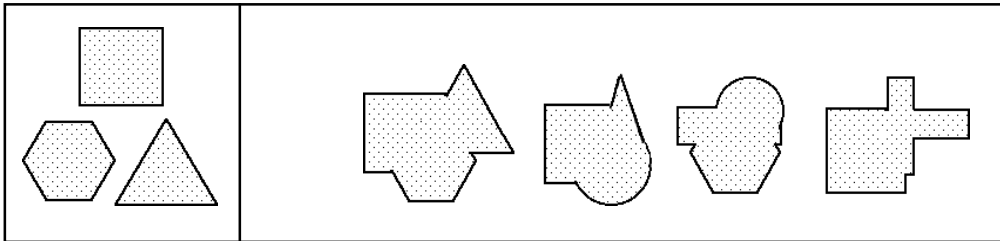
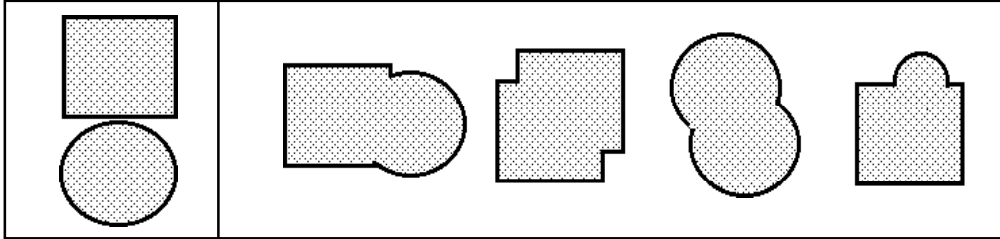
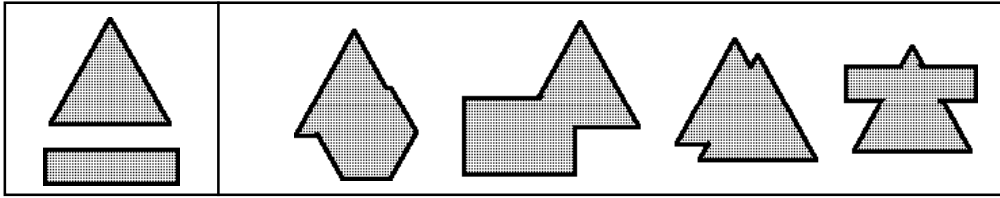


上 2' 00"

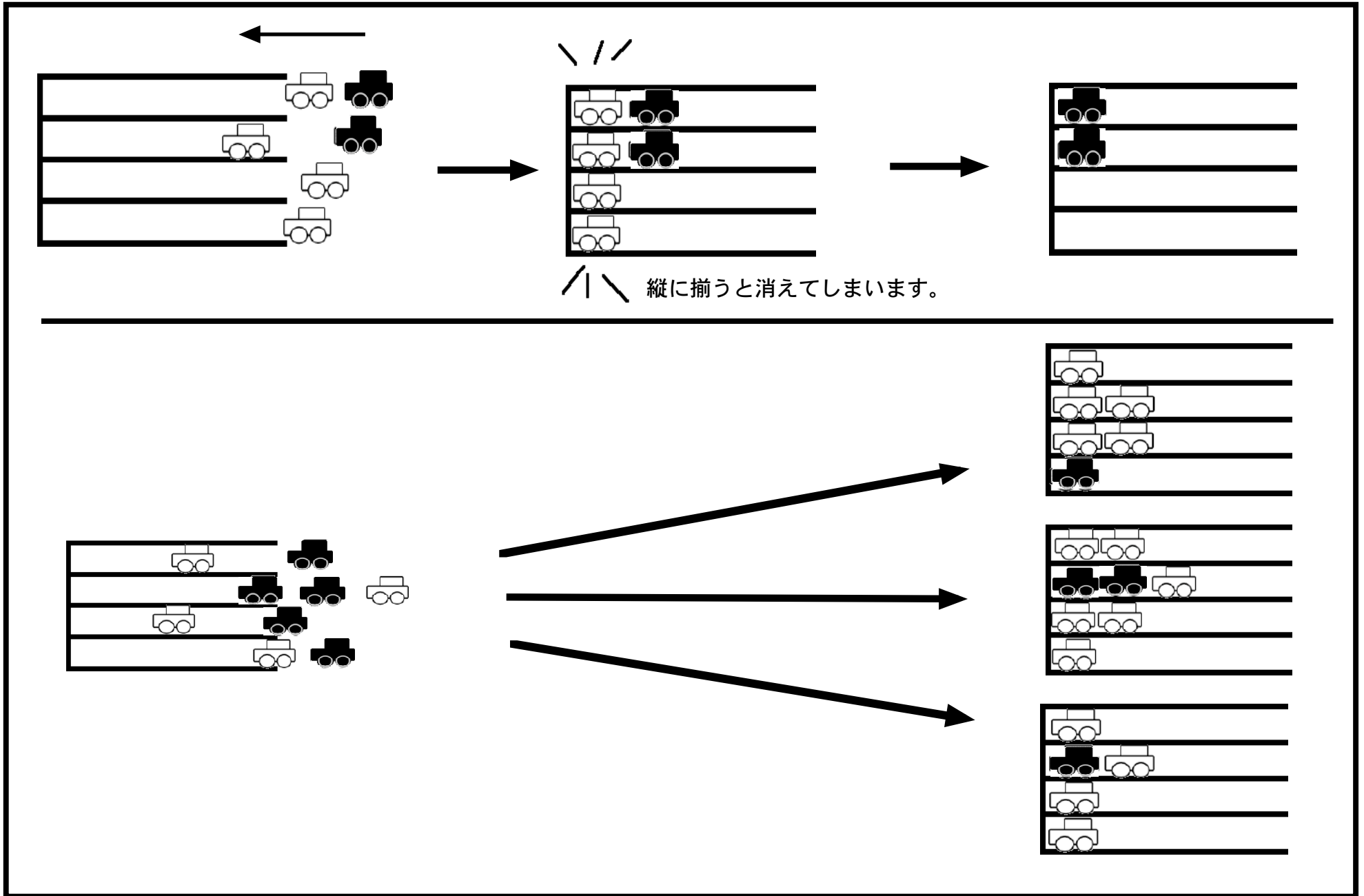
下 0' 45"







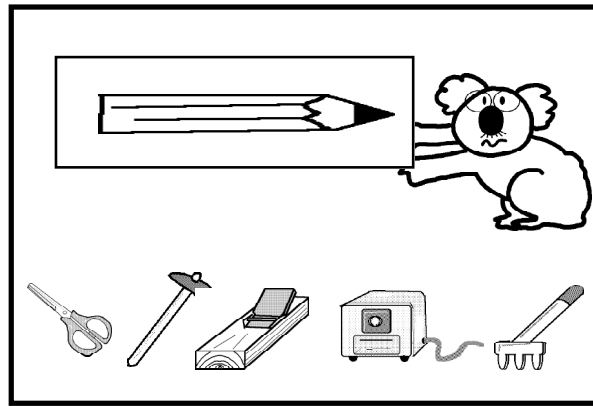


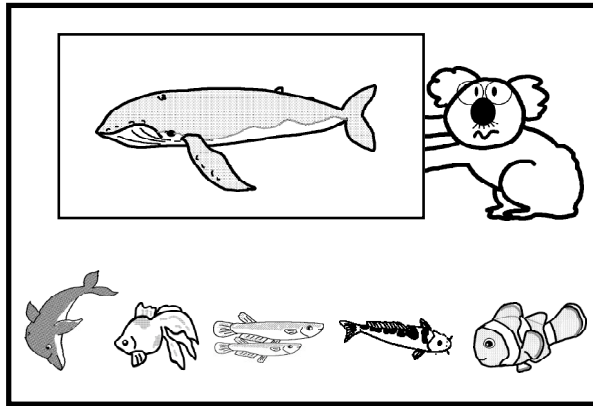

- それぞれの鞆には上のお約束通りしかドーナツが入りません。では左のドーナツを全部右の鞆に入れるには鞆は幾つありますか。その数だけ鞆に青色の○を付けなさい。
- ひだりの鞆にはドーナツがいっぱいはいっています。鞆からそのドーナツを全部出して合わせると幾つになりますか。その数だけドーナツに青色の○を付けなさい。



左の形を重ねてできる形はどれですか。右から1つ選んで青色の○を付けなさい。



魔法の車庫です。全部入った後、縦に同じ車が並んだらその車は消えて無くなります。どうなりますか？考えよう。



おとぼけコアラが持っている絵と1番仲良しのものを下から見つけてピンク色の○を付けなさい。

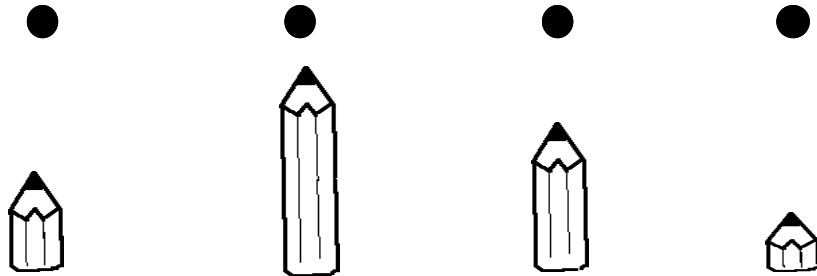


左の絵と1番仲良しのものを下から見つけてピンク色の○を付けなさい。



# 年長




0' 30"




- 1 上に竹馬に乗った背の高さが違うお友達がありますね。下に高さ（長さ）違う鉛筆がありますね。1番背の高い人と1番長い鉛筆、2番目に背が高い人と2番目に長い鉛筆というように青色の線で結びなさい。（竹馬の高さでなく背の高さですよ。）
- 2 1番高い所にとまっているオウムに青色で○を下から3番目の高さにとまっているオウムに青色で×を付けなさい。
- 3 2番目に深い穴に青色で○を1番浅い穴に青色で×を付けなさい。



0' 20"

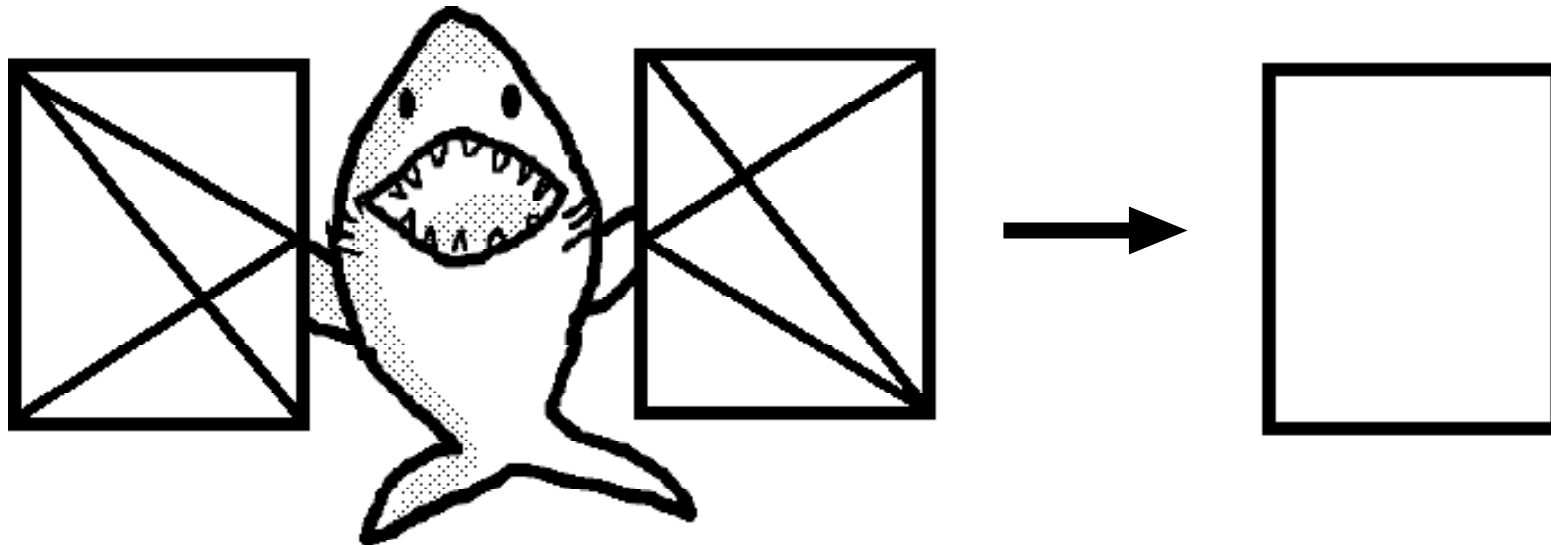
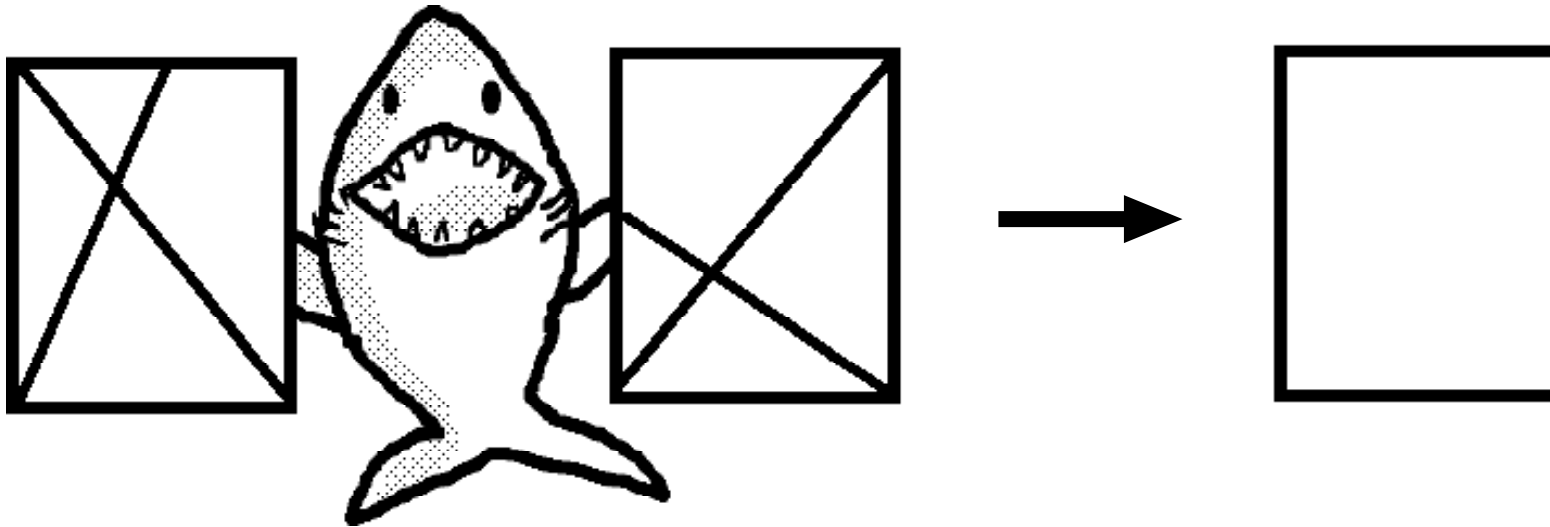


0' 20"




レインボー先生

サメ君が持っている透明の形をそのまま重ねるとどうなりますか。鉛筆で綺麗に書きなさい。



## お手伝い

おふきんを  
しぼって  
たたんで  
テーブルの上を  
すみからすみまで  
ふきましょう



# せいさく (ノートづくり)

