


# 表紙

## 年長児（5～6歳）毎日通常プリント No1ー4

継続は力なり

べんきょうはあせらずコツコツ  
まいにち コツコツ  
ふくしゅう コツコツ  
コツコツすればダイジョウブ






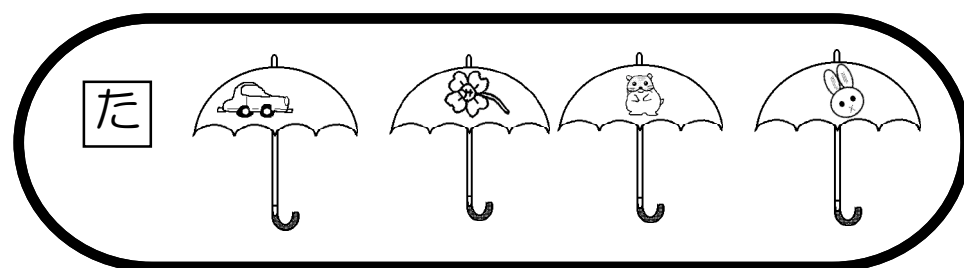


ちょうむすびできますか  
おはしはただしくもてますか

これも学力

なまえ


--



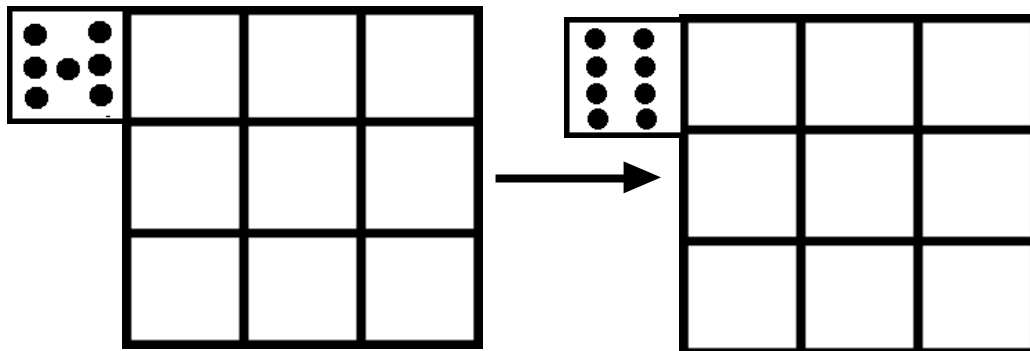
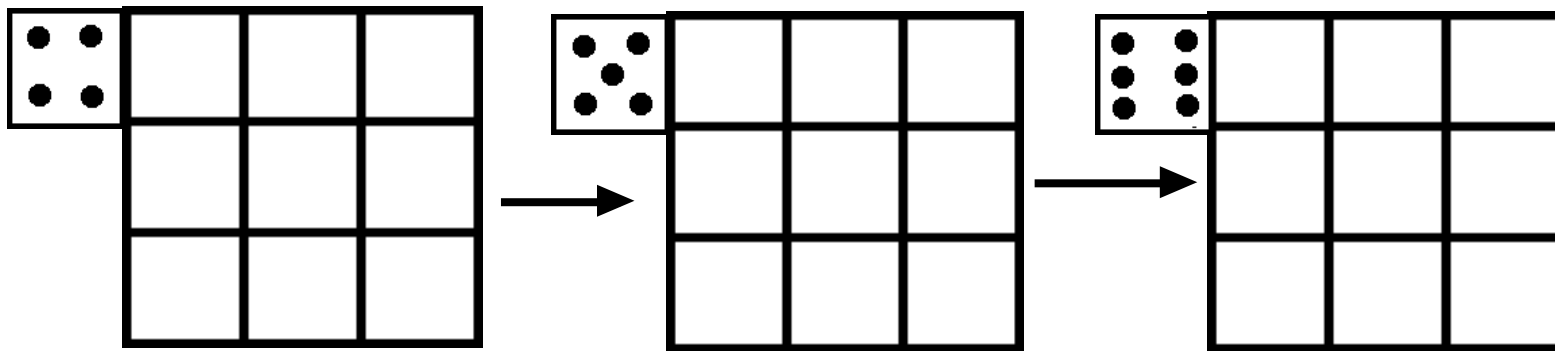
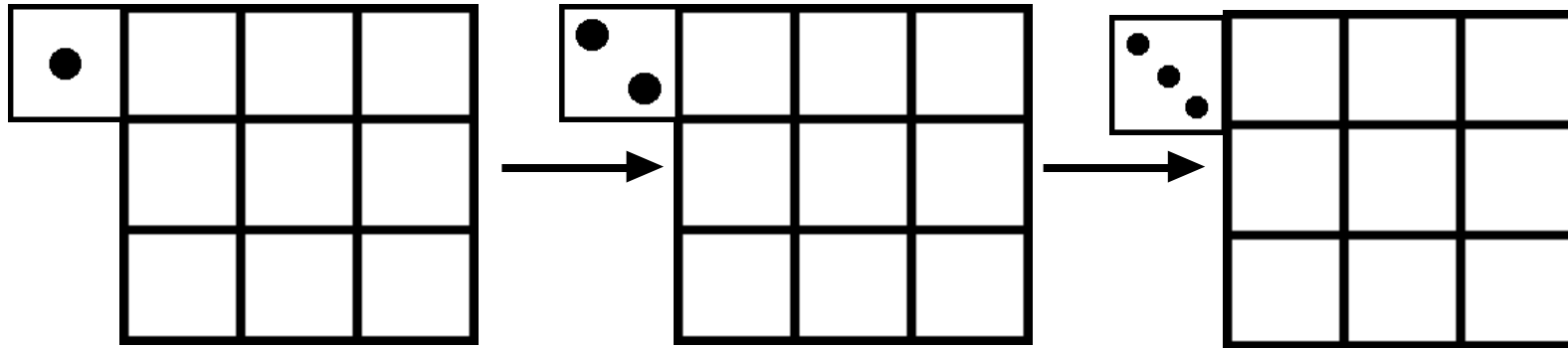
今日は雨が降っています。みきちゃんは、うさぎの絵が描いてある傘をさしてお友達ののりこちゃんの家に遊びに行きました。でも、のりこちゃんの家の玄関の横には、大きな体で、毛で目が隠れてしまうほどフサフサしている犬がいます。犬がにがてなみきちゃんは玄関のチャムをどうやって鳴らそうかと考えました。そして傘で体を隠してチャムの所までそっと行く事にしました。犬は傘に描いてあるうさぎを不思議そうに見て、クンクンと匂いを嗅ぎはじめました。みきちゃんは『うまくいった』と思って走りました。しかし突然犬はワンワンワンと吠えたのでビックリしたみきちゃんは泣いてしまいました。その声を聞いたのりこちゃんは家の中から走って出て来てきました。それから2人はお家の中で積み木で遊び、おやつにクッキーとハンバーガーを食べました。窓の外を見ると雨がやんでいたため、公園に遊びに行くことにしました。

- (た) みきちゃんの傘はどの傘ですか。赤色で○をつけなさい。
- (ち) のりこちゃんのお家にいる犬はどのような犬でしたか。赤色で○をつけなさい。
- (つ) みきちゃんはチャムを鳴らす為にどのようにして行きましたか。赤色で○をつけなさい。
- (て) 2人はおやつに何を食べましたか。赤色で○をつけなさい。
- (と) 雨が降った日に使う物は何でしょう。正しい絵に赤色で○をつけなさい。
- (な) 2人はお家の中で何をして遊びましたか。赤色で○をつけなさい。



お母さんが問題を作ってください。  
置くものは何でもよいですよ。




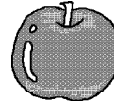







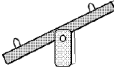


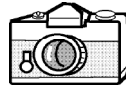
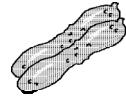







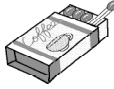








最初は2個から  
だんだん難しくして下さい。

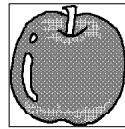

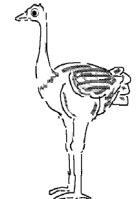





めをつぶって～  
今覚えた所に○を緑色で書きなさい。





	→		→	
	→		→	
	→		→	
	→		→	
	→		→	
	→		→	
	→		→	
	→		→	
	→		→	
	→		→	


ハイレベル










それぞれの3つの絵で、左端から右端までしりとりできた時は、左端の箱の中に赤色で○を書きなさい。  
 ハイレベル りんごからまりまで、しりとりできる絵を見つけて、赤色で結びなさい。ただし絵の上を通らないようにして下さい。


				


				


				




				

数をかぞえる時はかならずチェックね！

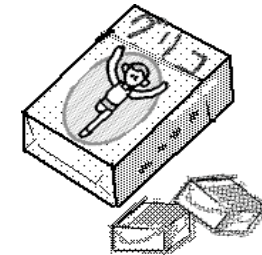
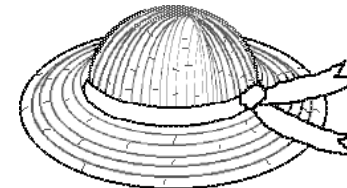


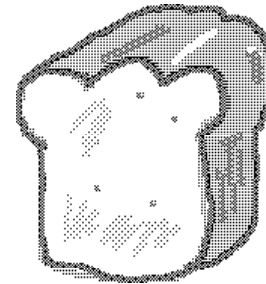

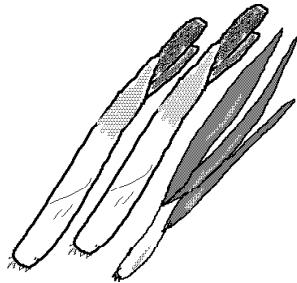
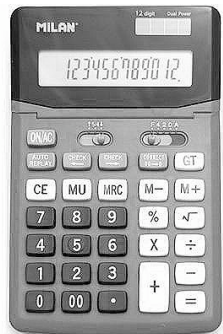


いちこの数をかぞえて、その数だけ鉛筆で○を下のわくに書きなさい。

プリントを裏にむけて下さい。先生が短いお話を5つお話しします。よく聞いて下さい。



かものはし




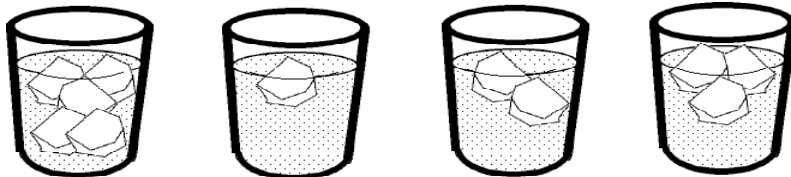

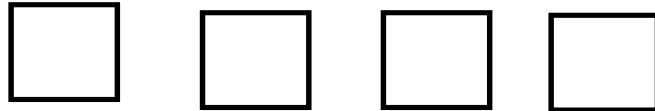
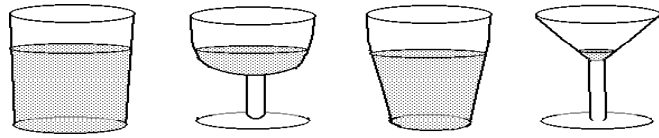
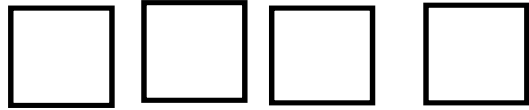
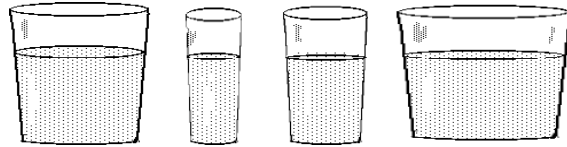

- 1 計算するときに使います。数字のボタンがたくさんついているよ。
- 2 バターを付けると美味しいよ。
- 3 今日は暑いのでかぶって行きなさい。
- 4 文字が見えにくくなったよ。そろそろかけないと。
- 5 お母さん 電車の中で使うと他人に迷惑なんだよ。

「プリントを表にして下さい。  
今のお話と関係がある絵5つを  
見つけて赤色の○を付けなさい。」

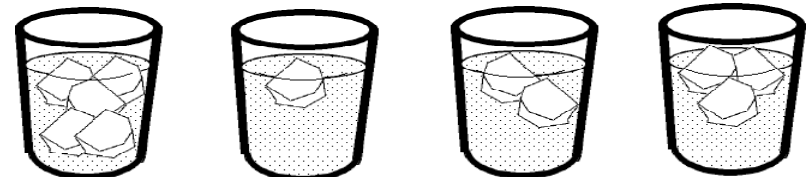

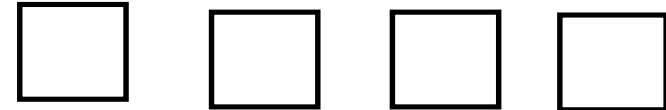
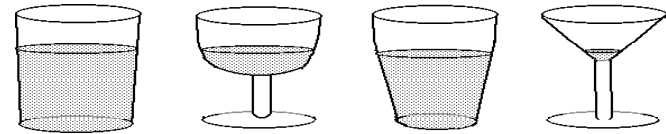
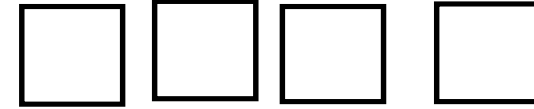
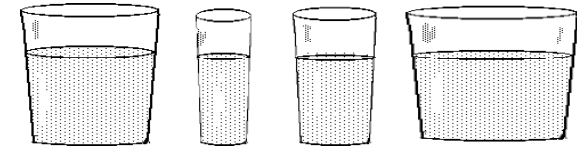



0' 45"

レインボー先生 



1番水が多いコップに○を1番水が少ないコップに×を下の箱にピンク色で書きなさい。

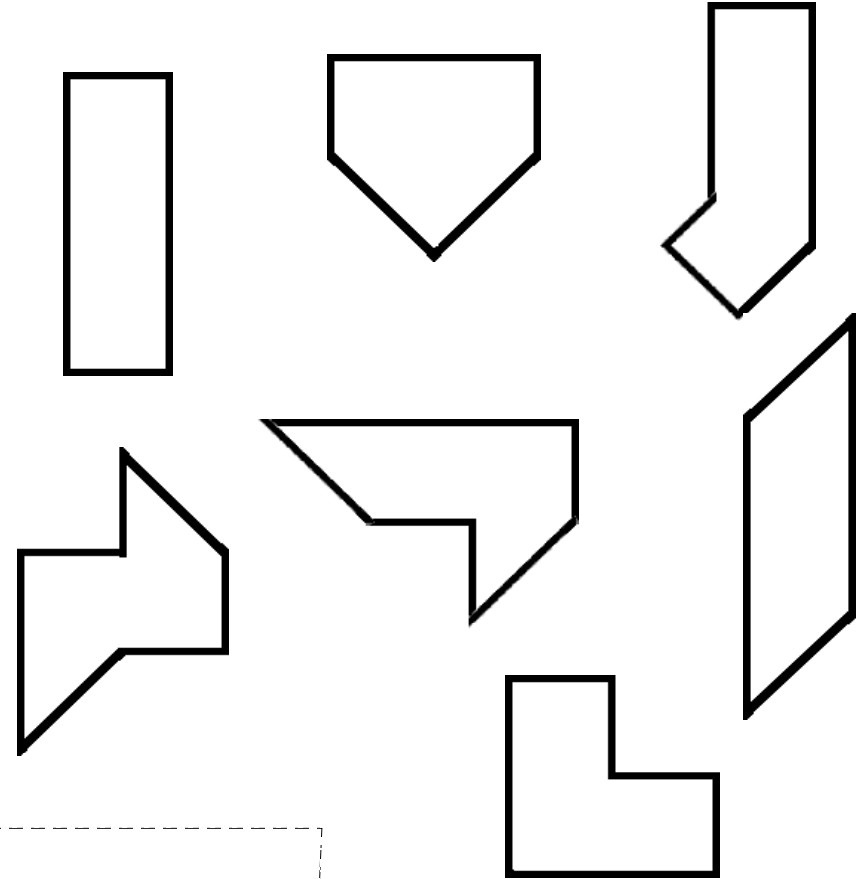
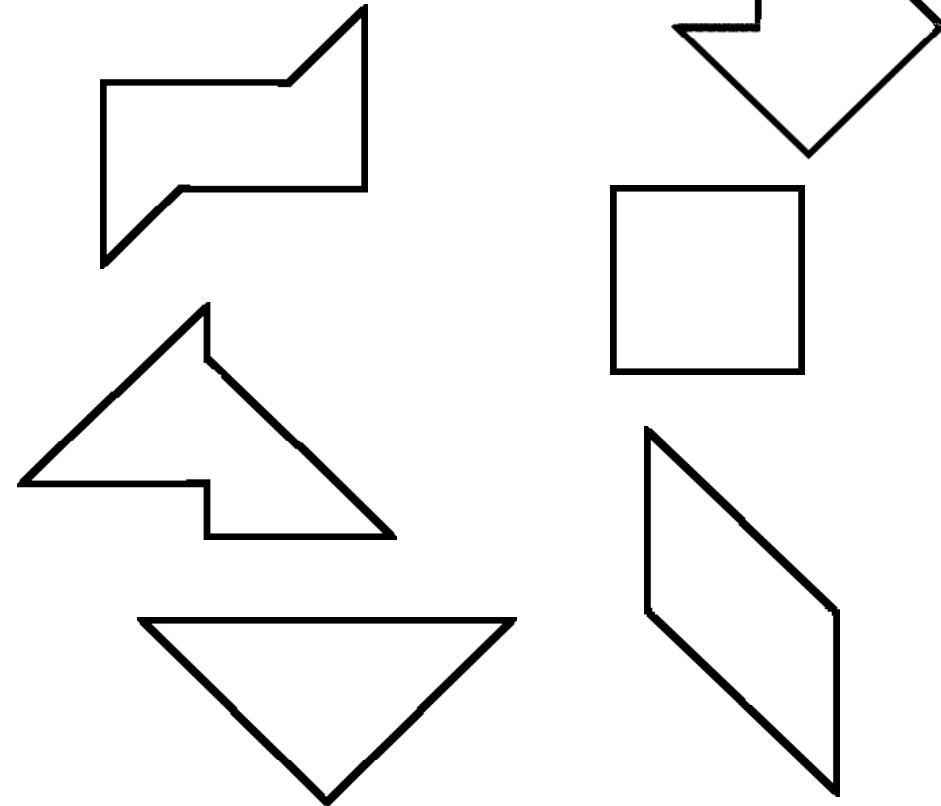




コップの水の量が2番目に多いものに○を、3番目に多いものに×を下の中の中  
にピンク色で書きなさい。



みずをたいせつに





それぞれの形は、上のわくのなかにある恐竜君が持っている形を2枚使って作りました。  
 どうやって作ったでしょうか。鉛筆で線を引きなさい。線は1本でいけますよ。



ティラノサウルス



