年中児毎日通常プリント

４～５歳対象

Part2

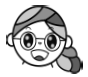

レインボー先生プリント

おはしをただしくもてますか

べんきょうは
まいにちコツコツ
ふくしゅうコツコツ
コツコツ　コツコツやればダイジョウブ

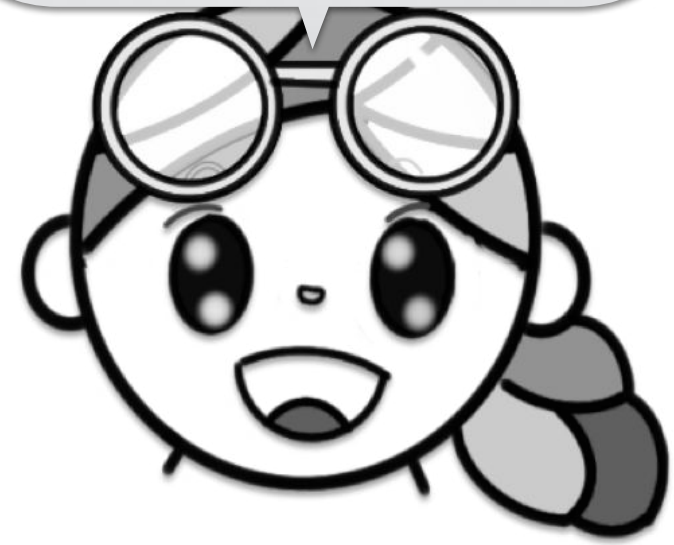

No 5 1

なまえ

おてほん

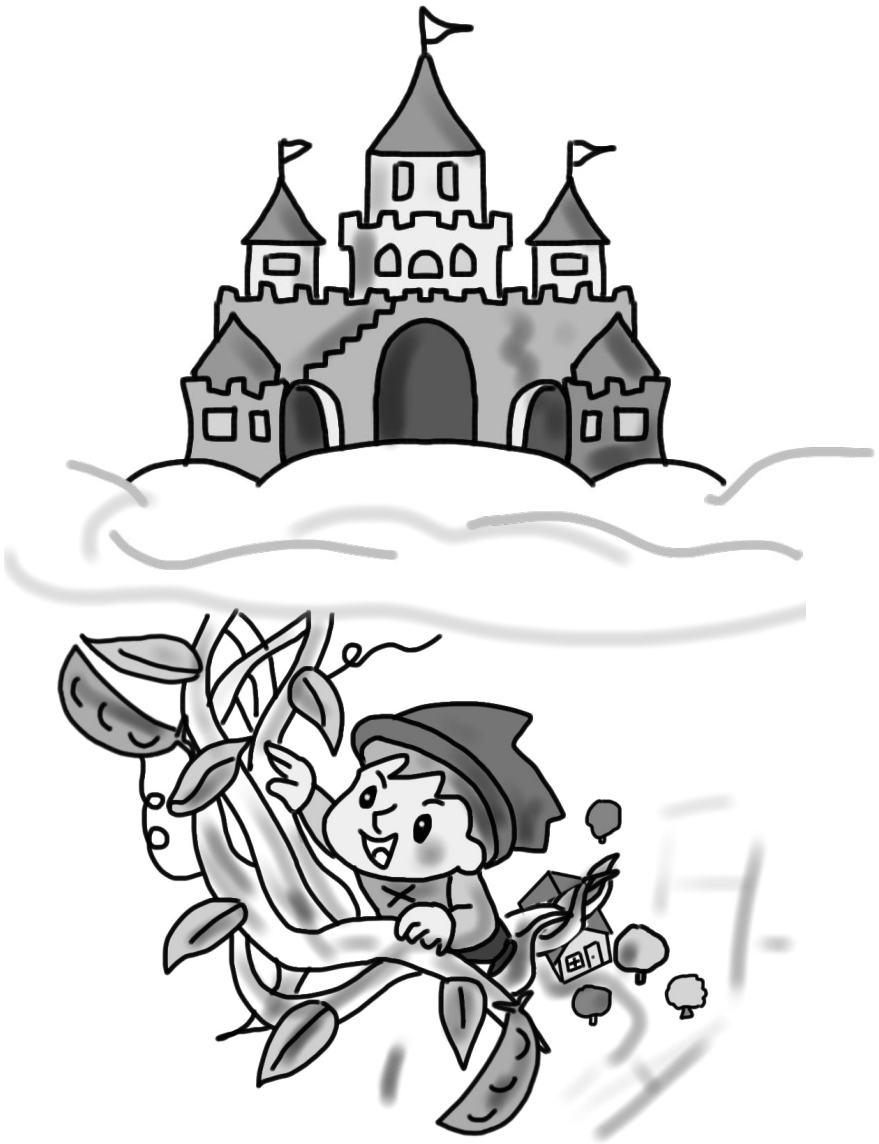

「ジャックと豆の木」の童話（イギリス童話）　知っているかな

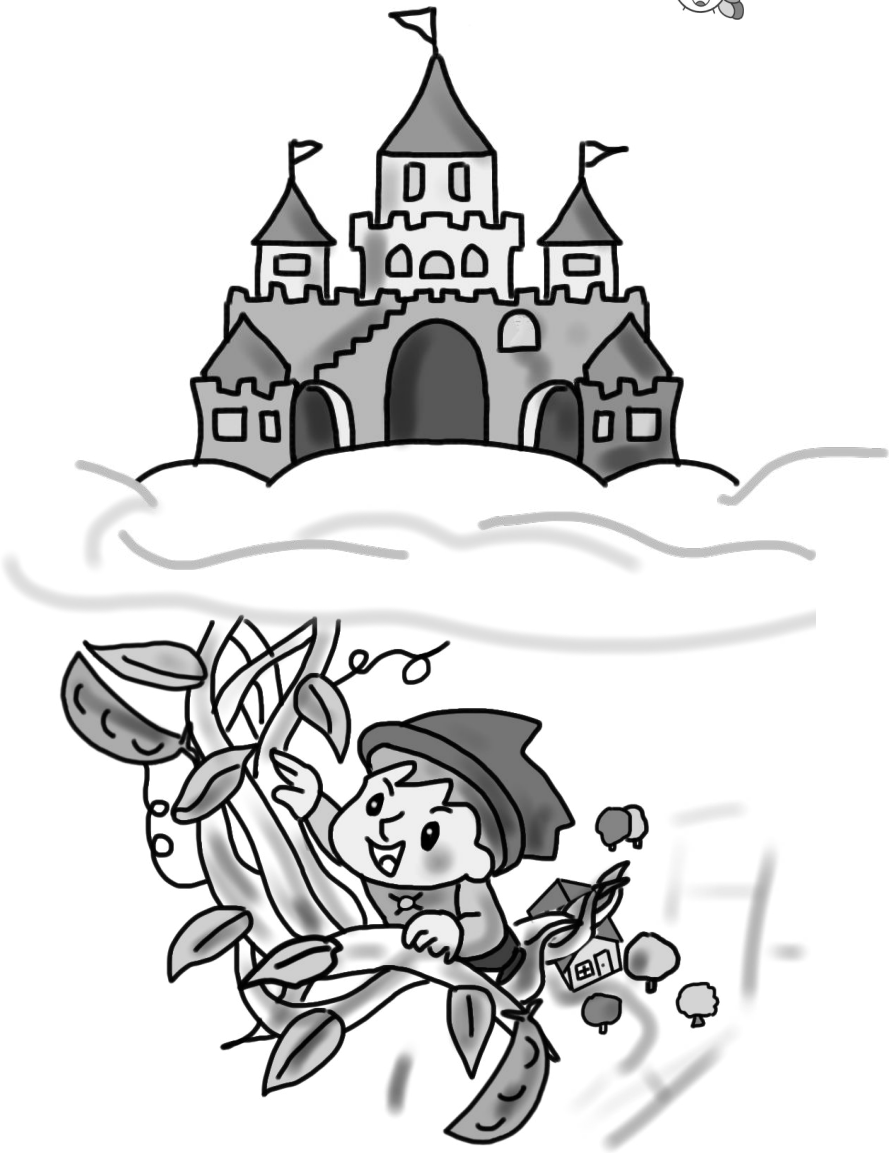

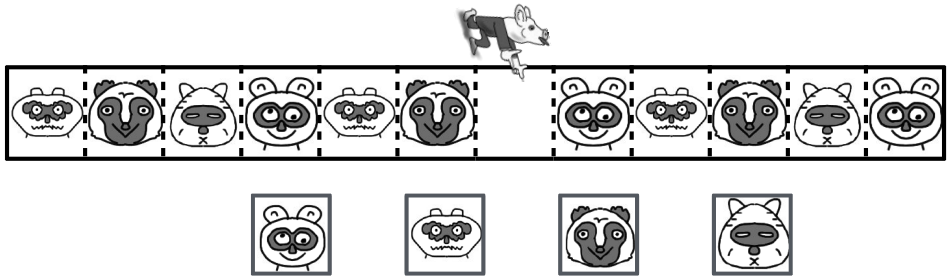

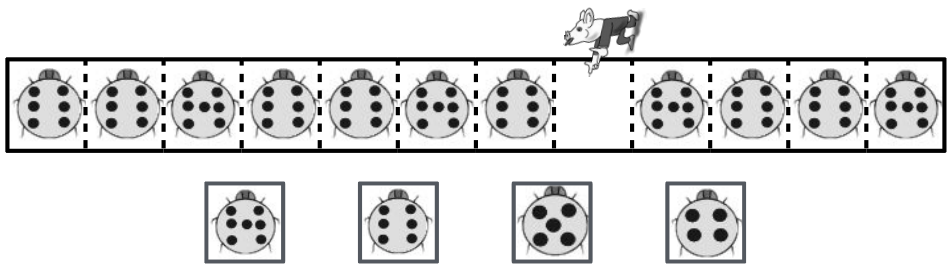

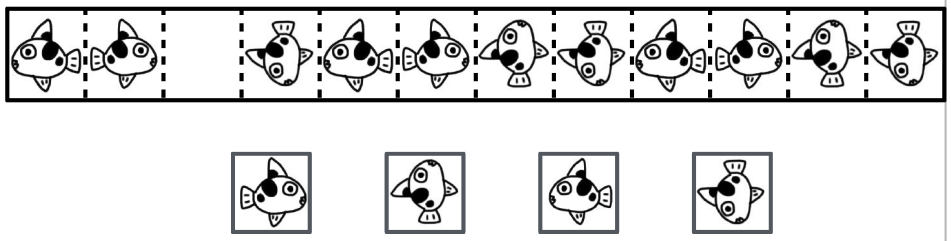

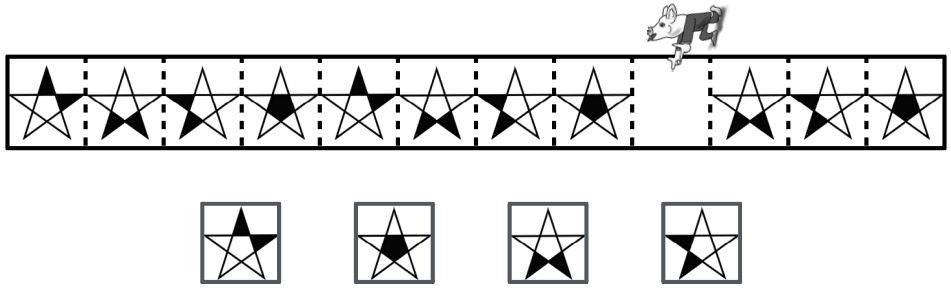

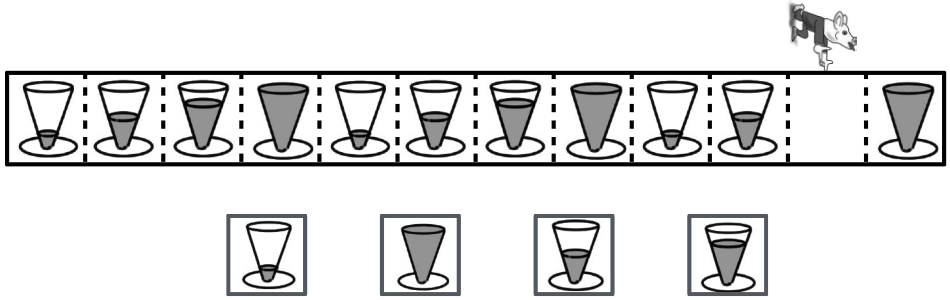

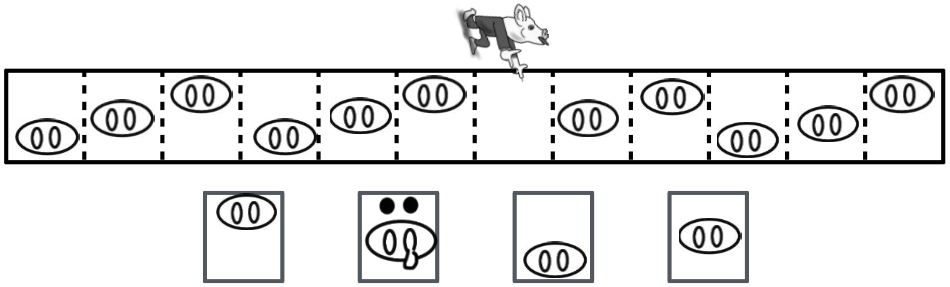

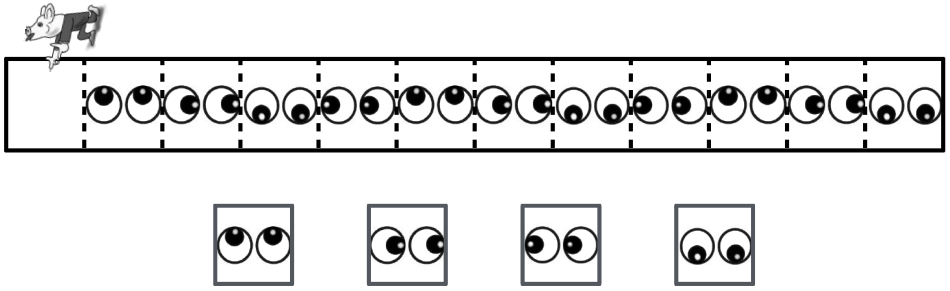

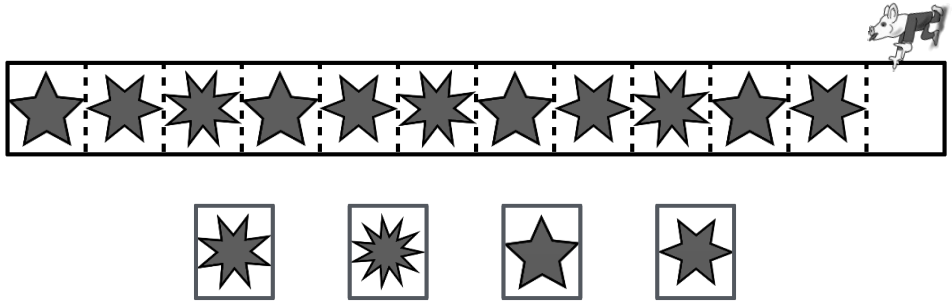

左のお手本と違うところが右の絵に６つあります。探して違うところに小さく赤色で○を右の絵につけましょう。

rainbow

rainbow

rainbow

ブタさんが指をさしているところには下のどの絵がはいりますか。緑色で○をつけましょう。

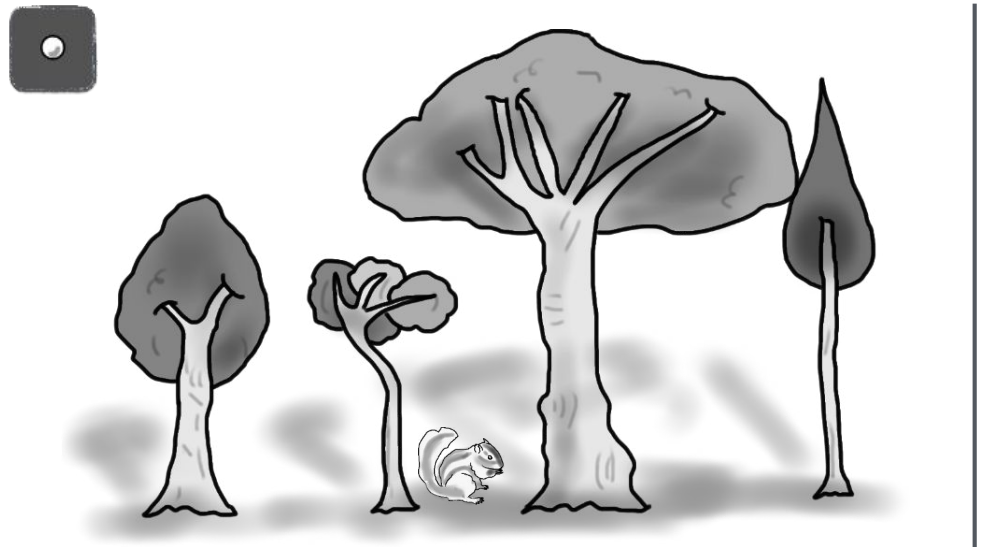

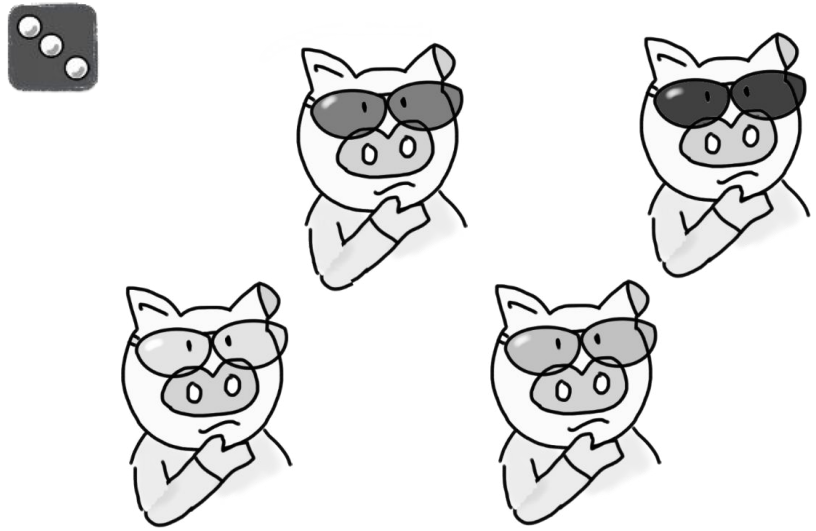

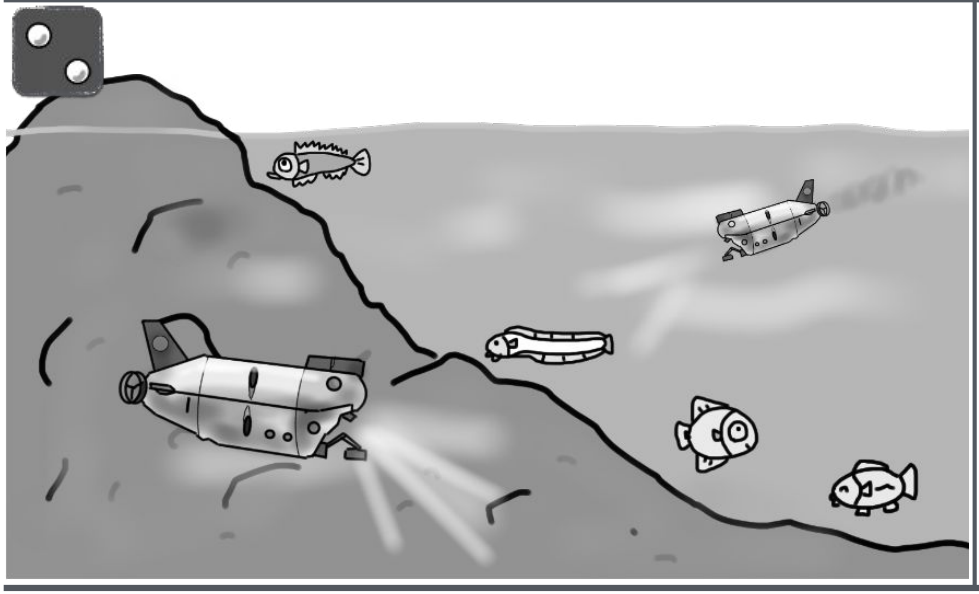

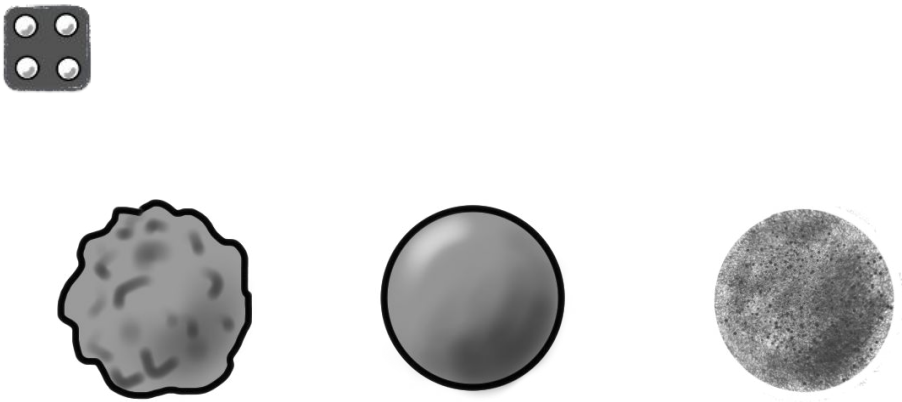

サイコロ１　１番高い木に○を１番低い木に△を緑色で○をつけましょう。
サイコロ２　３番目に深いところにいる魚に緑色で○をつけましょう。
サイコロ３　２番目に濃いサングラスをかけているブタさん緑色の○をつけましょう。
サイコロ４　ツルツルの石に○をザラザラの石に△を緑色の○をつけましょう。

おかあさん
問題の問いかけをかえると
プリントが無駄なく利用できますよ。

rainbow
rainbow
rainbow

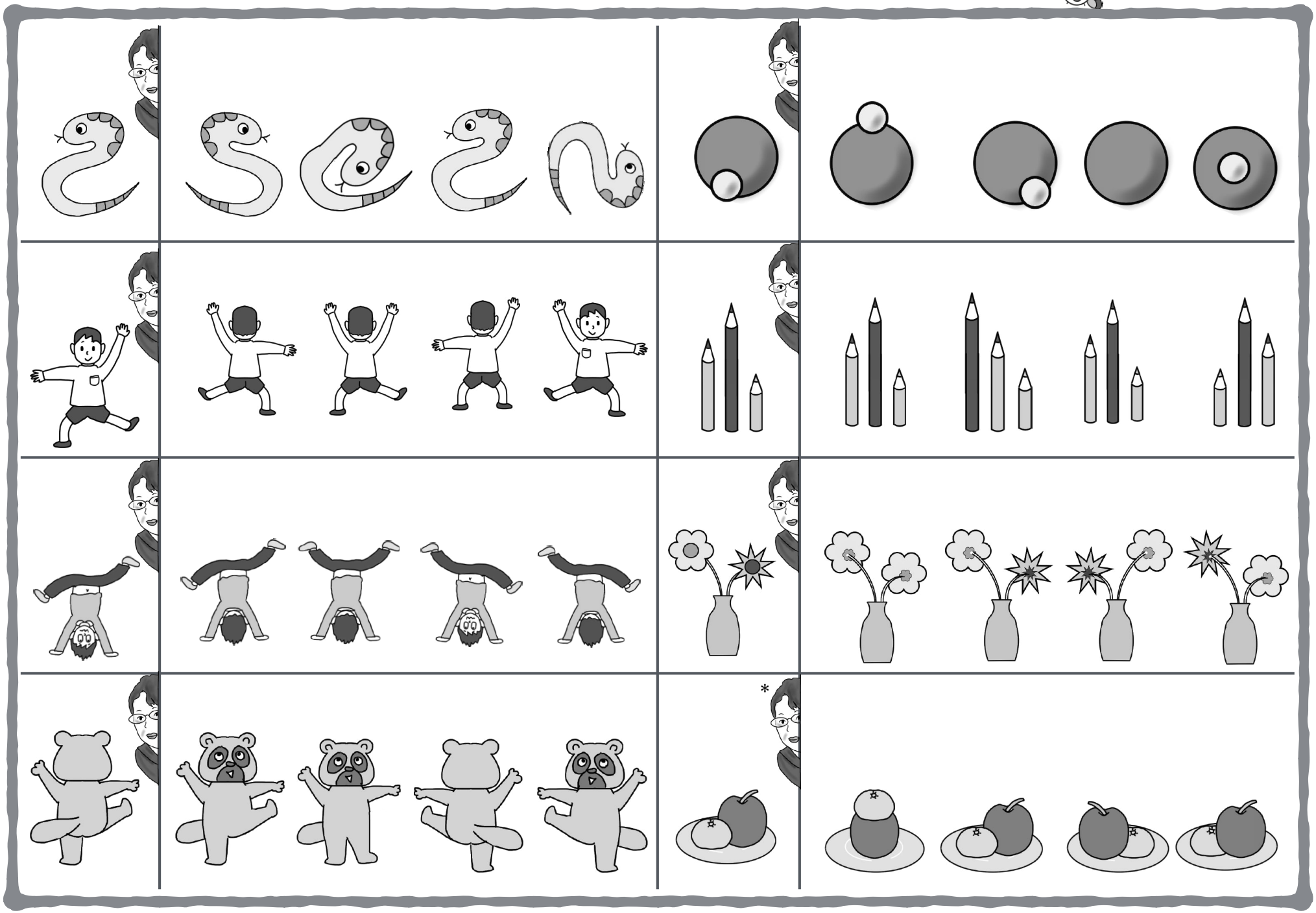

女の人が後ろから見ています。女の人にはどにように見えていますか。青色で○をつけましょう。

＊「家政婦は見た」

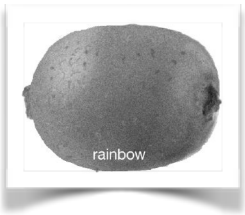
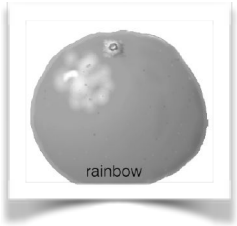
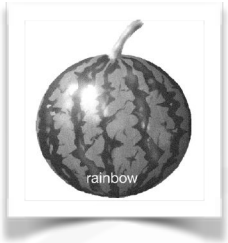
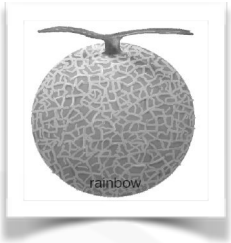
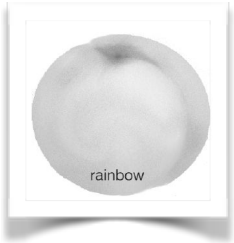
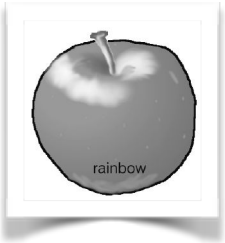

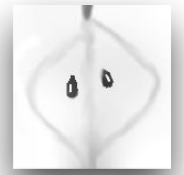
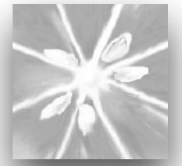
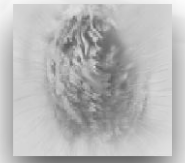
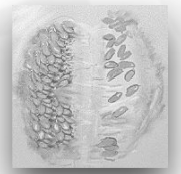
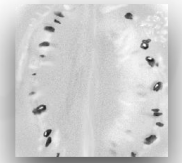
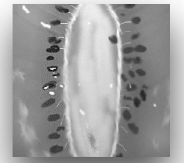

上の食べ物を切ったときの種の様子は下のどれでしょうか。全部違う色（白色を除く）でむすびましょう。

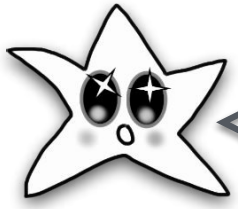

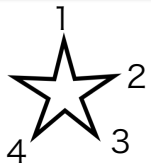

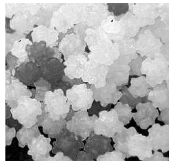

ぼくたちのとがっている
ところのかず、ぼくは５だよね
そのかずとおなじかずのえに
あかいろで◯をつけましょう

織田信長も食べた
金平糖
（こんぺいとう）

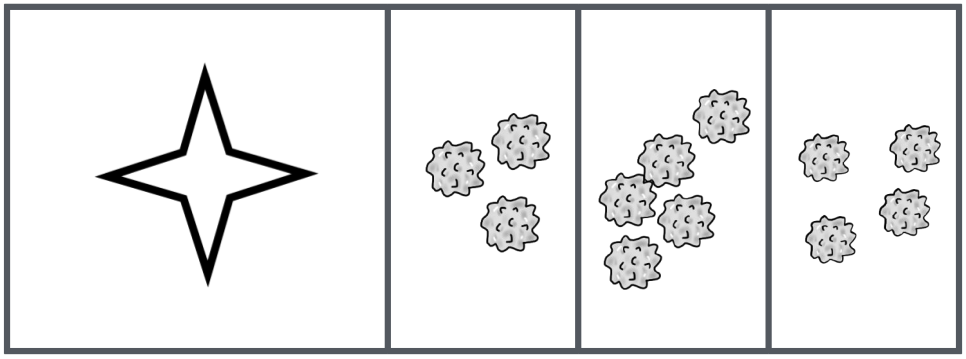

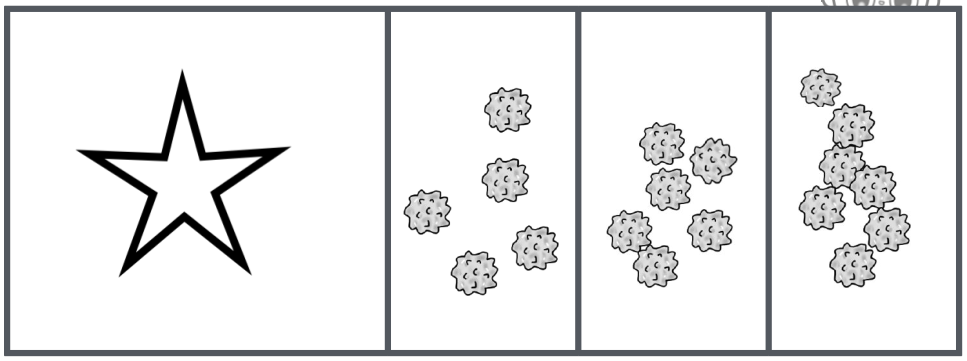

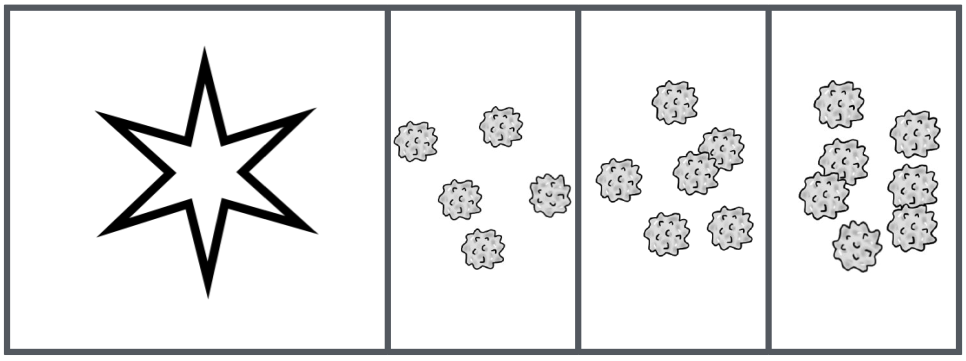

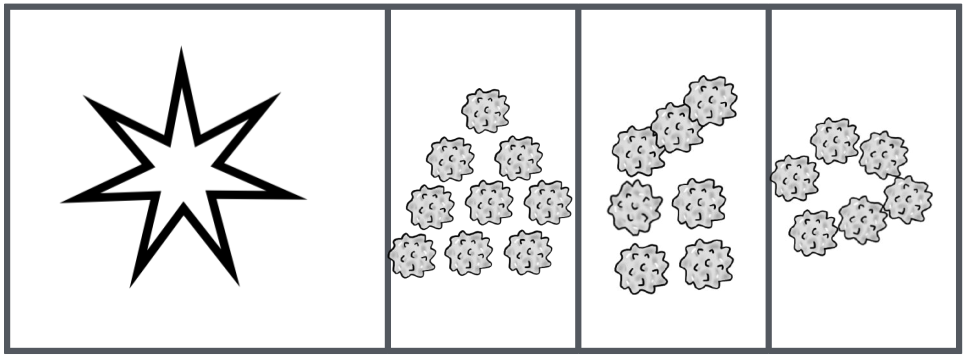

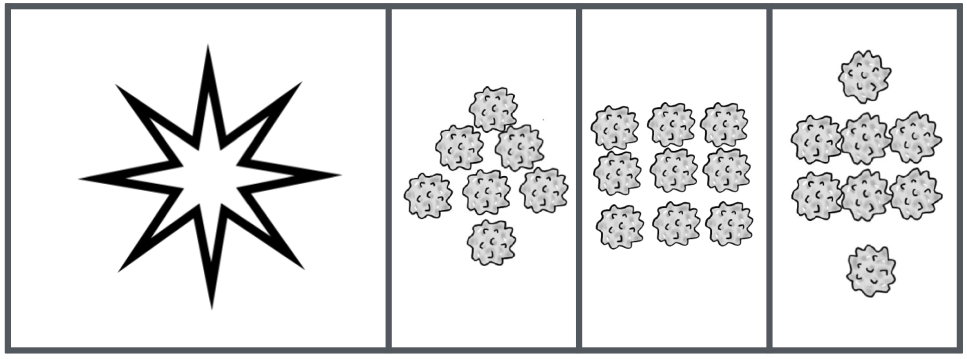

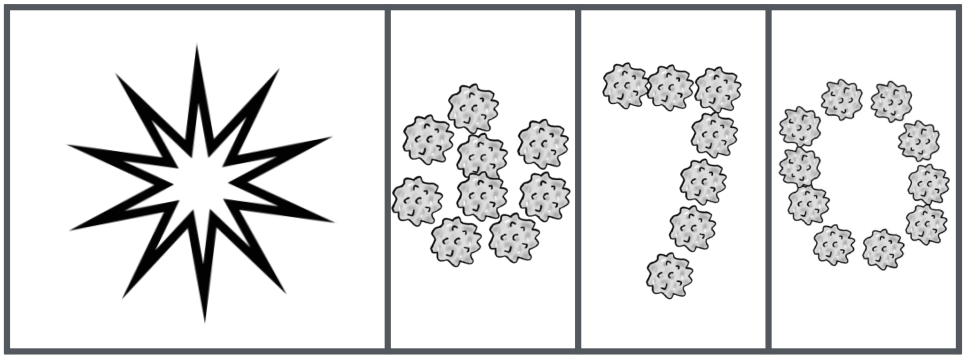

rainbow rainbow rainbow rainbow

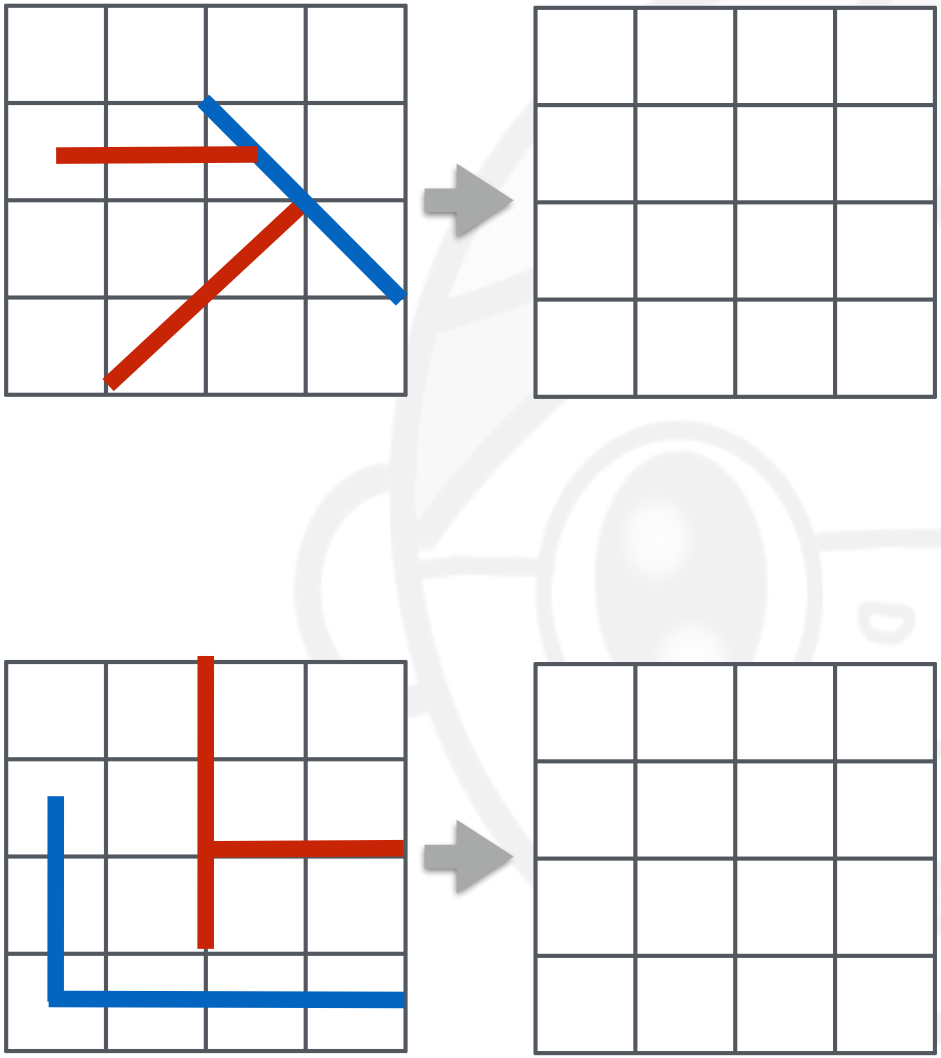

おてほん

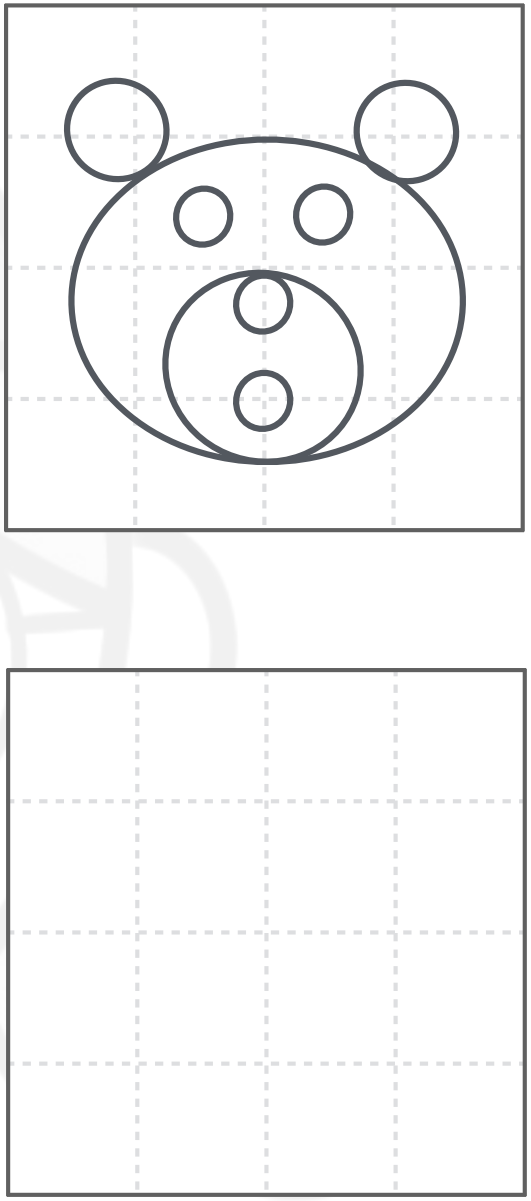

2　左のお手本を見て右のマス目に書き写しましょう。　2　できるだけお手本と形も大きさも同じになるように鉛筆でかきましょう。

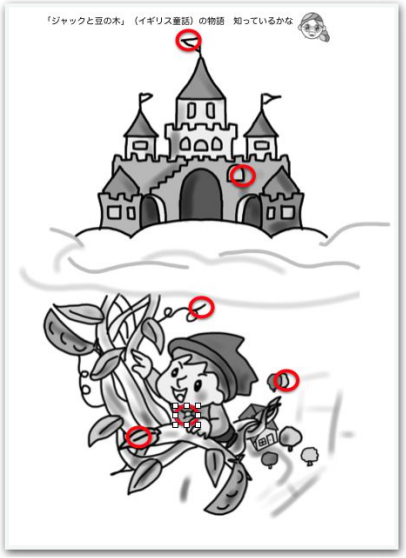

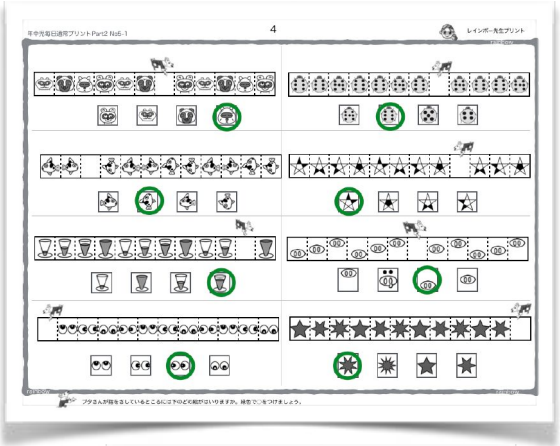

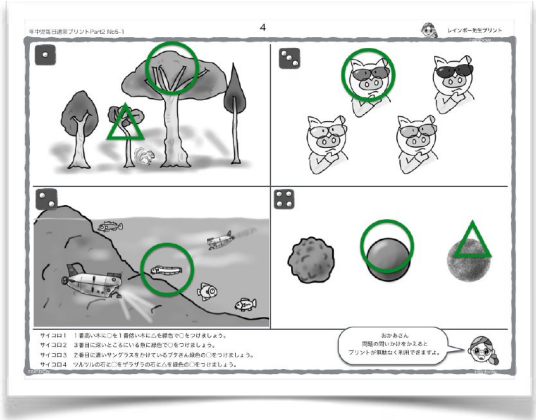

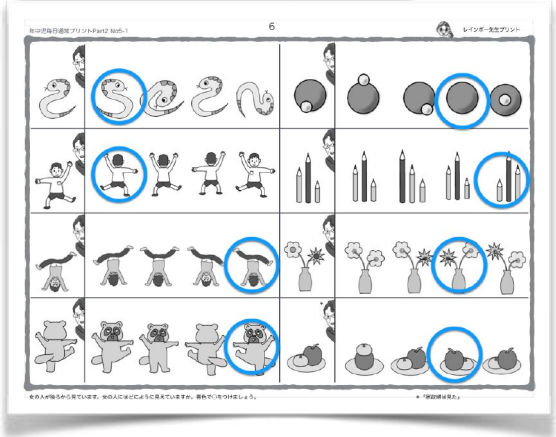

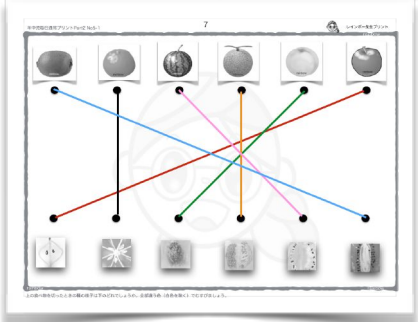

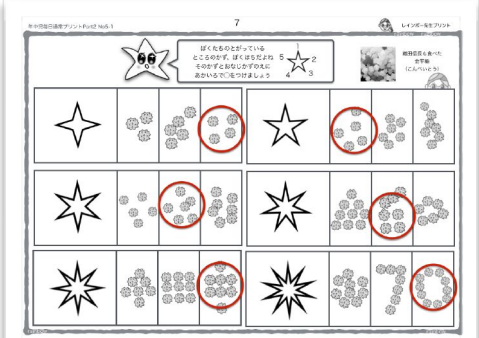

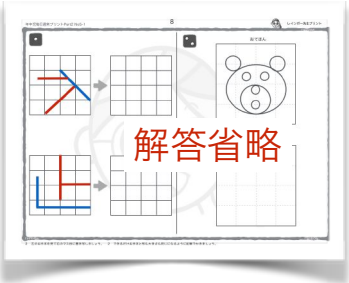

線の色は解答と違うかもね

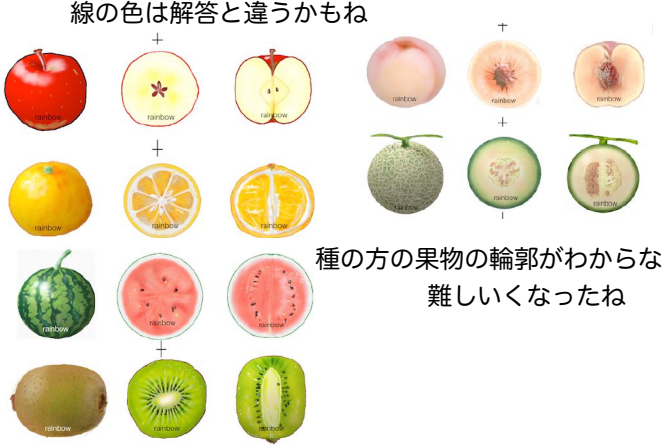

種の方の果物の輪郭がわからないので
難しいくなったね

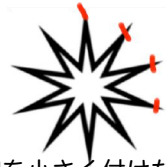

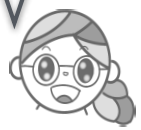

印を小さく付けながら心で
数える。数字が書けるお子さんは
小さく数字を横に書いておくと
何度も数えなくていいよ～

rainbow