年中児毎日通常プリント

４～５歳対象

Part2

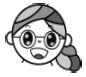
レインボー先生プリント

「いただきます」は誰に言っているのかな？考えよう

べんきょうは
まいにちコツコツ
ふくしゅうコツコツ
コツコツ　コツコツやればダイジョウブ

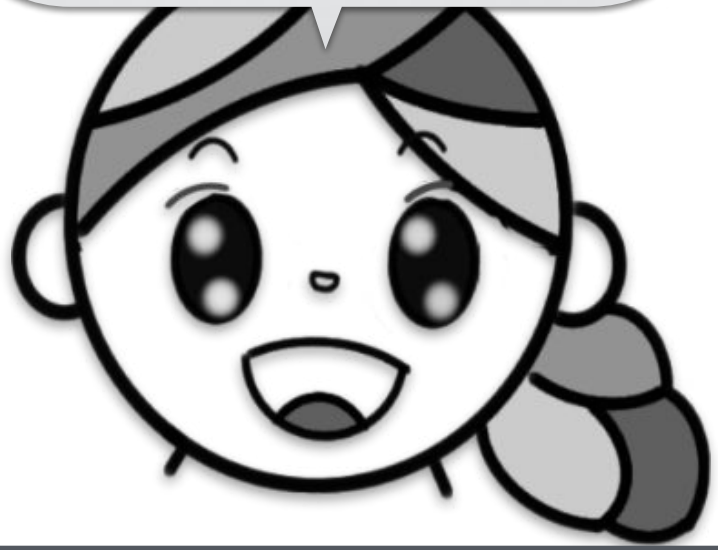

No 3 1

なまえ

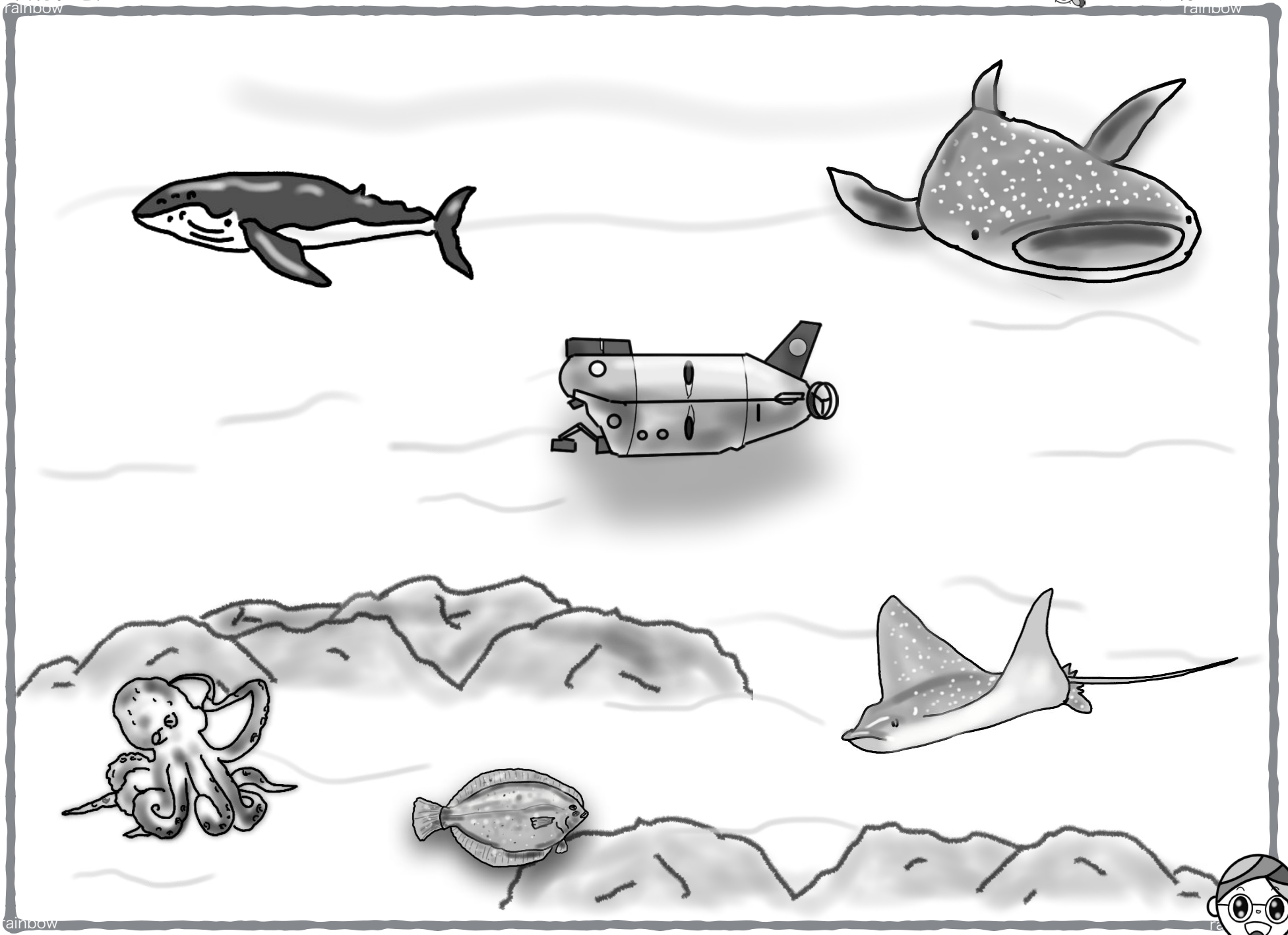

覚えましょう。

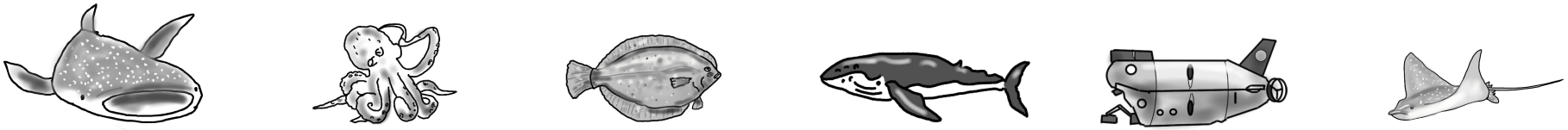

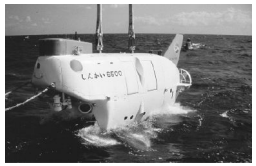

しんかい６５００
日本の深海探査艇
（しんかいたんさてい）
６５００メートルまで
深く潜れます

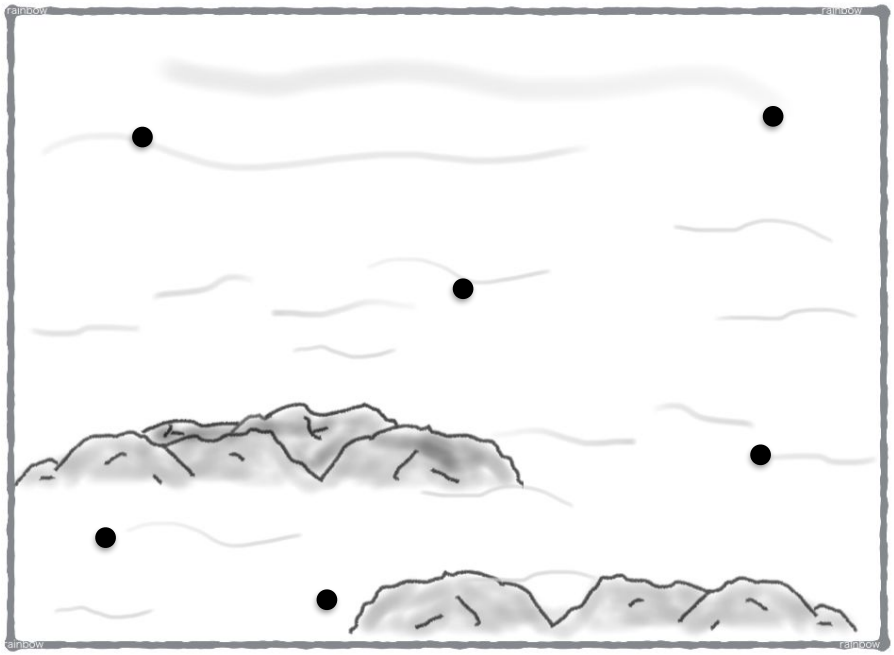

それぞれどこにいましたか●と●を青色の線でつなぎましょう。

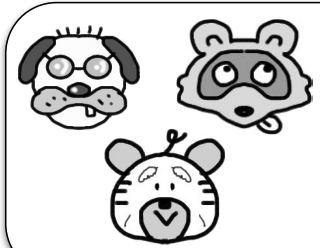

なかよし３びきがシーソーをしています。１ばん　おもたい　どうぶつの
かおに　あかいろで　〇を　つけましょう。

一番重たいということは上がったことがない
お友達ね

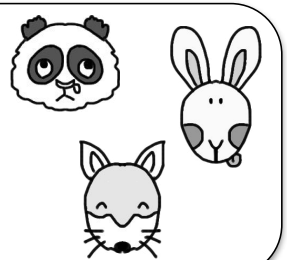

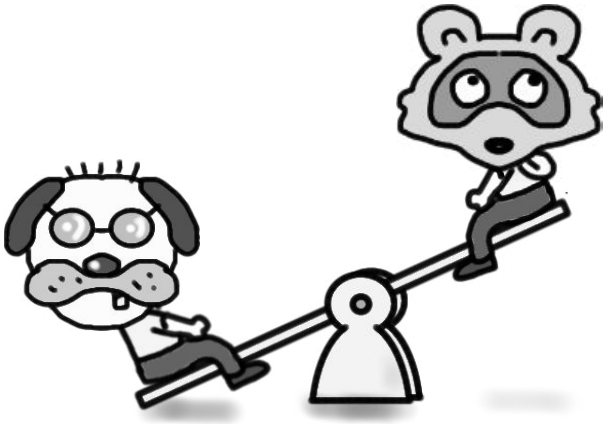

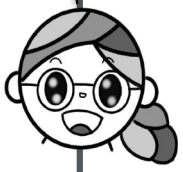

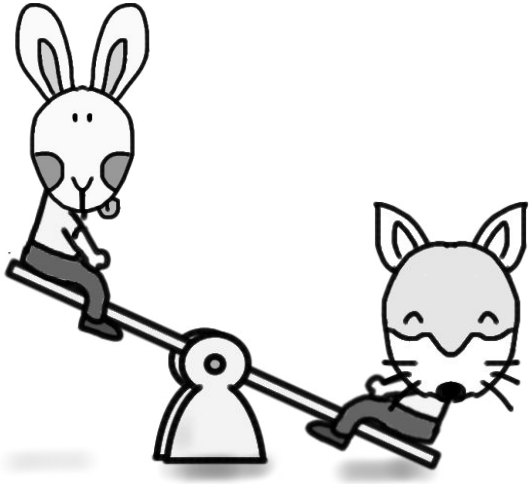

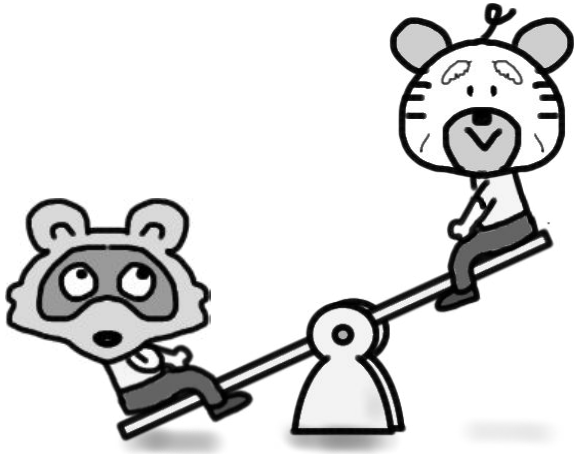

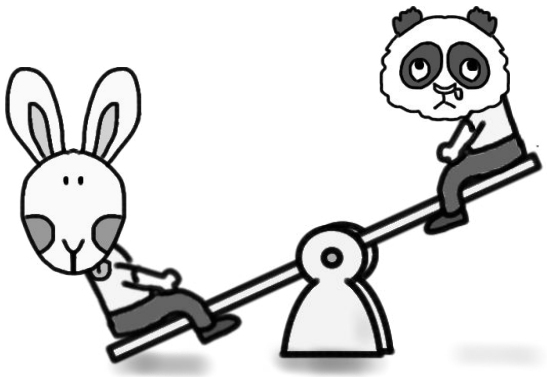

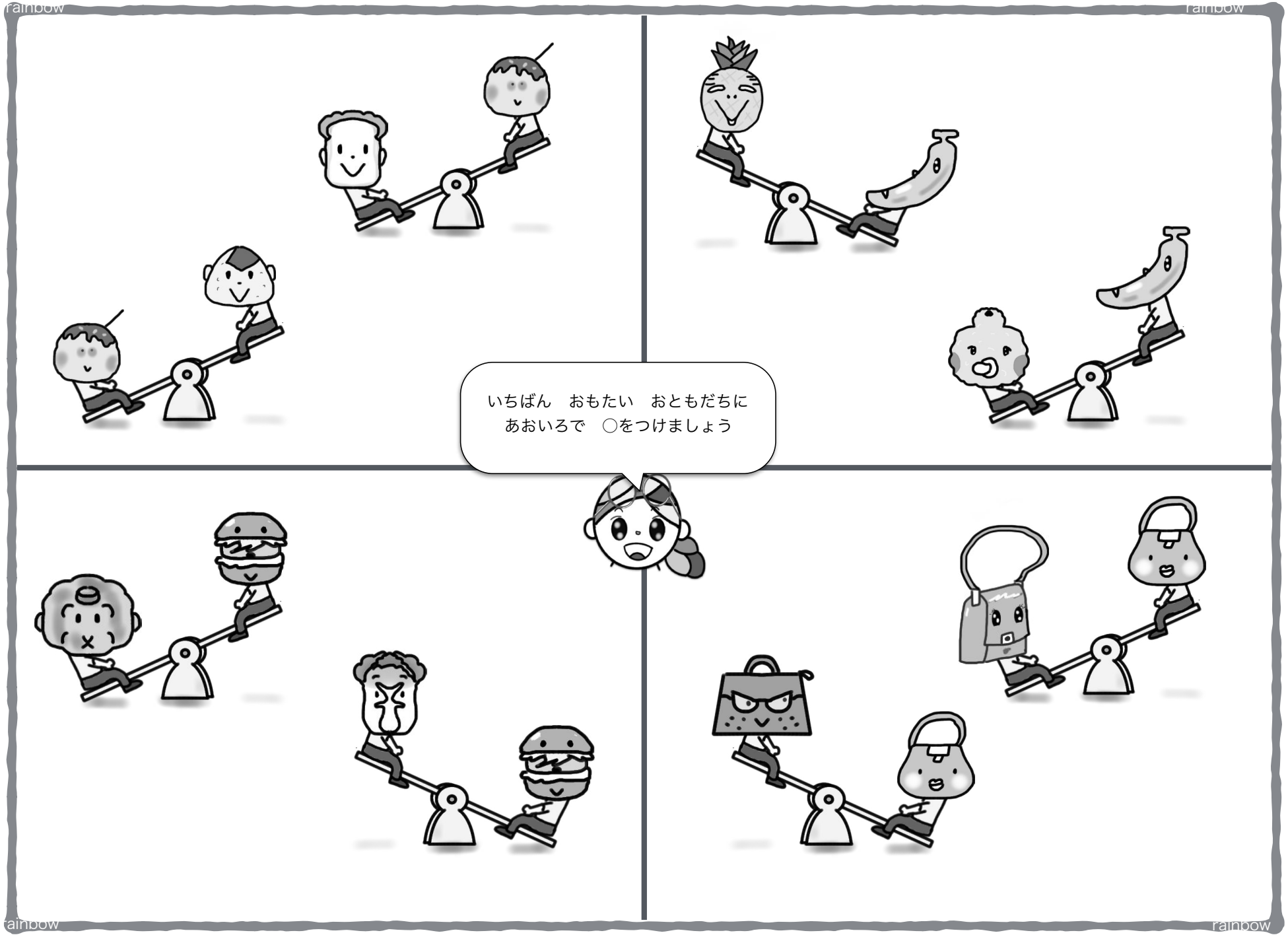

rainbow

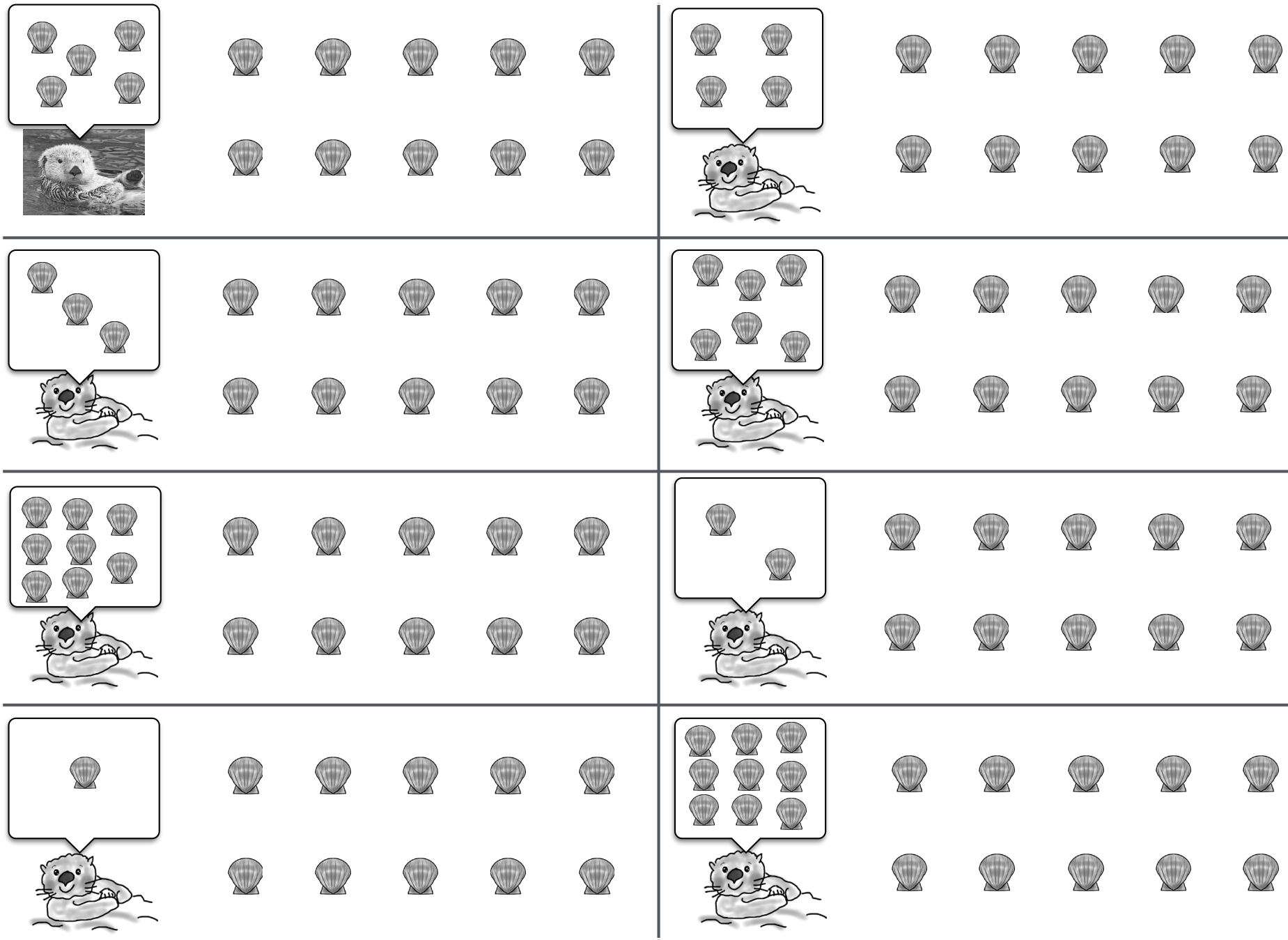

ラッコが１０個を貝を食べます。今、四角の中の貝の数だけ食べました。後何個食べたら１０個食べたことになりますか。その数だけ右の貝に緑色で○をつけましょう。

ラッコはアイヌ語　英語では「sea otter」シーオターちなみにotterはカワウソ

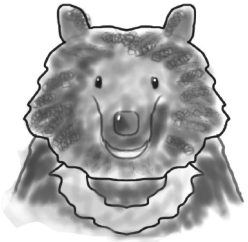
ツキノワグマ

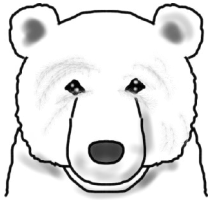
シロクマ

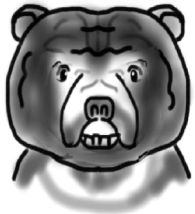
マレーグマ

＊仲良しクマさん３匹にリンゴ 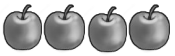 を分けてください。余ったリンゴは赤色のお皿に置きましょう

＊仲良しクマさん３匹にリンゴ 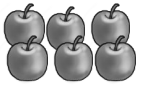 を分けてください。余ったリンゴは赤色のお皿に置きましょう

＊仲良しクマさん３匹にリンゴ 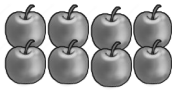 を分けてください。余ったリンゴは赤色のお皿に置きましょう

＊仲良しクマさん３匹にリンゴ 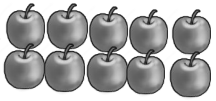 を分けてください。余ったリンゴは赤色のお皿に置きましょう

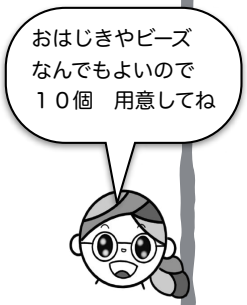

おてほんどおりにあわてず・ゆっくり・きれいに　かきましょう

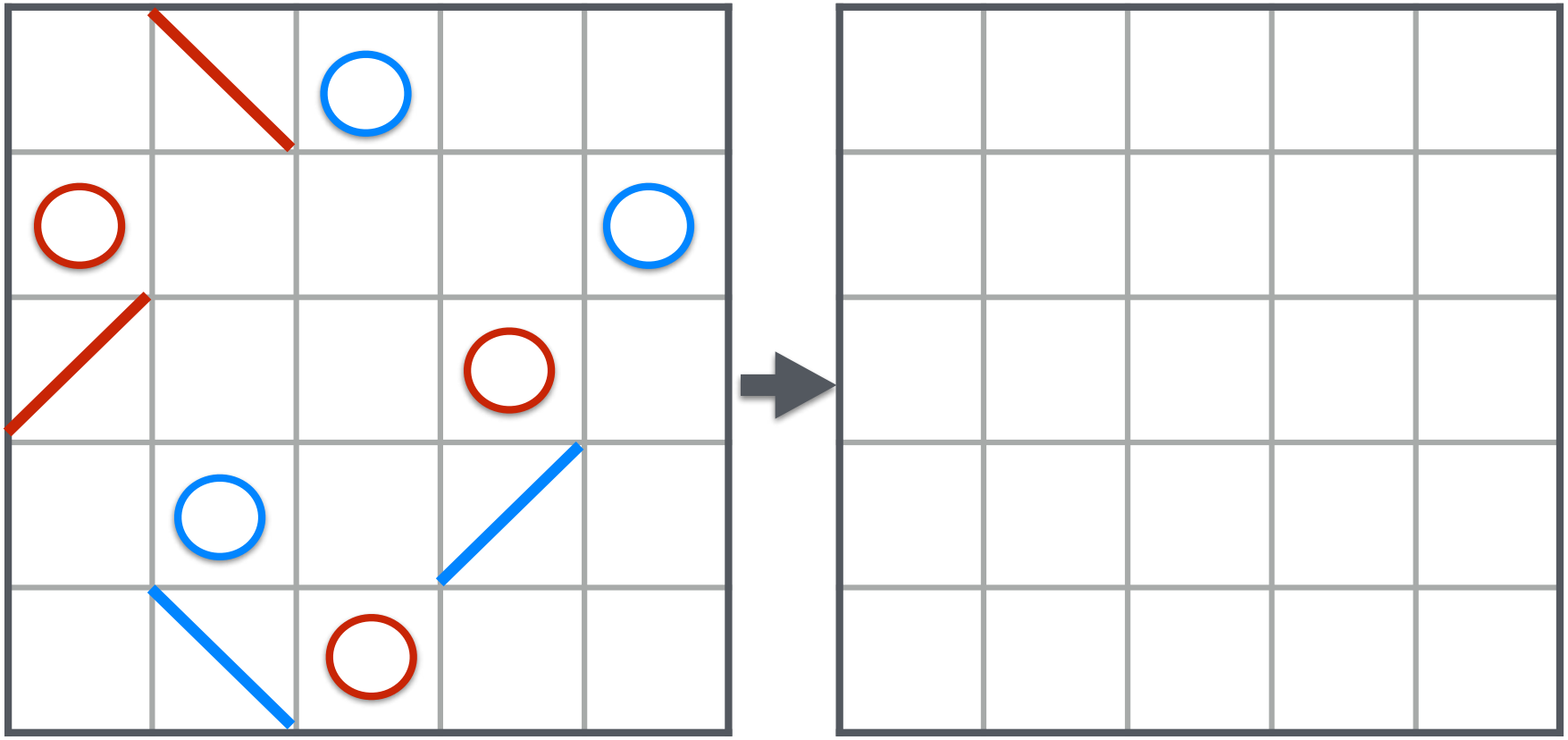

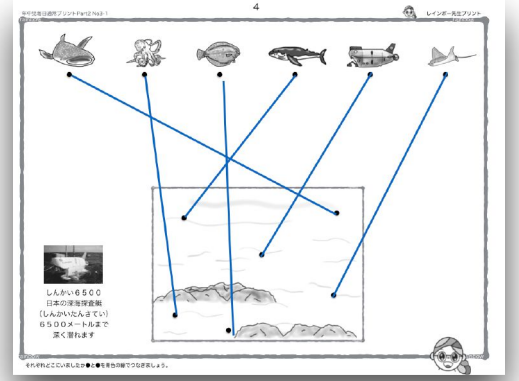

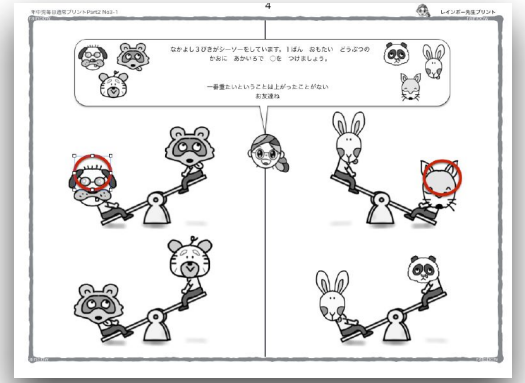

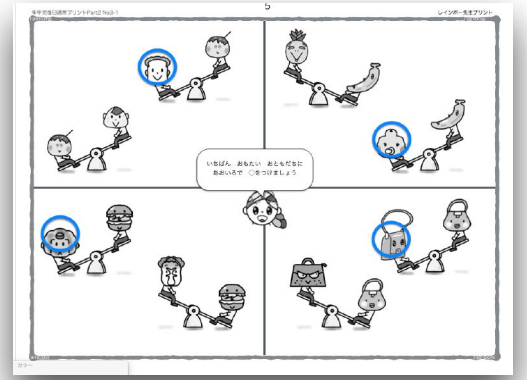

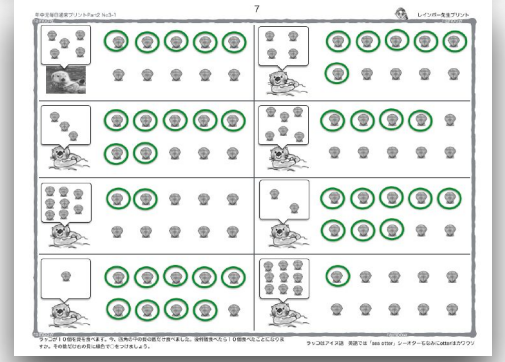

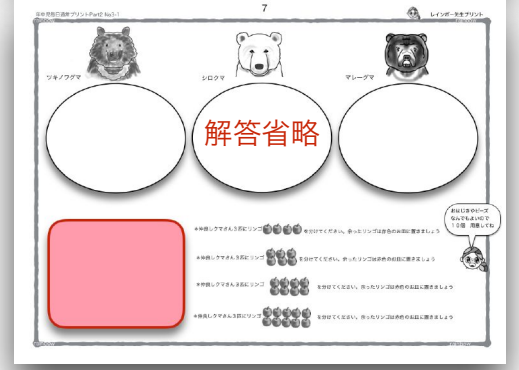

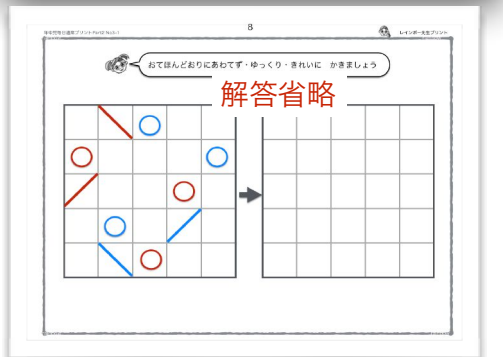

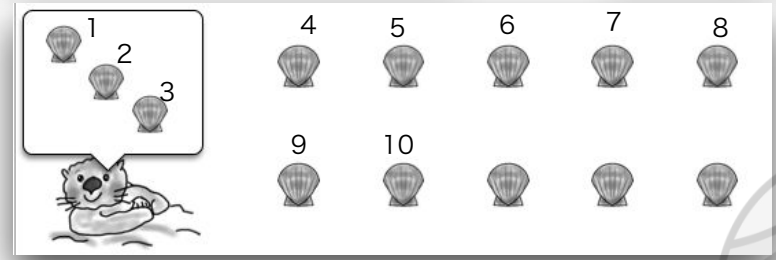

引き算ができないことが前提ですので

ラッコが3個貝を食べたことをしっかりと数え、その続き（１０まで）を
心で数字を言いながら〇をつける。
それで答えは正解となりますが〇をつけた数を確認してね
「7個だったんだ～」みたいにね

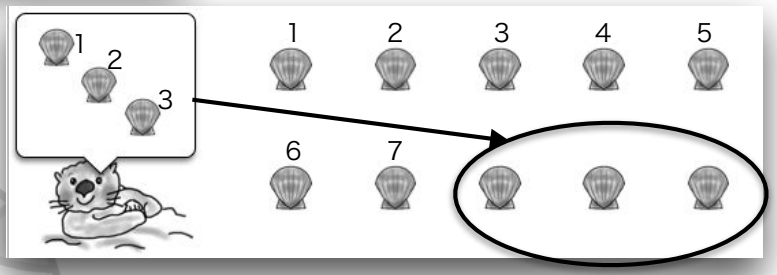

3個つけない

ラッコは１０個貝を食べるのだから、3個食べている分を除いて残りに
〇をつける。これだと数を数えながら答えの数もわかります。