レインボー先生

京都教育大学附属京都小学校
2012過去問

みんなで過去問に挑戦
絞った学習方法は的が小さくなり
当たりません。
いろんな学校の問題に挑戦すると
学力がアップ！

この過去問は学力アップの為、問題数や内容を少しかえている類似問題です。

京都教育大学附属京都小学校2012

絵と数の記憶

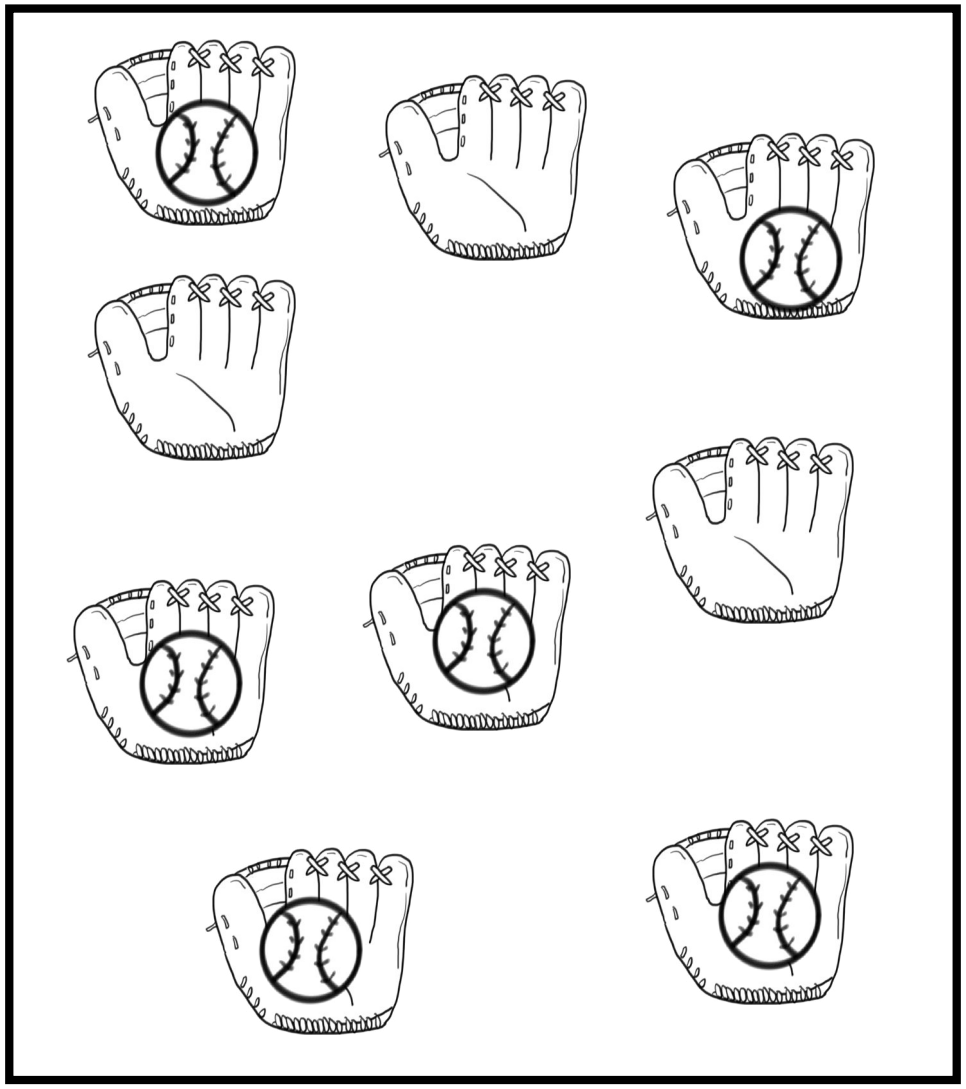

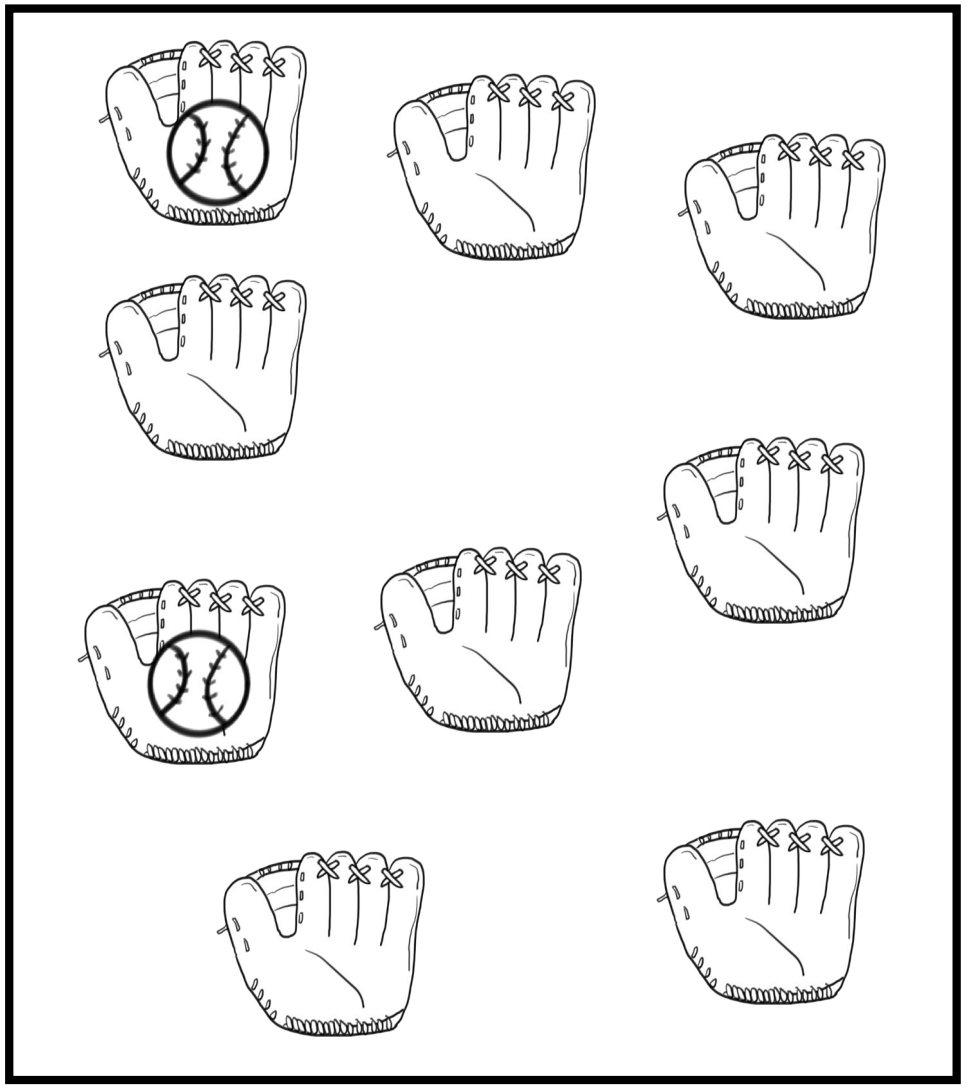

●

覚えましょう10秒

はじめに見たボールとあとで見たボールはいくつ違いますか。その数だけ箱の中に○をかきましょう。

切り取り

レインボー先生

絵と数の記憶

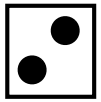

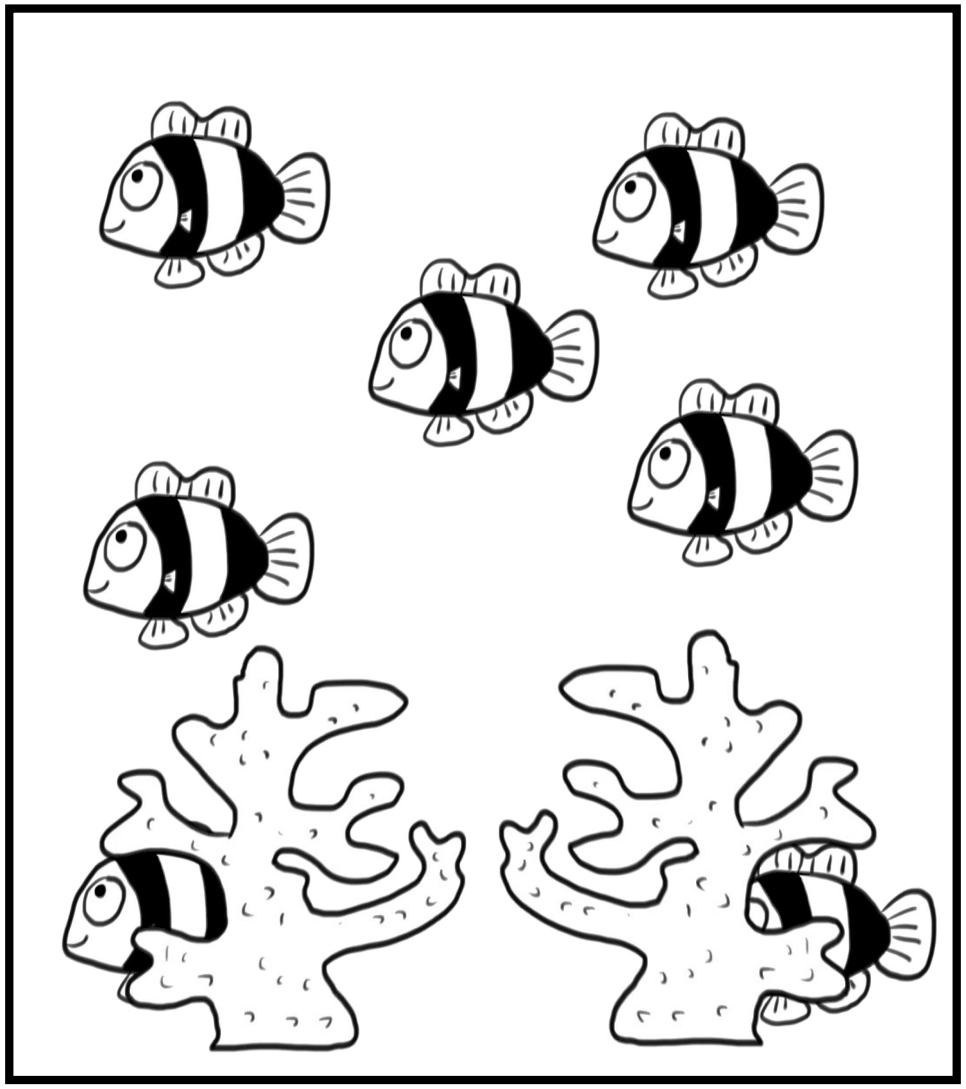

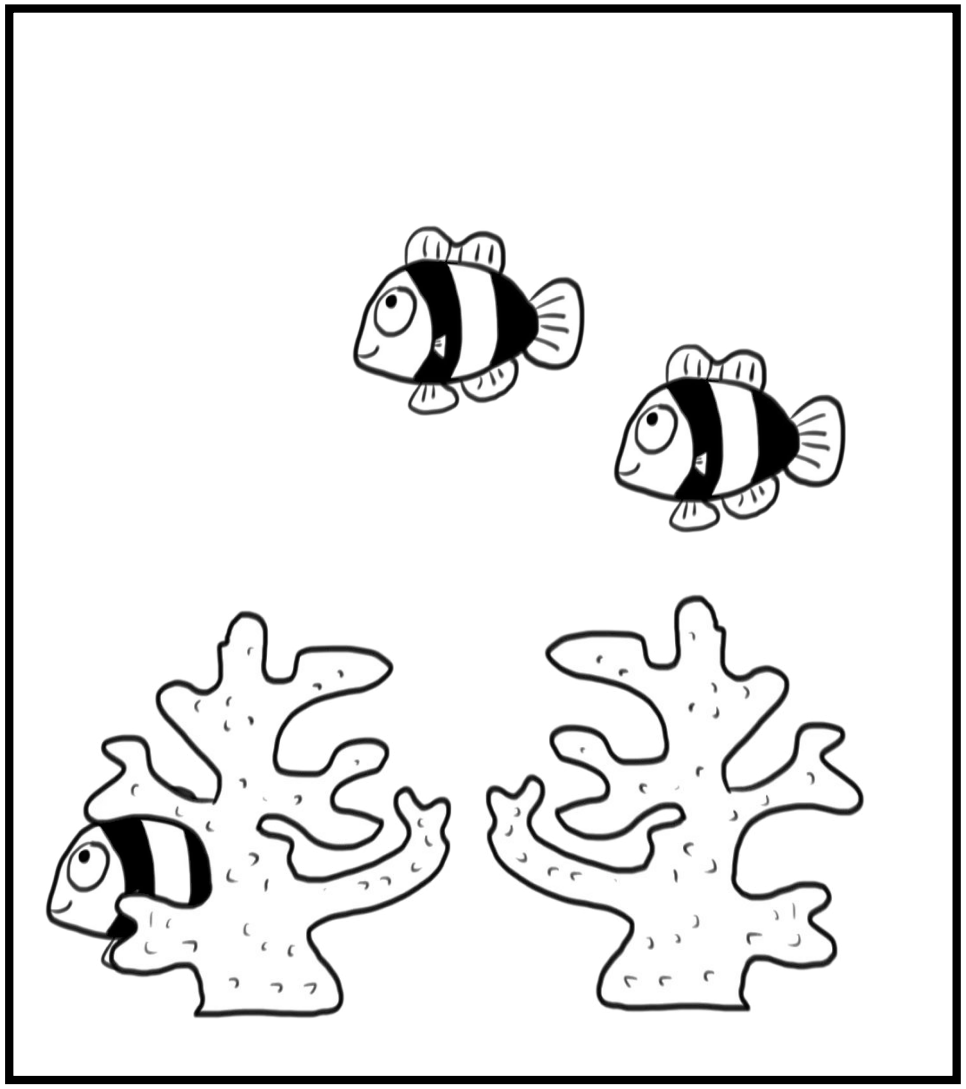

覚えましょう10秒

はじめに見た魚と後で見た魚は何匹いなくなりましたか。その数だけ箱の中に〇をかきましょう。

切り取り

レインボー先生

京都教育大学附属京都小学校2012

絵と数の記憶

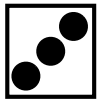

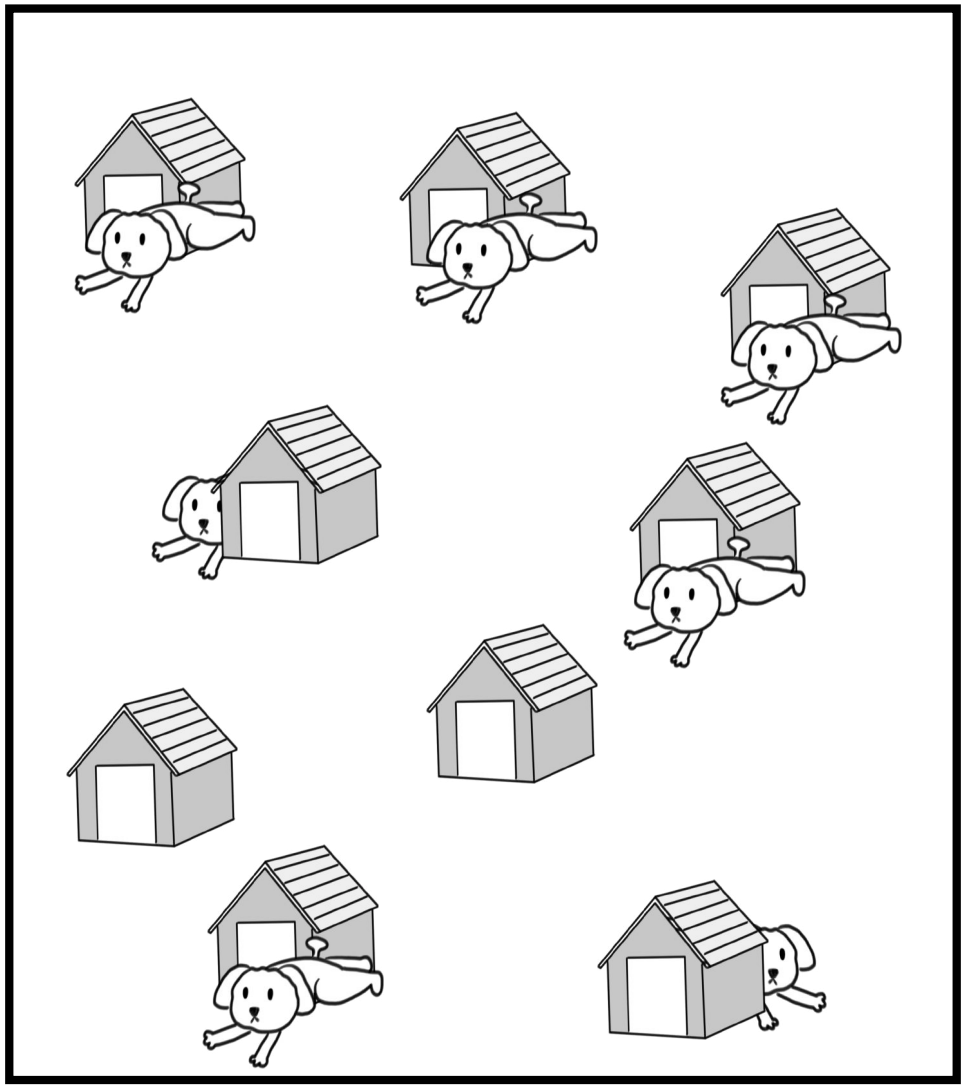

覚えましょう10秒

はじめに見た犬と後で見た犬は何匹違いますか。その数だけ箱の中に○をかきましょう。

切り取り

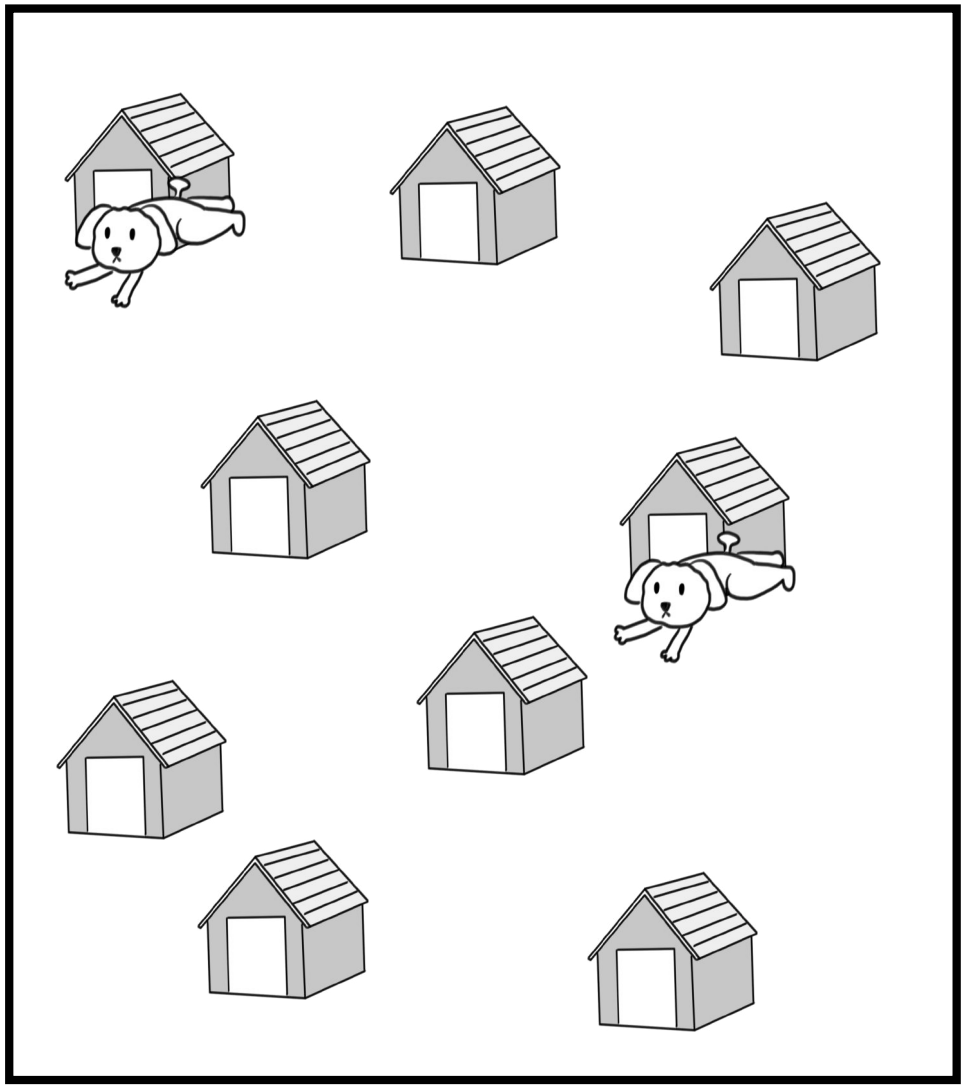

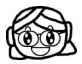

レインボー先生

京都教育大学附属京都小学校2012

絵と数の記憶

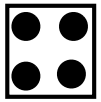

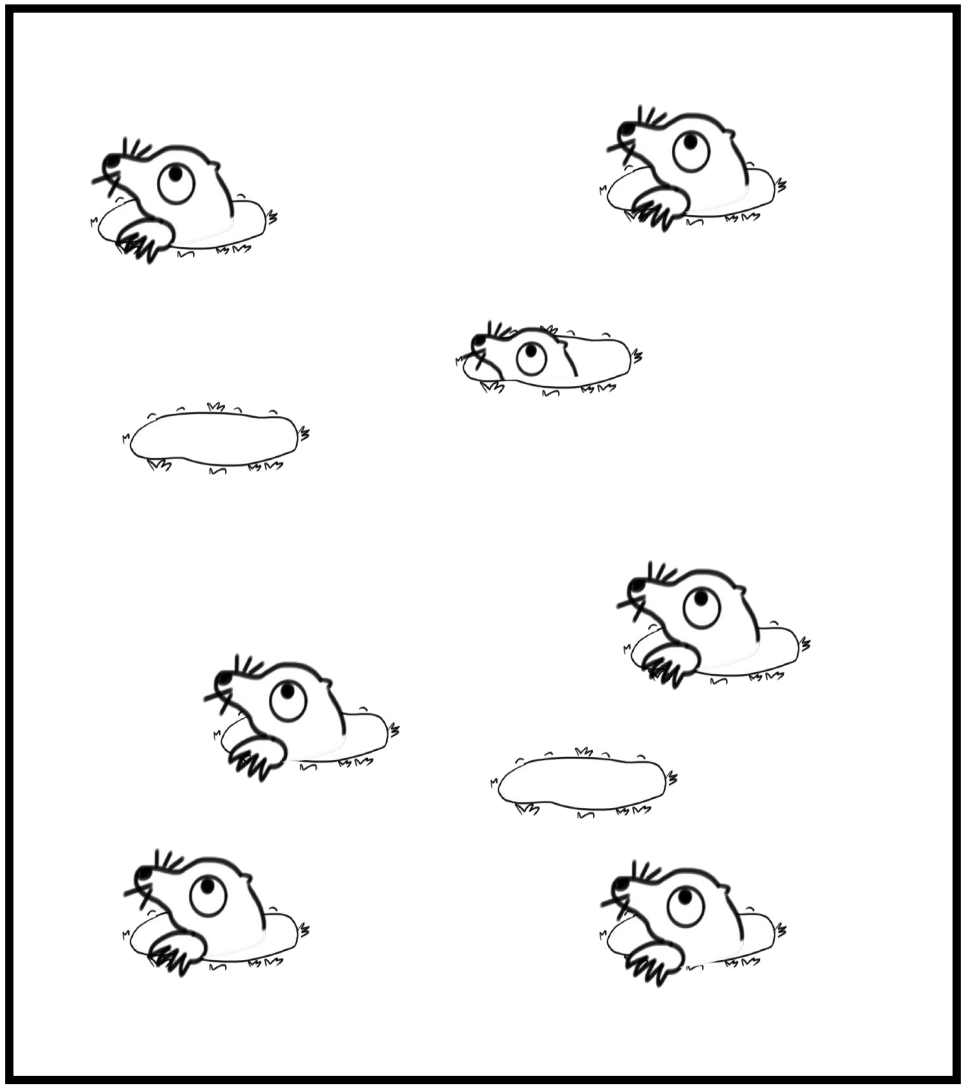

覚えましょう10秒

はじめに見たモグラは何匹いなくなりましたか。その数だけ箱の中に○をかきましょう。

切り取り

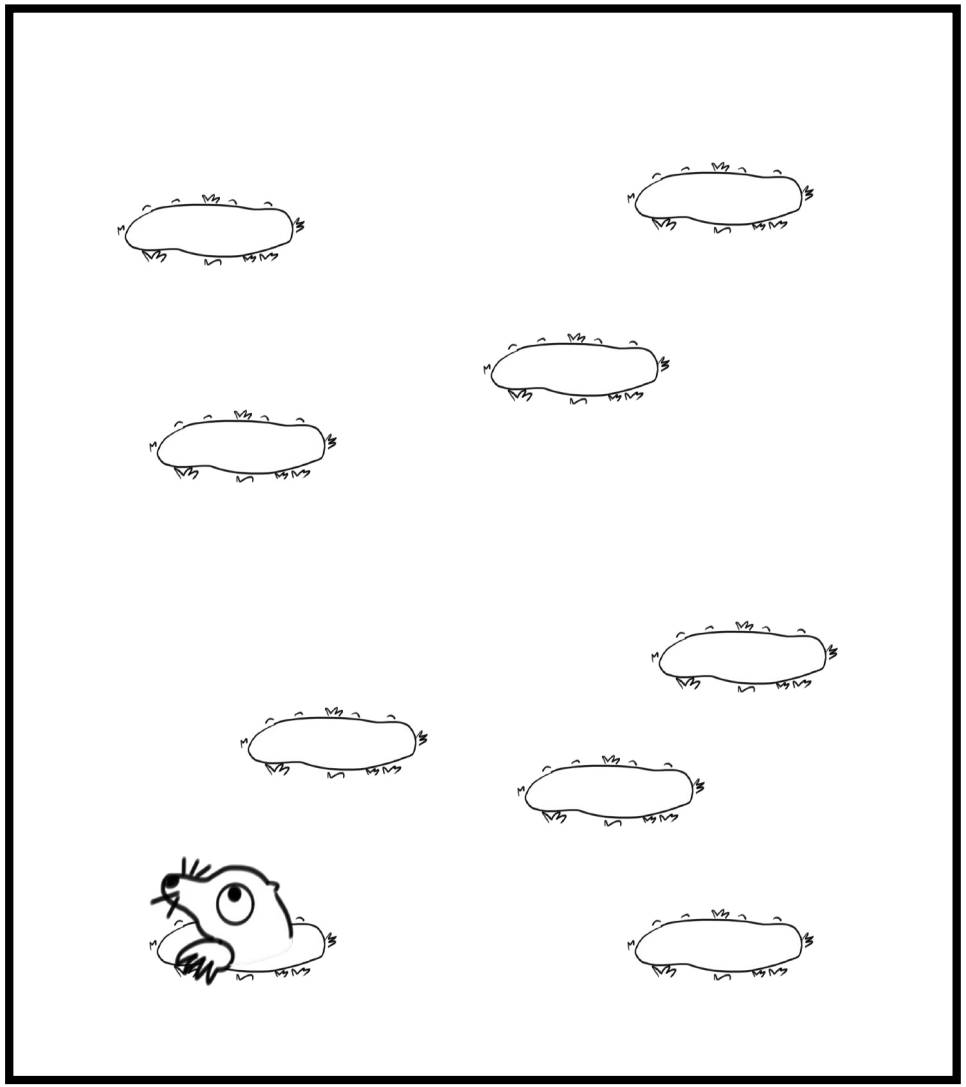

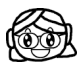

レインボー先生

京都教育大学附属京都小学校2012

逆しりとり（さかさしりとり）

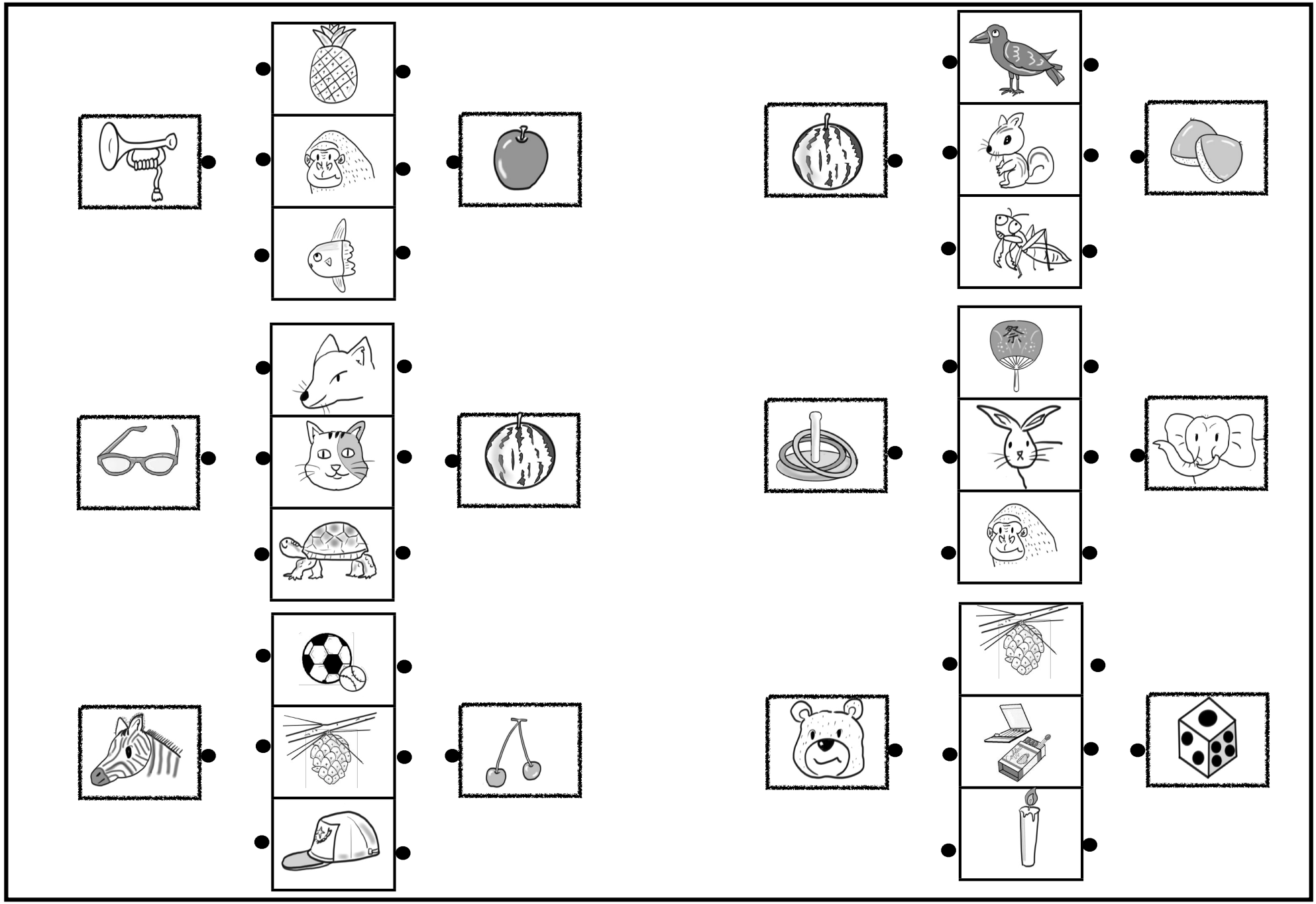

左端から右端まで逆にしりとりができるよう線でつないでいきましょう。

レインボー先生

京都教育大学附属京都小学校2012

季節

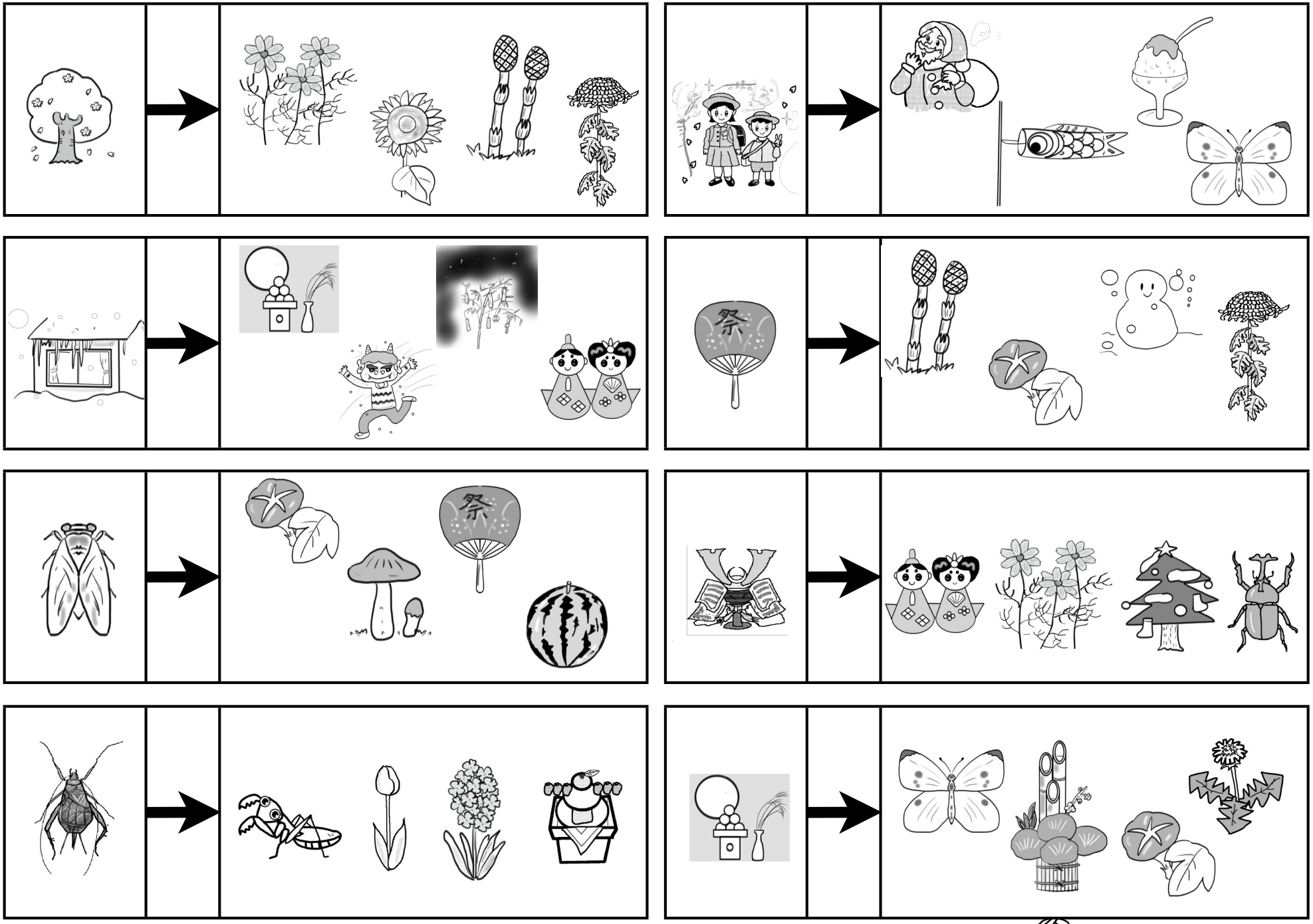

左端の絵の季節の次にくる季節の絵に○をつけましょう。

レインボー先生

京都教育大学附属京都小学校2012

季節

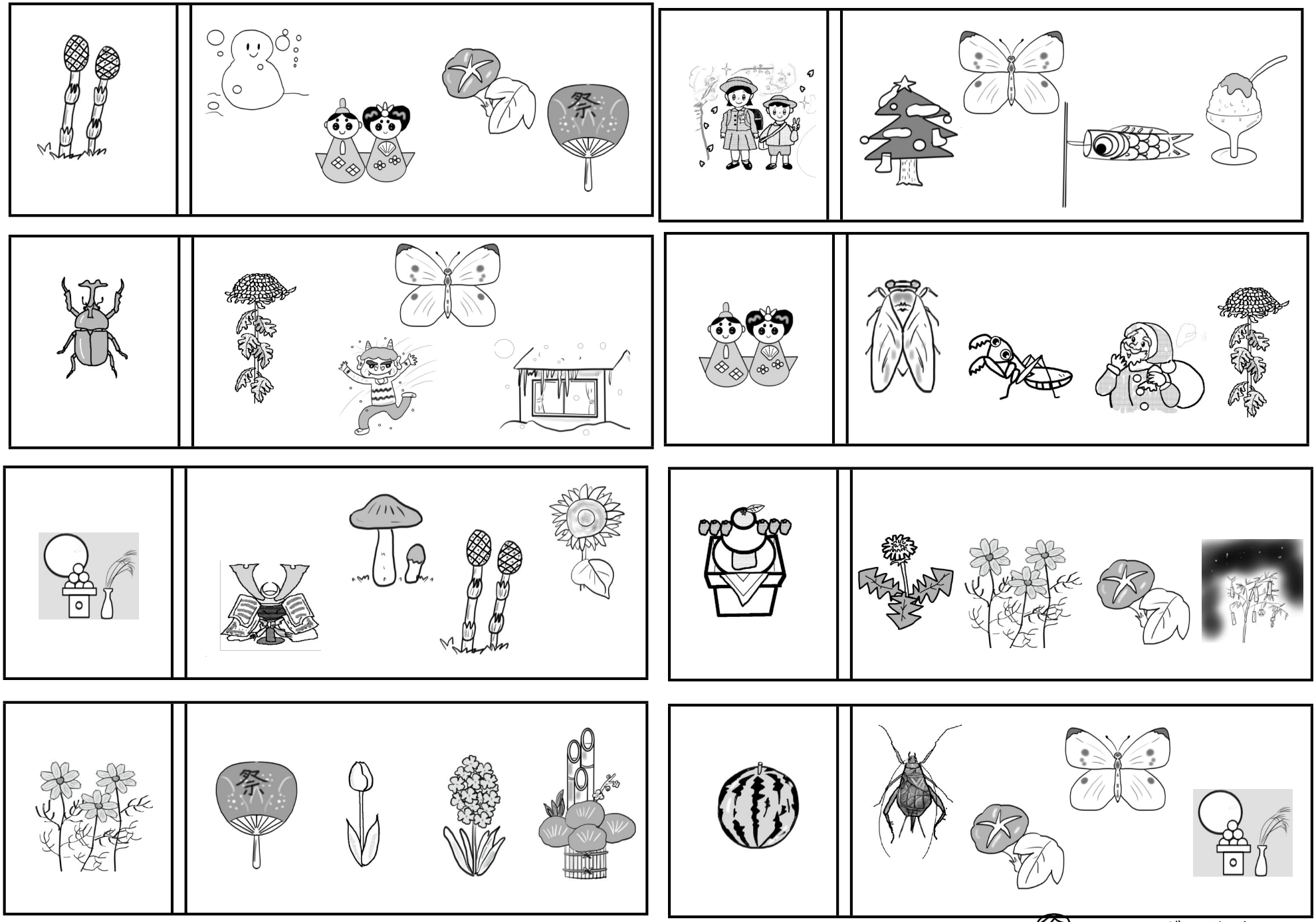

左端の絵の季節の前にくる季節の絵に〇をつけましょう。

レインボー先生

京都教育大学附属京都小学校2012

重ね図形

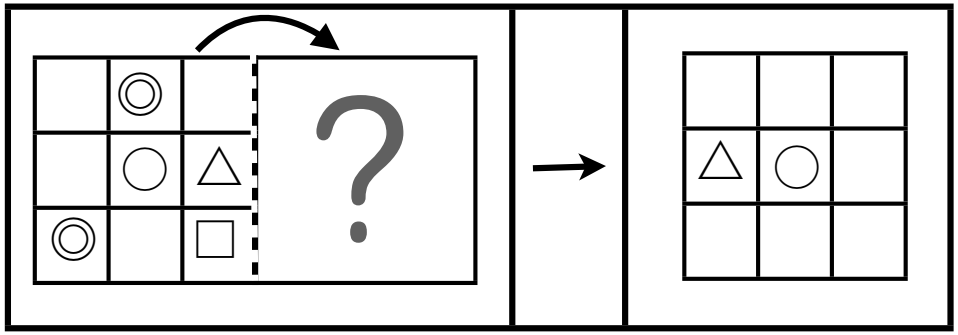

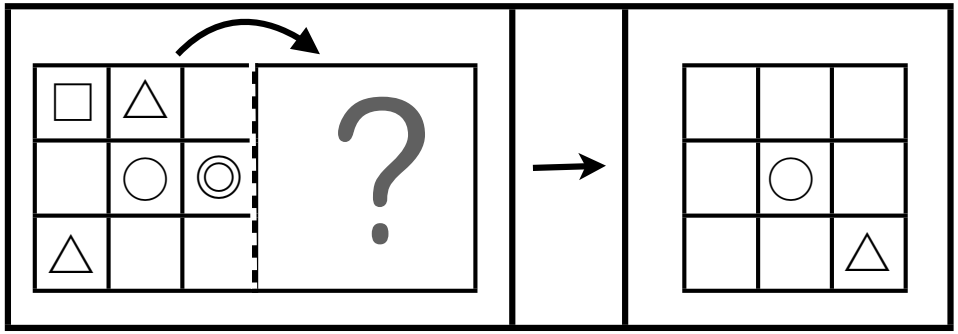

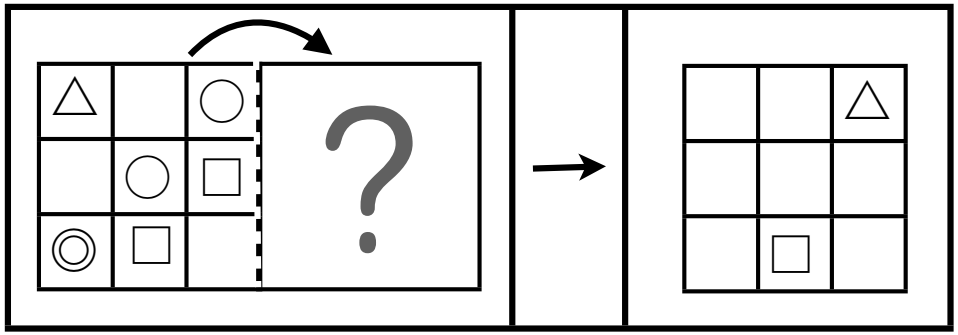

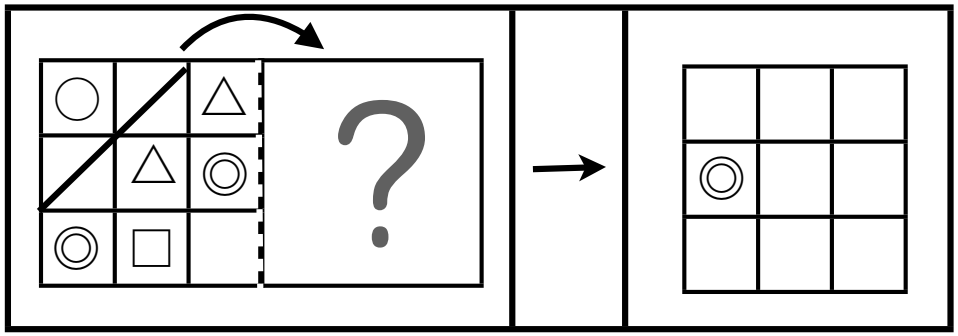

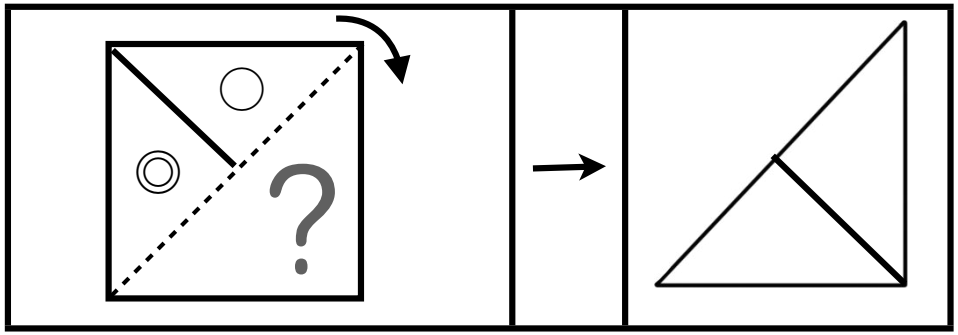

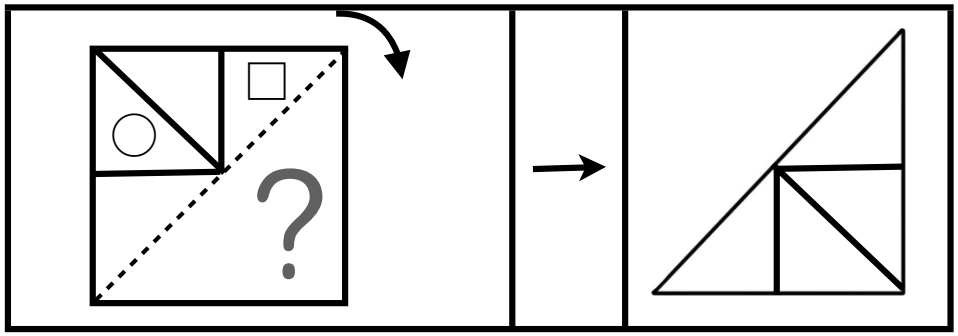

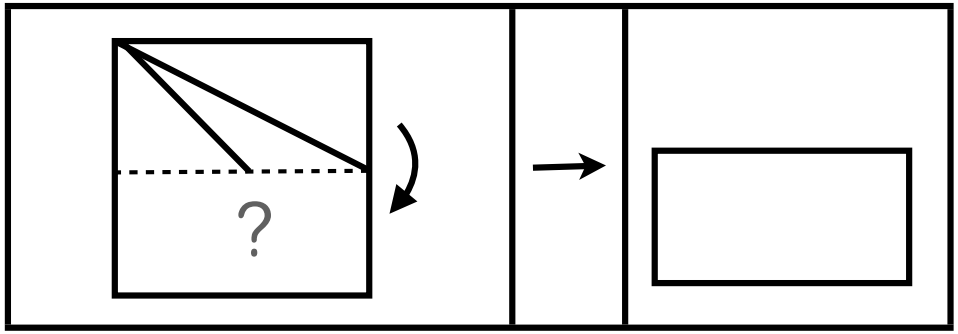

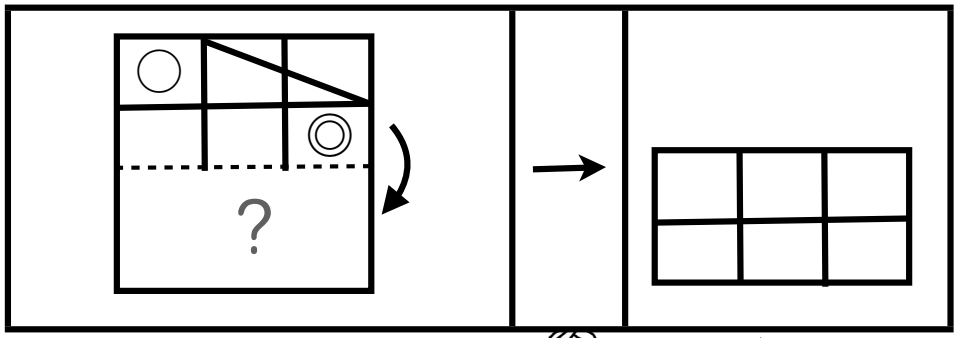

お手本を矢印の方へ折った時、印や線はどこにきますか。書き入れましょう。

レインボー先生

京都教育大学附属京都小学校2012

数量

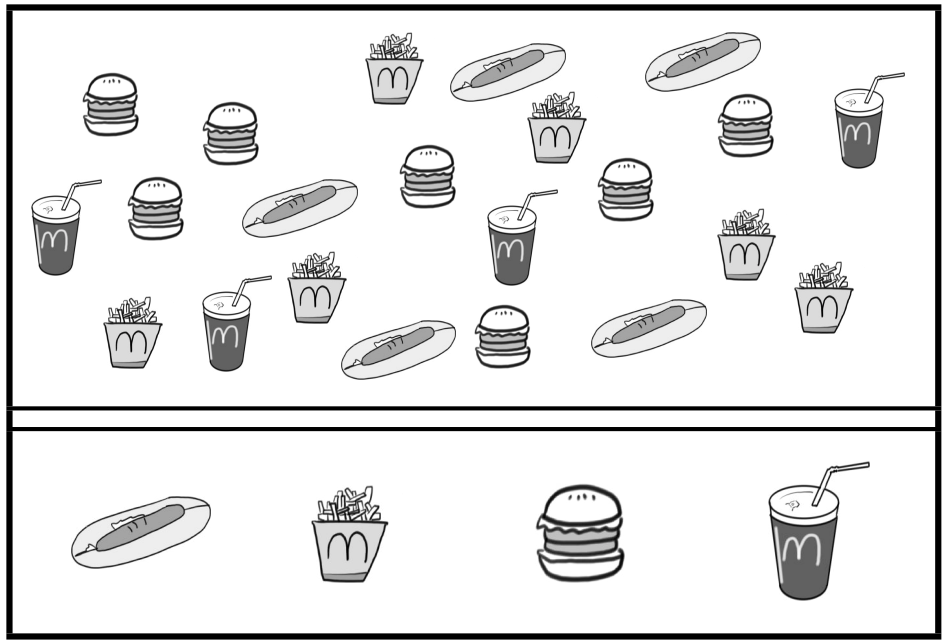

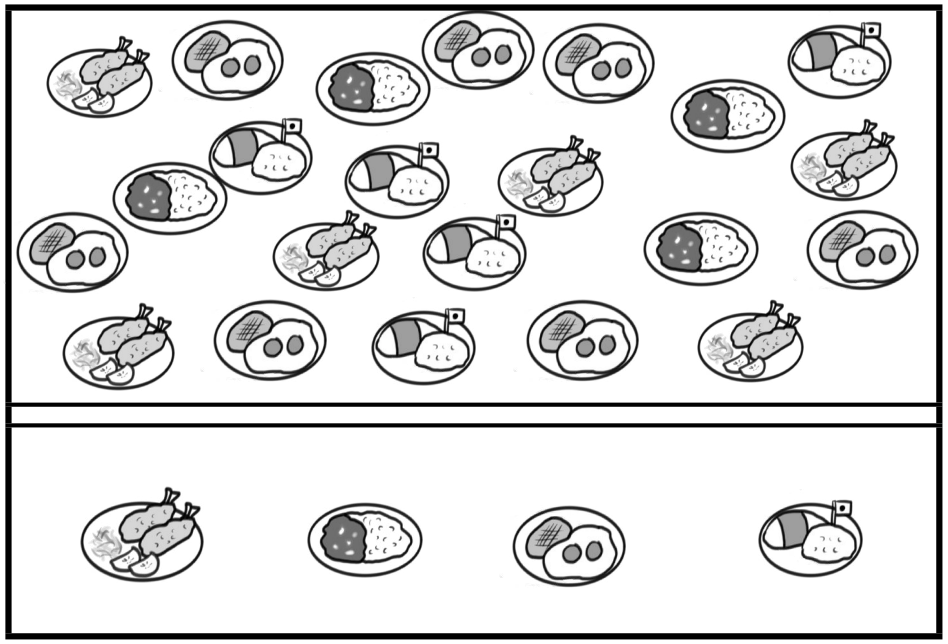

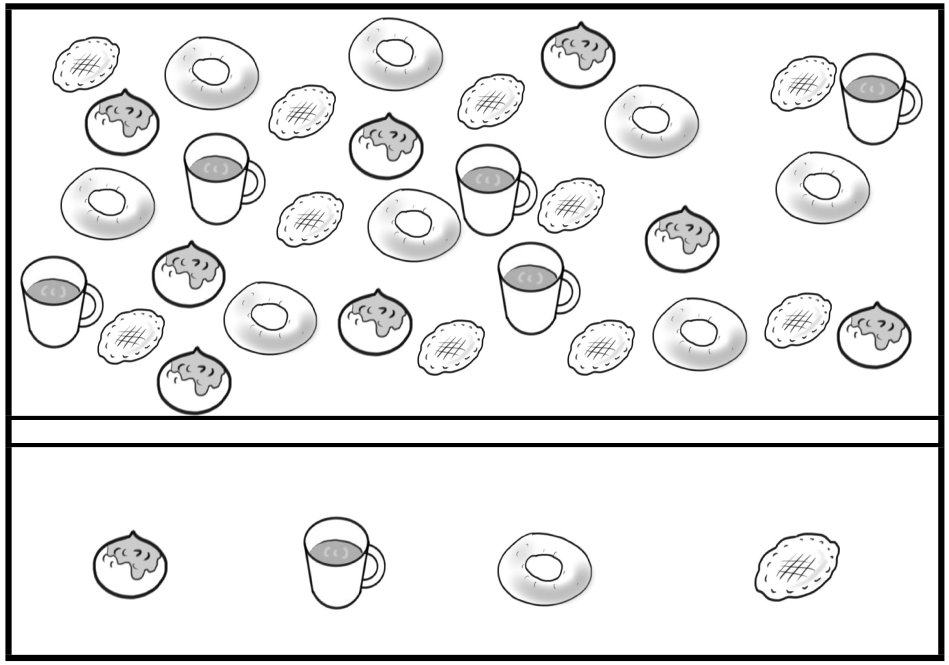

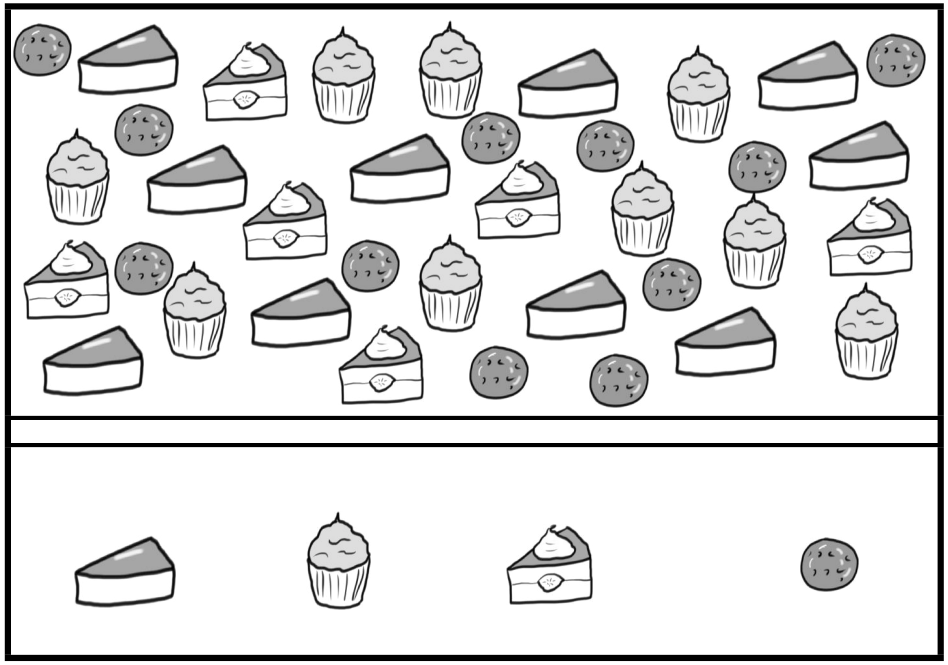

並んでいる絵の中から1番数が多いものに〇を一番数が少ないものに△をつけましょう。

レインボー先生

過去問2012解答（京都教育大学附属京都小学校）

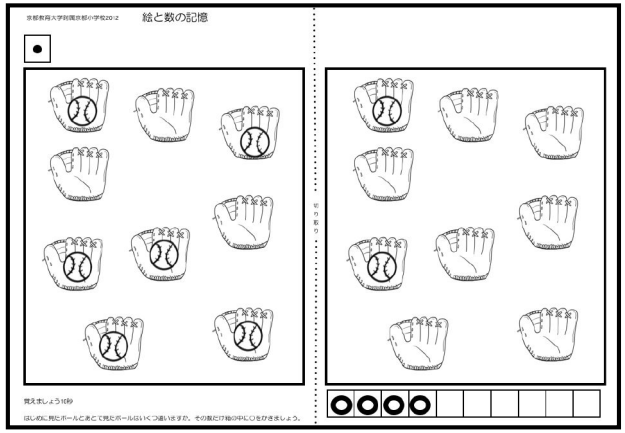

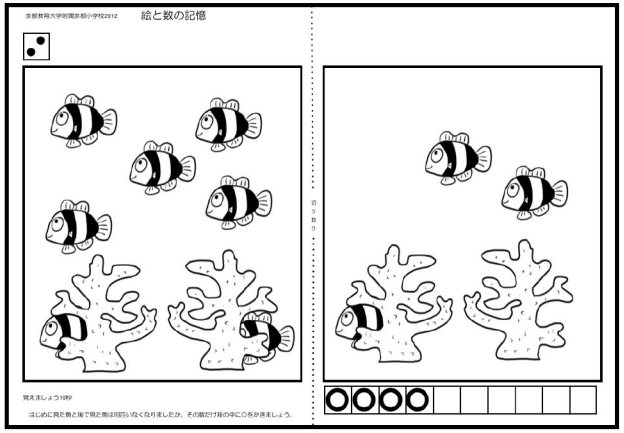

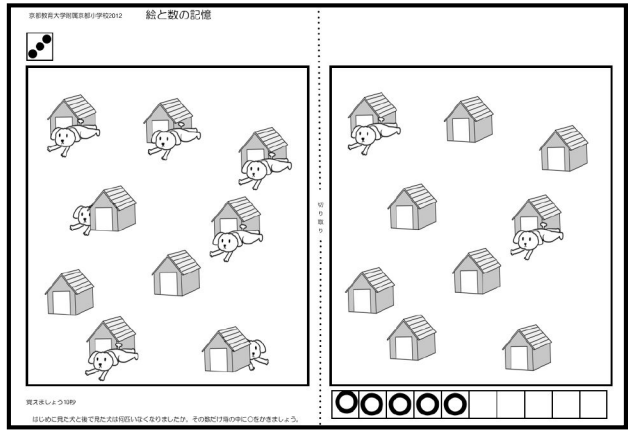

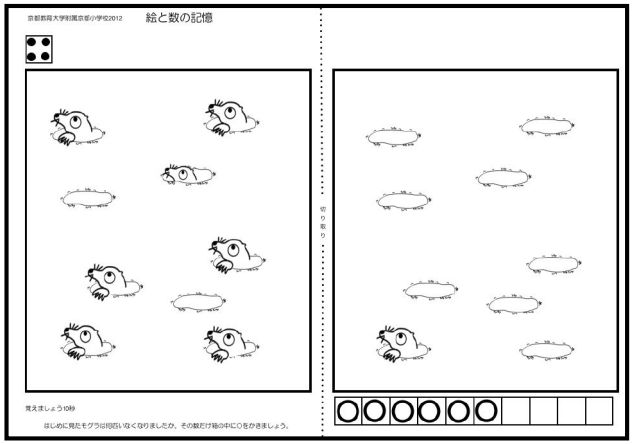

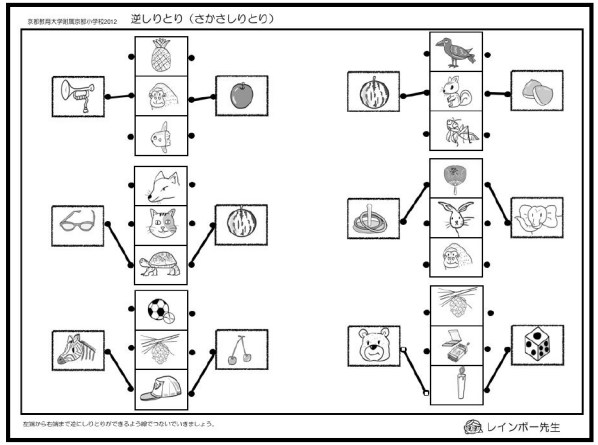

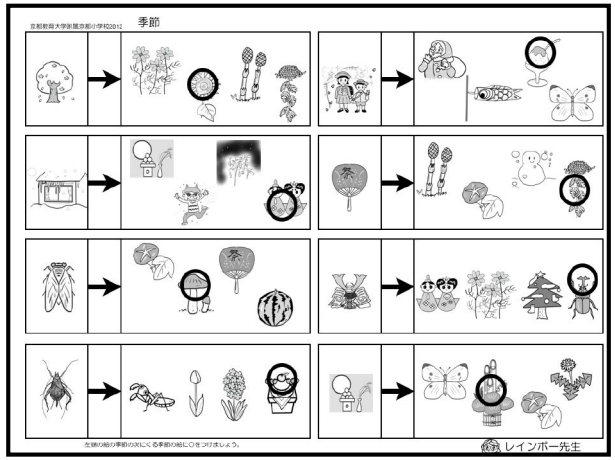

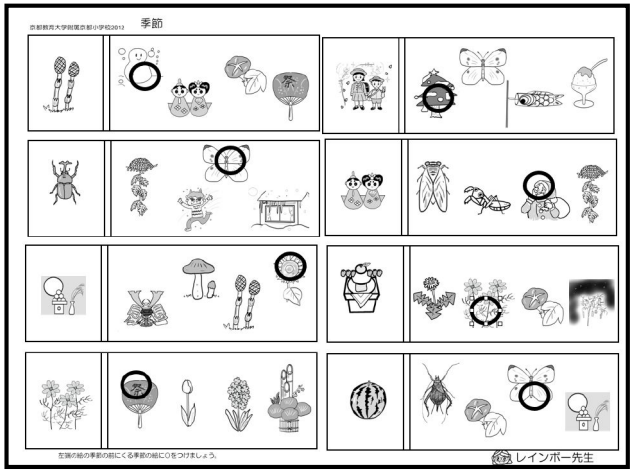

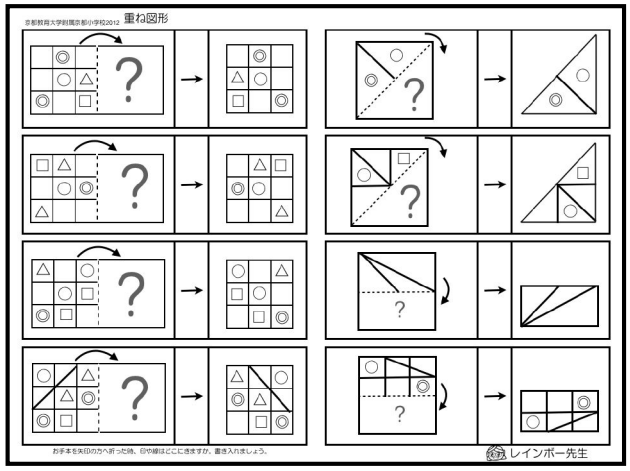

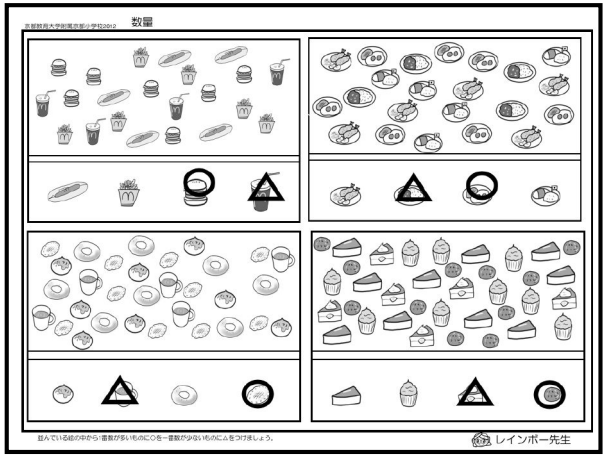