レインボー先生

関西大学初等部
2012過去問

みんなで過去問に挑戦
絞った学習方法は的が小さくなり
当たりません。
いろんな学校の問題に挑戦すると
学力がアップ！

この過去問は学力アップの為、問題数や内容を少しかえている類似問題です。

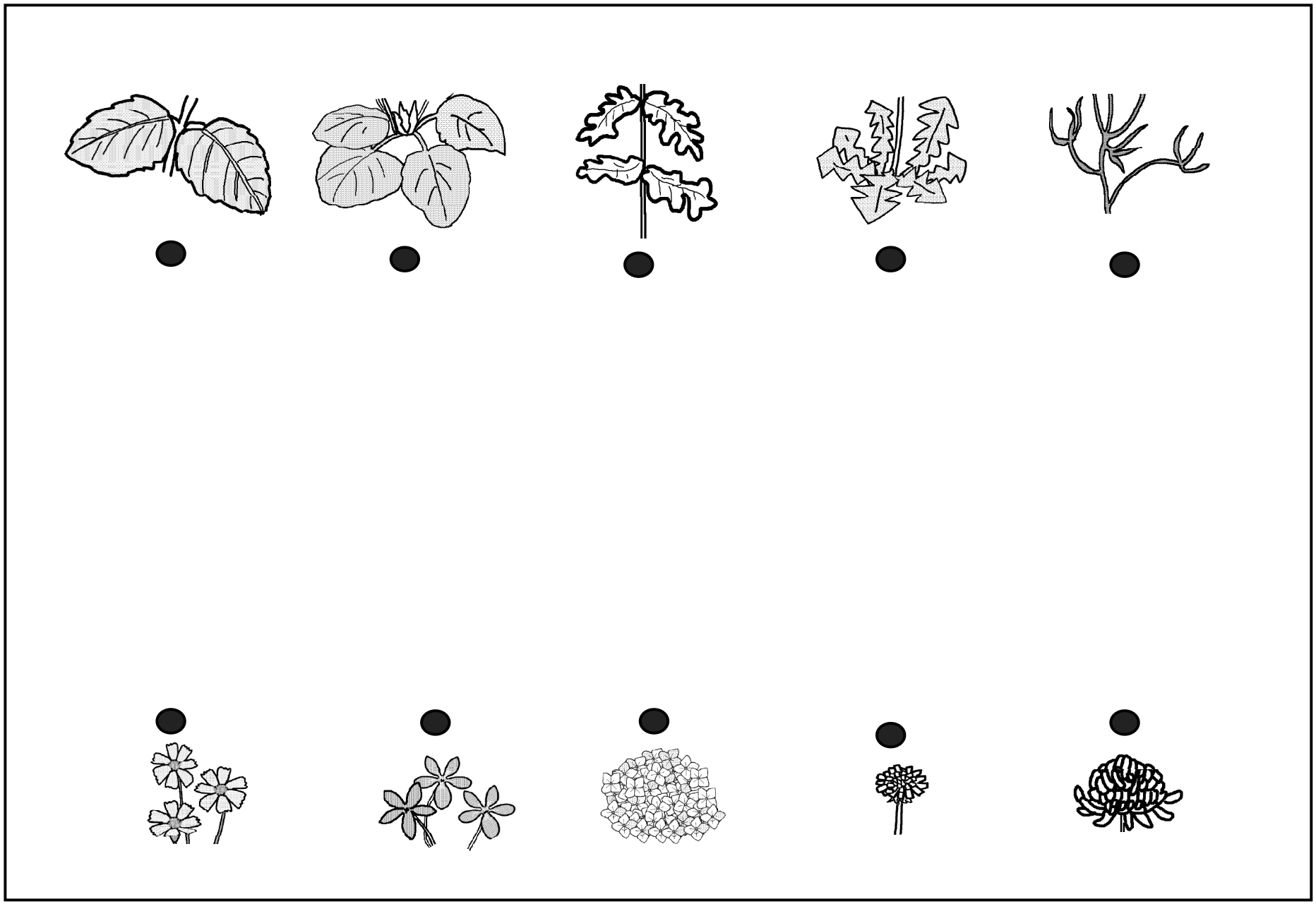

上の葉っぱは下のどの花ですか線で結びましょう。

レインボー先生

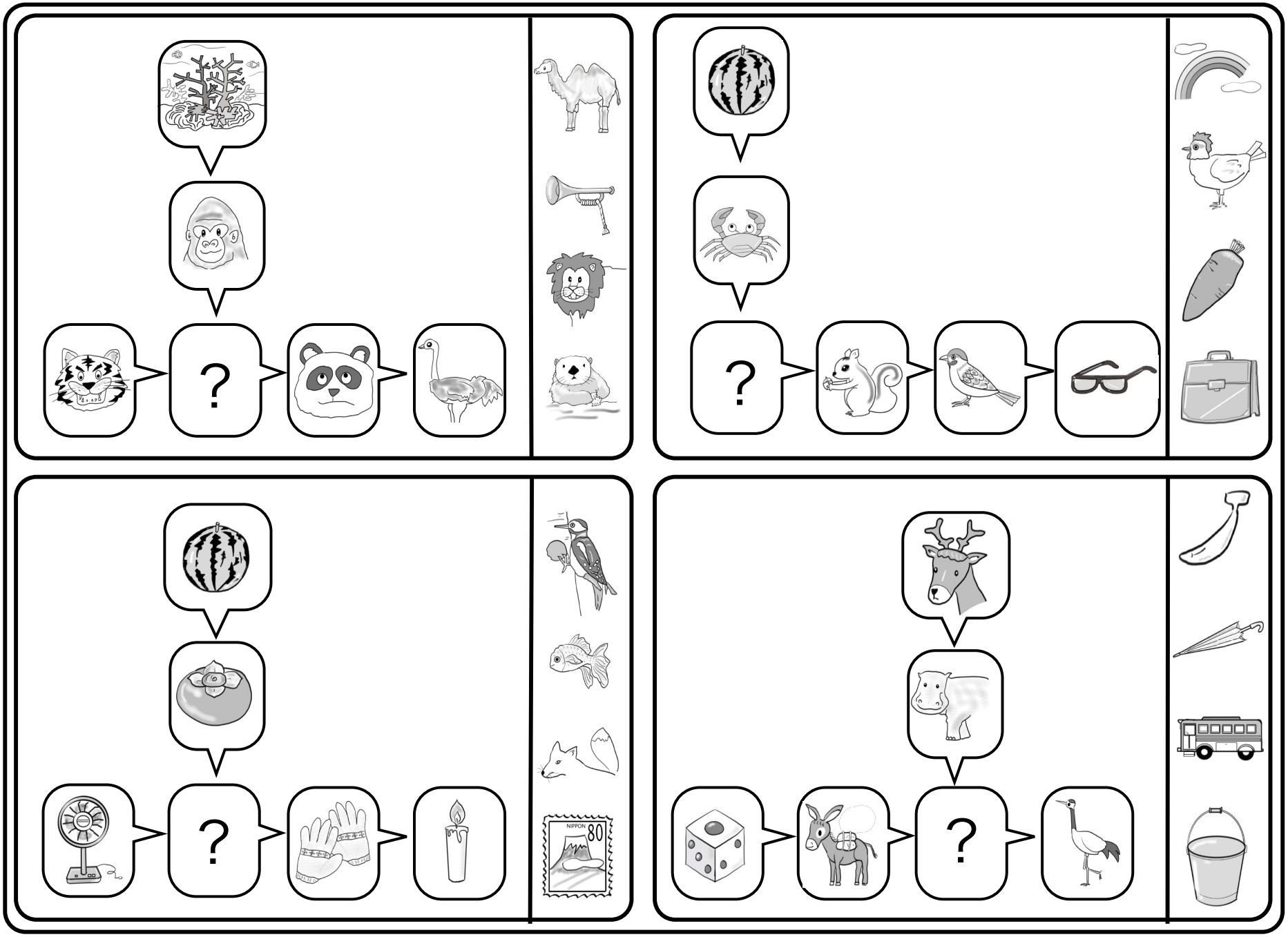

横でも縦でもしりとりが出来るようにするには？マークの所には何がくるでしょうか。
右から選んで〇を付けましょう

レインボー先生

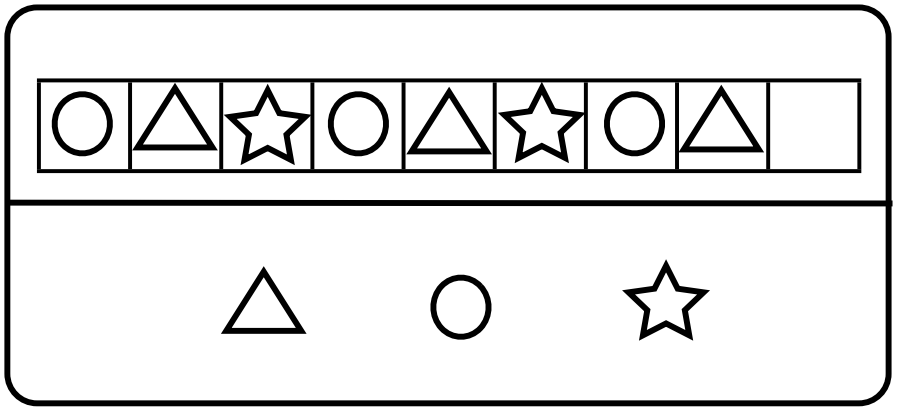

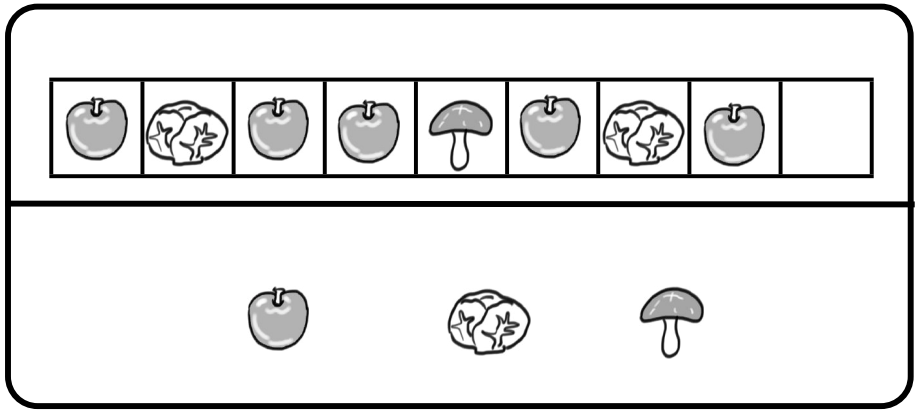

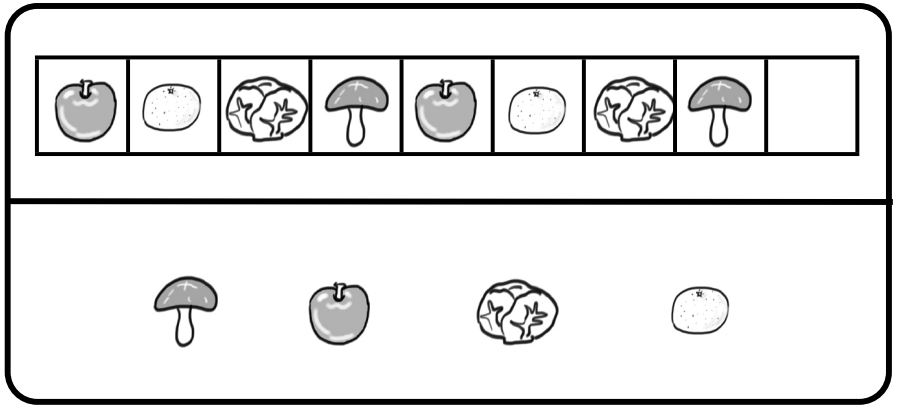

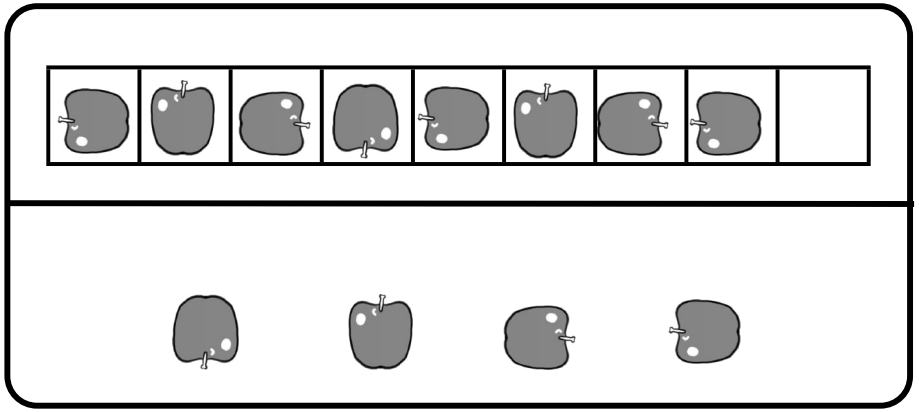

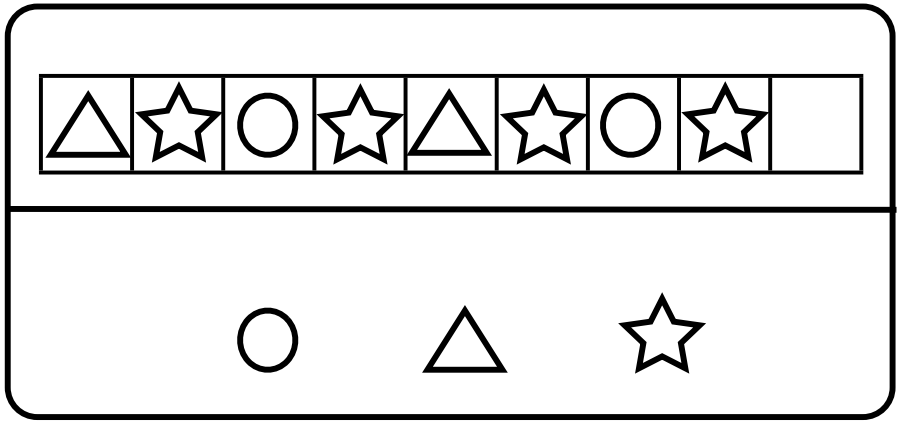

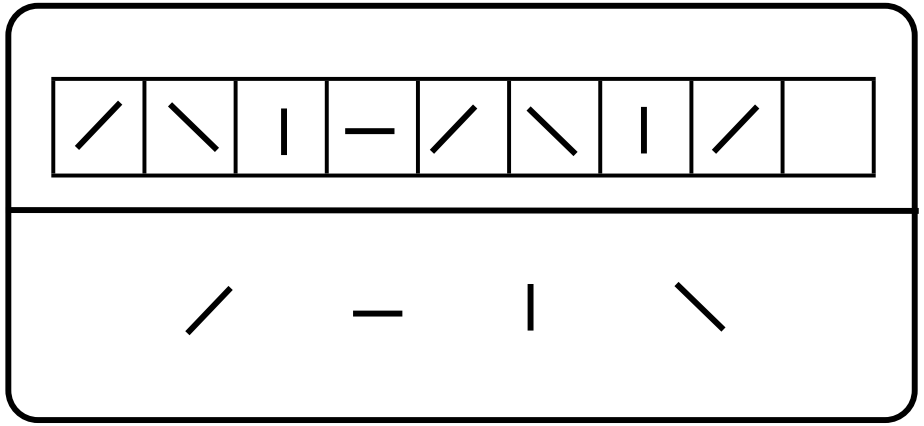

絵の並び方のお約束を見つけて最後の箱には下のどの絵がくるでしょうか。
見つけて〇を付けなさい。

レインボー先生

●

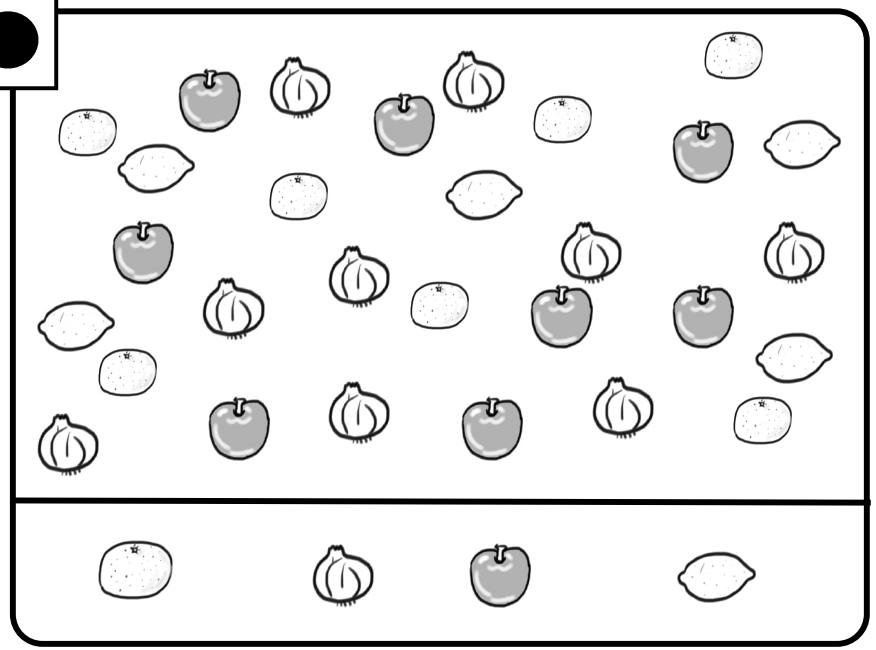

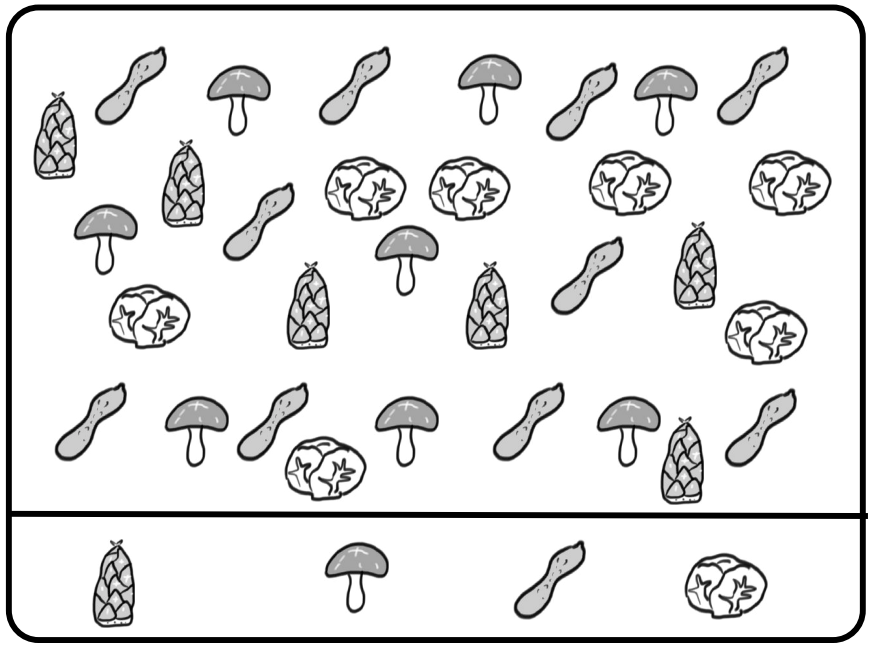

▲

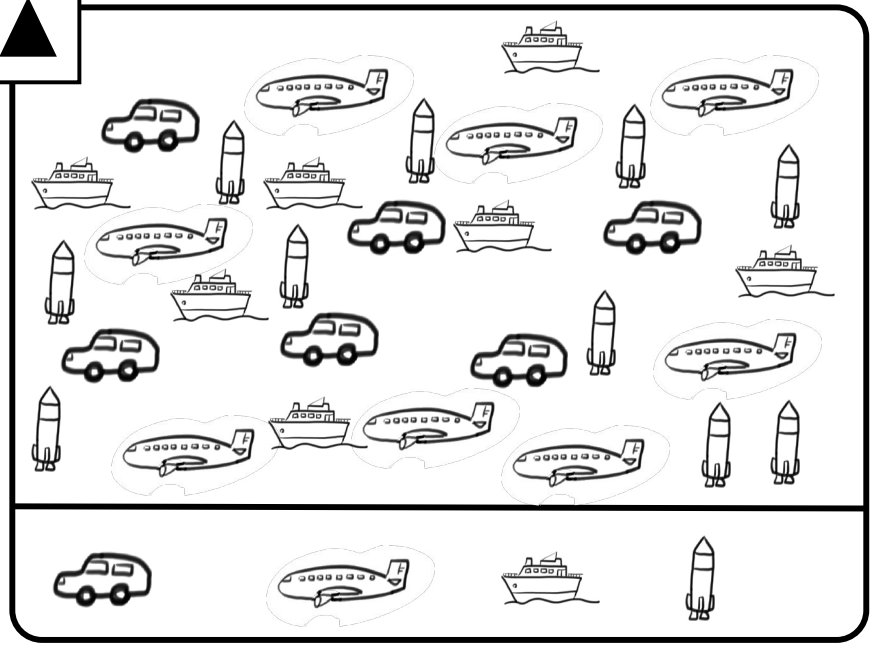

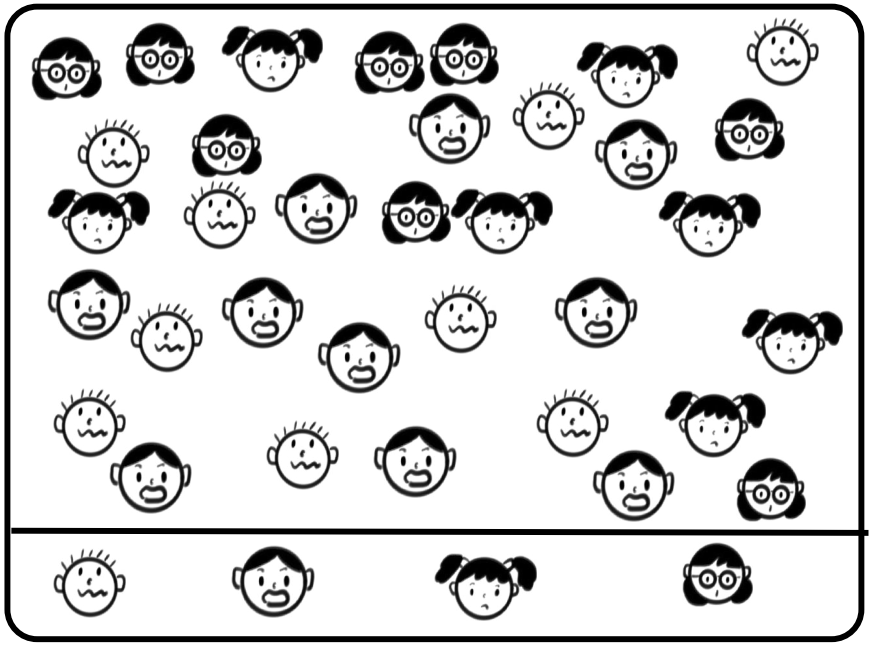

● 1 番数が多い絵はどれでしょうか。下の絵に〇をつけましょう。

レインボー先生

▲ 2 番数が少ない絵はどれでしょうか。下の絵に〇をつけましょう。

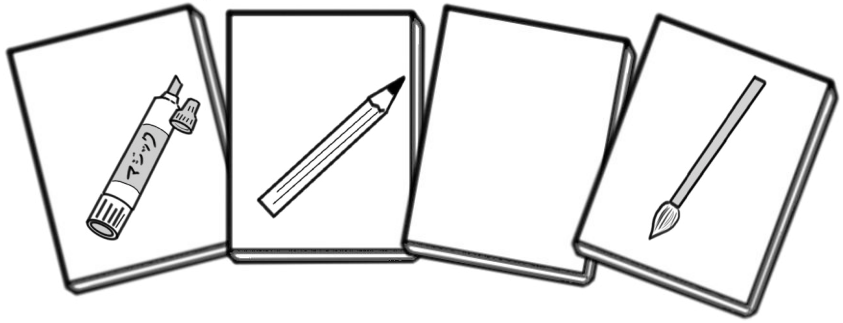

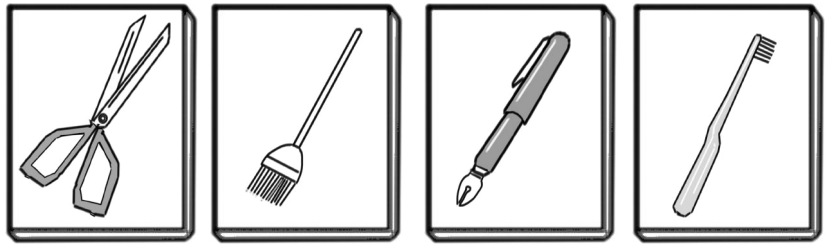

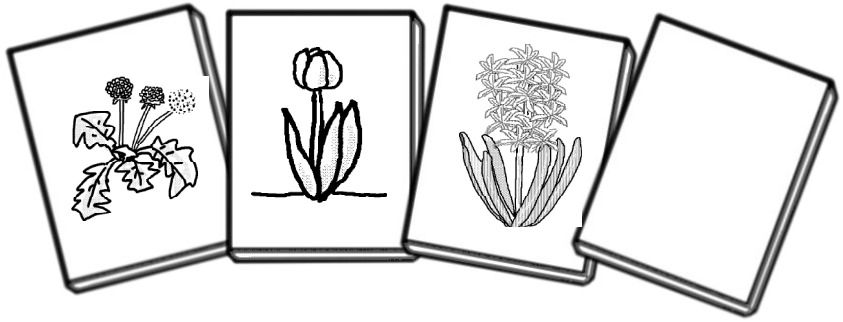

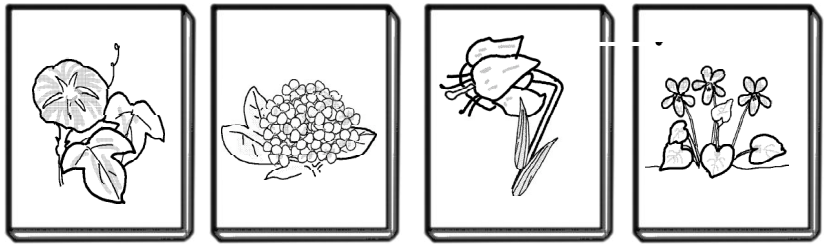

仲間集めのカードを４枚選びました。何も書いていないカードには下のどのカードを選べばよいですか。下のカードに〇を付けなさい。

つづく →

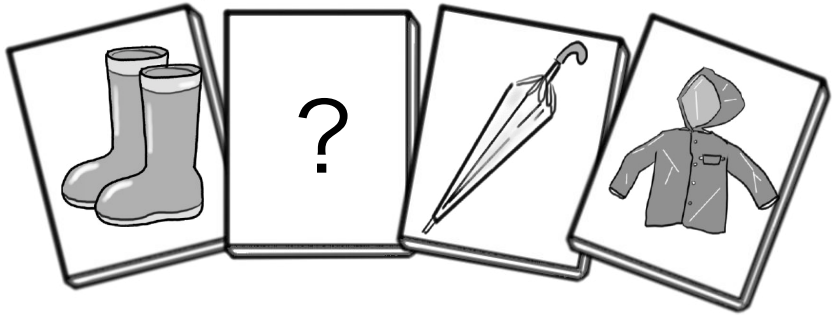

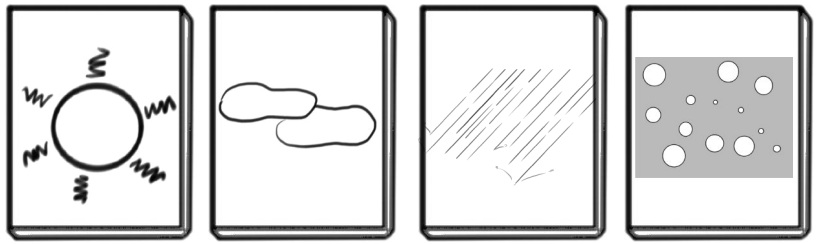

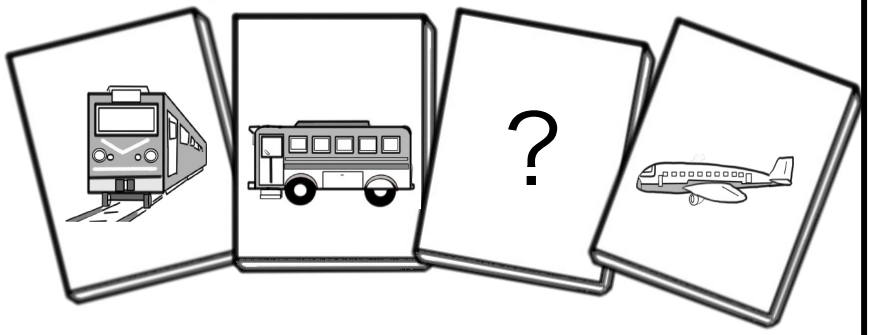

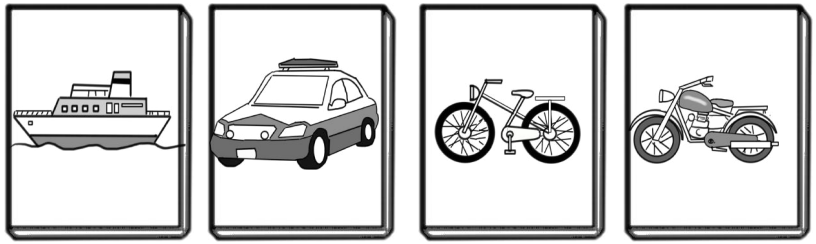

仲間集めのカードを４枚選びました。何も書いていない？カードには下のどのカードを選べばよいですか。下のカードに〇を付けなさい。

つづく →

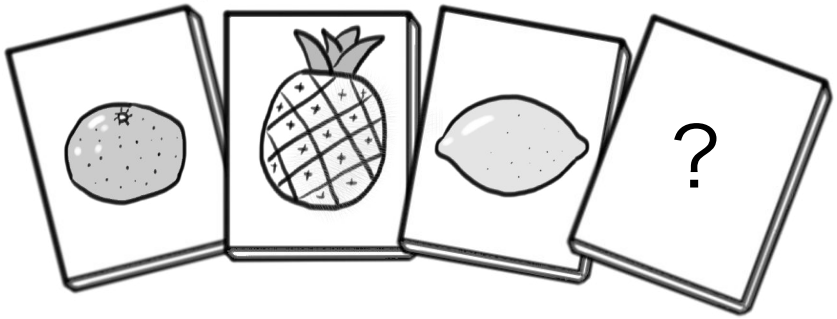

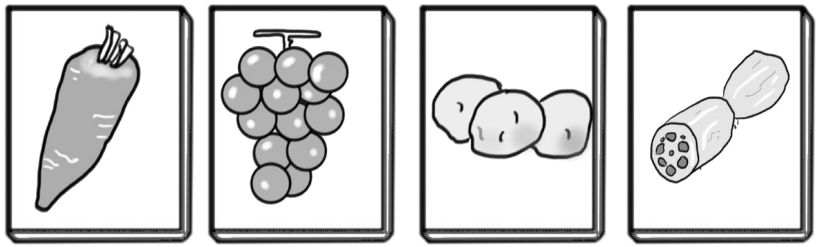

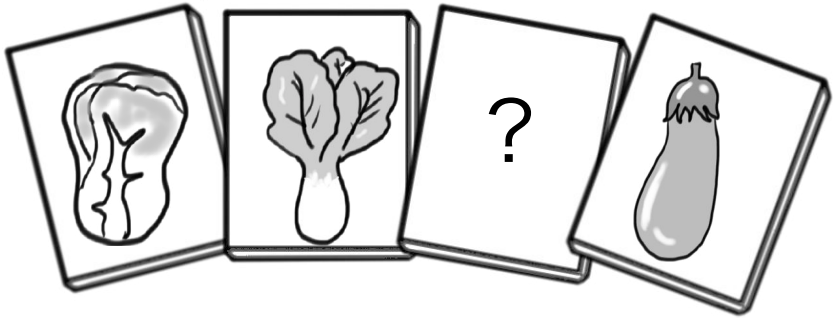

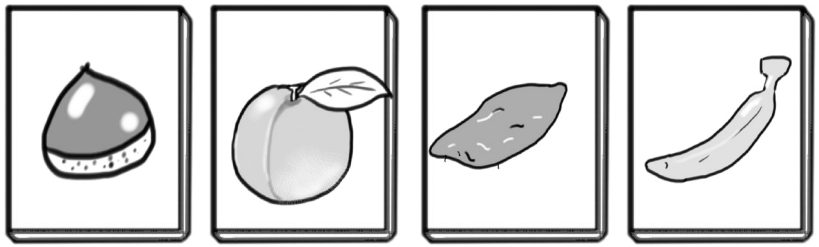

仲間集めのカードを４枚選びました。何も書いていない？カードには下のどのカードを選べばよいですか。下のカードに〇を付けなさい。

つづく →

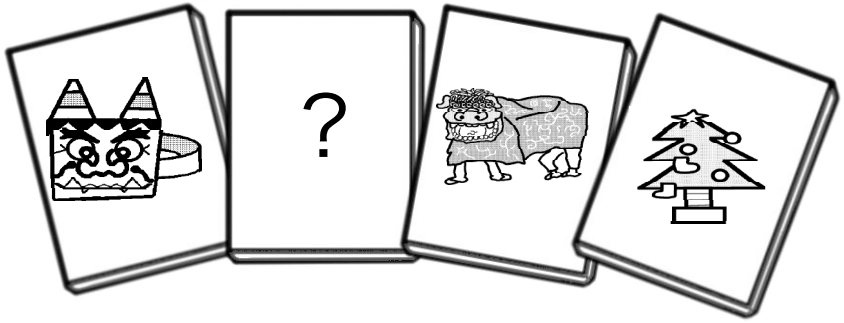

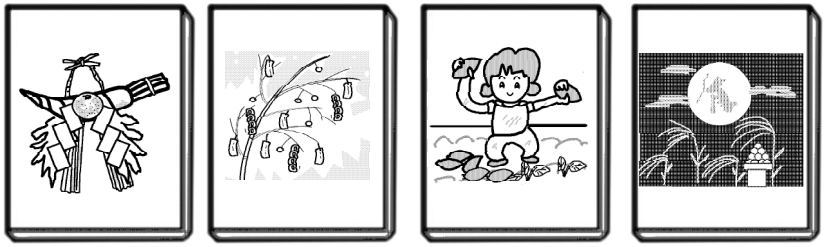

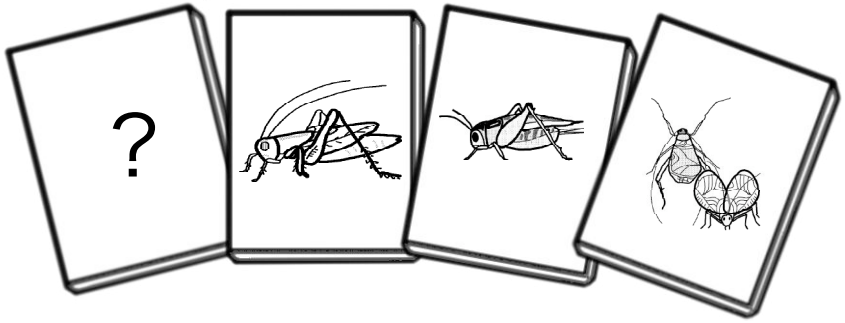

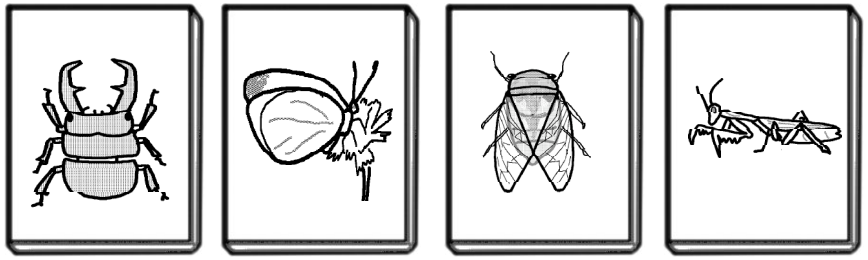

ヒント　鳴く虫

仲間集めのカードを４枚選びました。何も書いていない？カードには下のどのカードを選べばよいですか。下のカードに〇を付けなさい。

レインボー先生

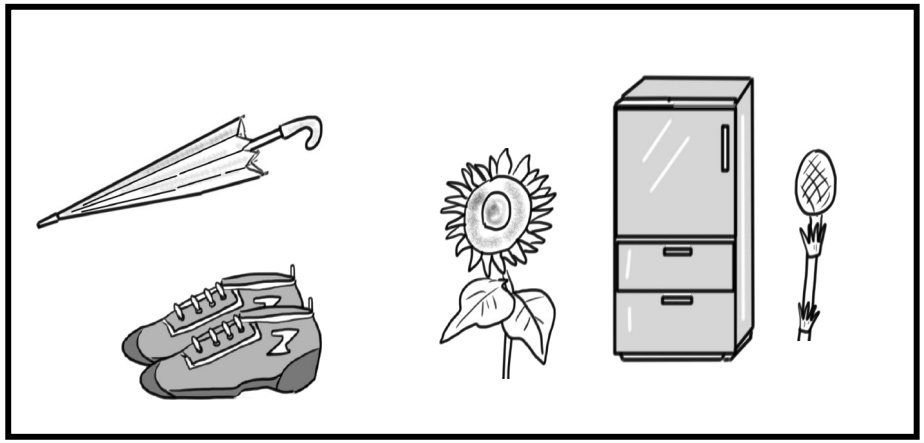

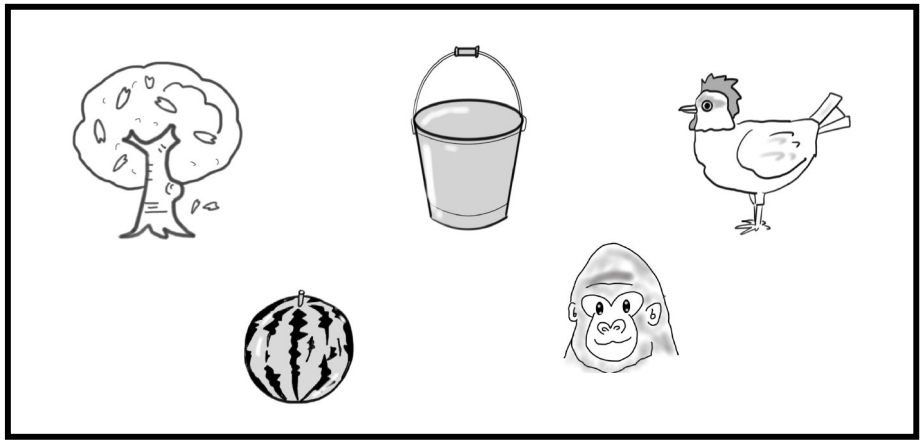

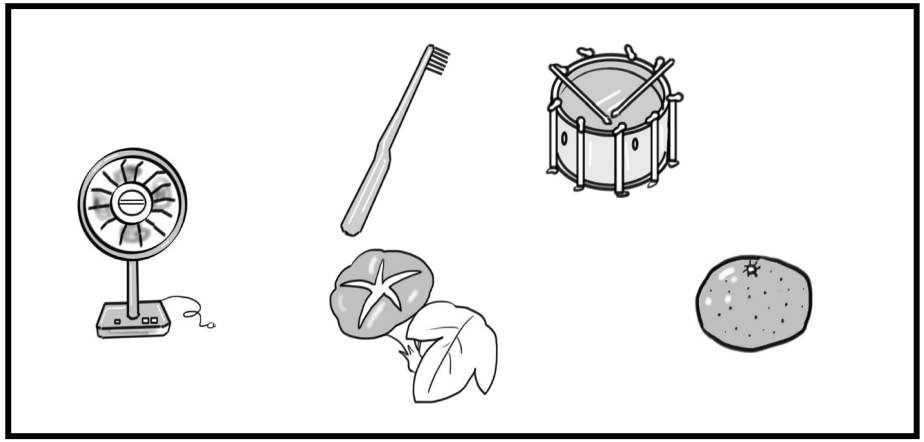

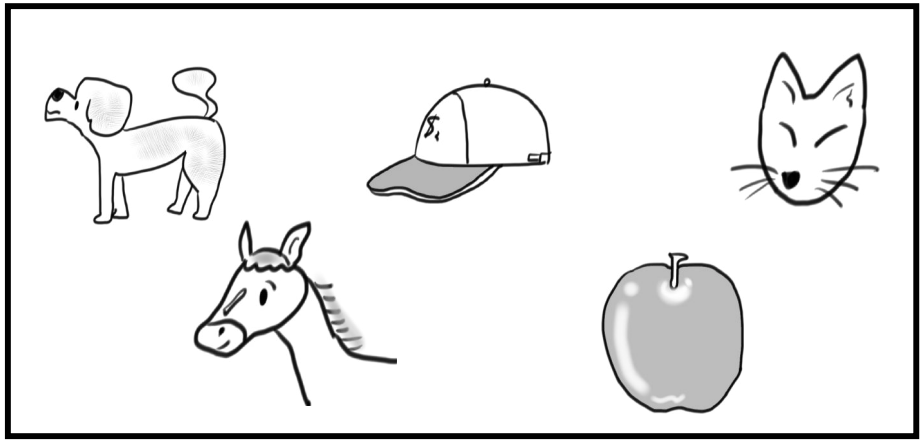

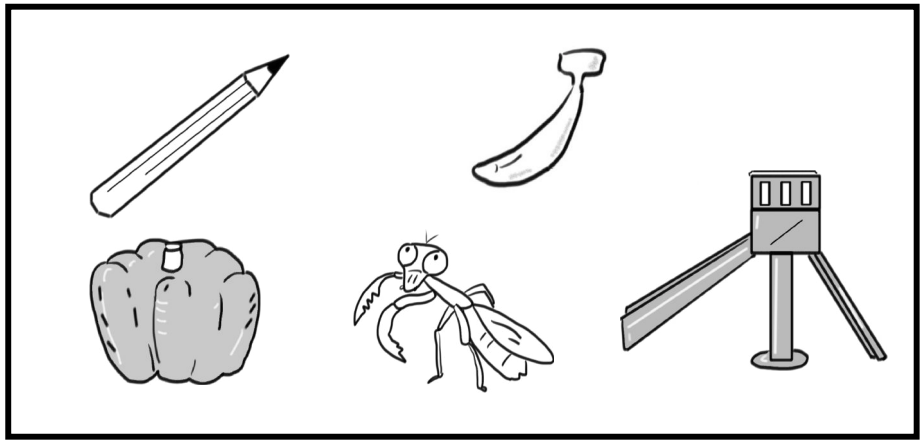

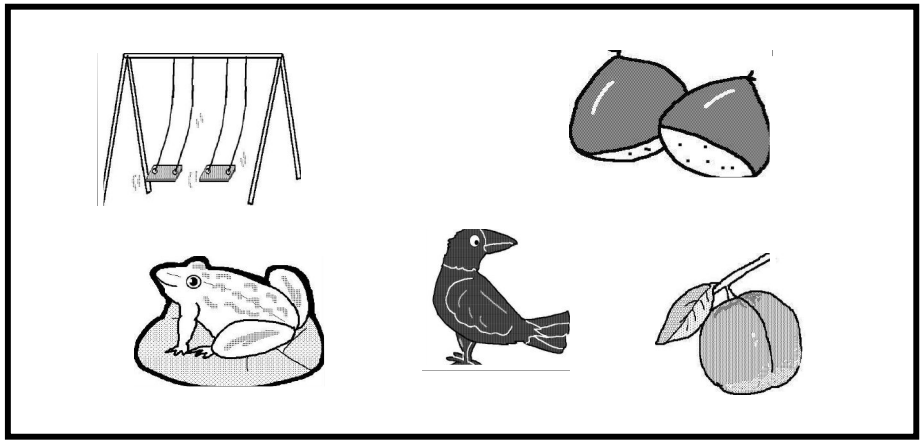

名前の中に同じ言葉（音）が入っているものが２ずつあります。見つけて○を付けましょう。

レインボー先生

過去問2012解答（関西大学初等部）

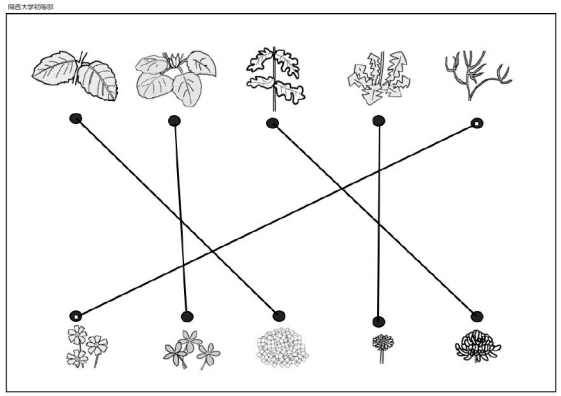

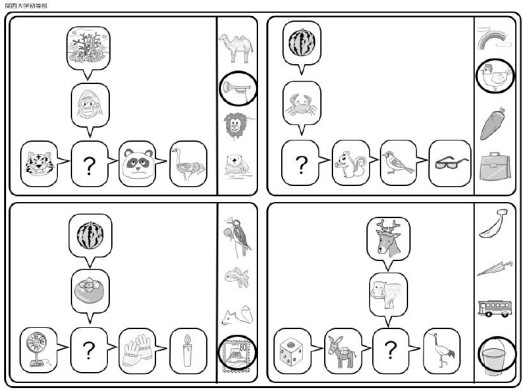

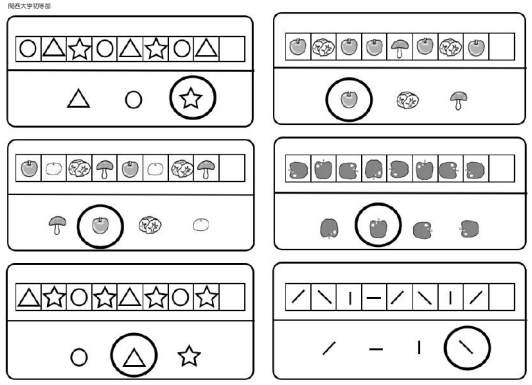

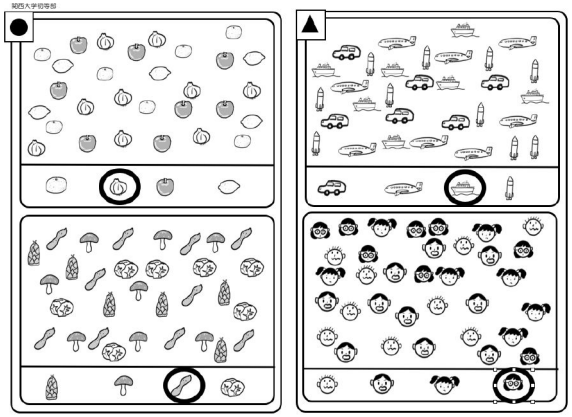

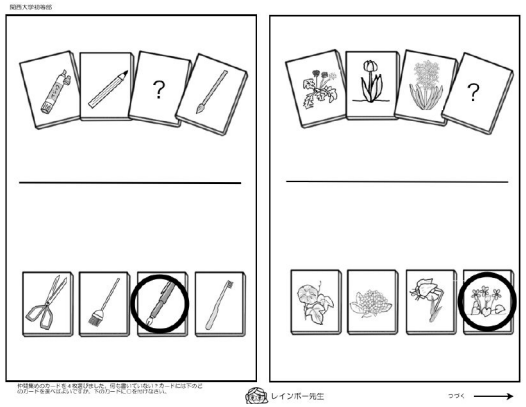

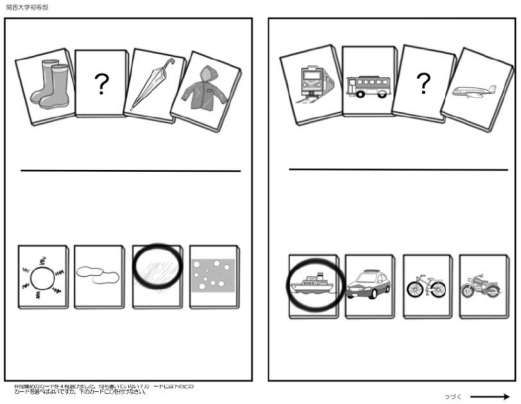

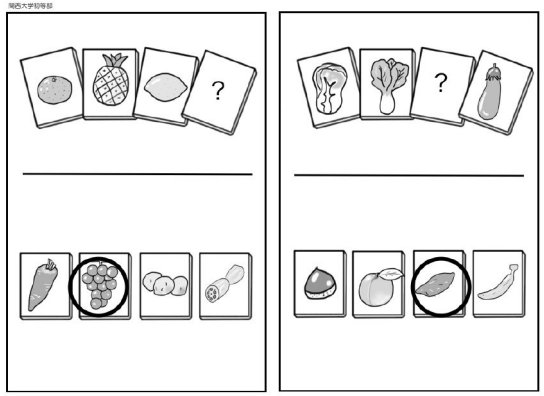

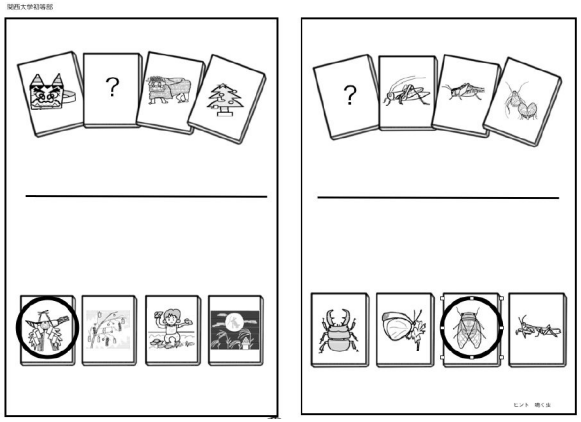

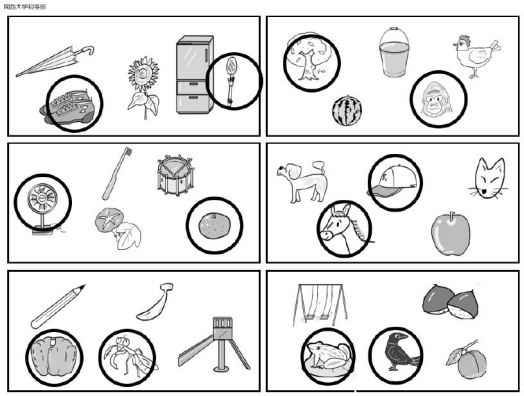